تم تحميل وعرض هذا المادة من موقع واجبي:

www.wajibi.net

اشترك معنا ليصلك كل جديد:

مجموعة رفعة الرياضيات

تطوير - إنتاج - توثيق

نسخة ألكترونية
مجانية لا تباع

كتاب الرياضيات

الصف الثاني ابتدائي - الفصل الدراسي الثالث

مع سلسلة رفعة للرياضيات متعة

تأليف
نفلاء هديان الرويلي

مراجعة
توفيق علي زكري

الأستاذة \ نفلاء هديان سماح الرويلي

فهرسة مكتبة الملك فهد الوطنية أثناء النشر

مع سلسلة رفعة للرياضيات متعة للصف الثاني ابتدائي

الفصل الدراسي الثالث

رقم الإيداع 1442\6524 تاريخ 1442\07\28

رقم الردمك

978-603-03-7497-7

المقدمة

بسم الله الرحمن الرحيم

الحمد لله رب العالمين والصلاة والسلام على نبينا محمد وعلى آله وصحبه أجمعين ، وبعد

فإن أهم ركيزة من ركائز النجاح في تعليم الرياضيات للأطفال هو ربط مادة الرياضيات بجبرها وإحصائها وكافة فروعها

بعالم الطفل ذلك العالم المليء بالقصص واللعب والألوان

لذا صممت المحتوى في هذا الكتاب بصورة طفولية جاذبة تتناسب مع عالم الأطفال

وذلك لتحفيز شغفهم نحو تعلم الرياضيات
وتيسير مهمة المعلمين والمعلمات أثناء تعليمهم لطلابهم
وكذلك الأمر بالنسبة للأسرة في المنزل

أسأل الله أن يجعل فيه الفائدة المرجوة

والله ولي التوفيق

فهرس تفاعلي

أولاً : وحدة الأعداد حتى ١٠٠٠

المئا ت

الآحاد والعشرات والمئا ت

القيمة المنزلية للأعداد ضمن ١٠٠٠

قراءة الأعداد حتى ١٠٠٠ وكتابتها

مقارنة الأعد اد

ترتيب الأعداد

ثانيًا : وحدة الأشكال الهندسية

المجسما ت

الأوجه والأحرف والر ؤوس

الأشكال المستوية

الأضلاع والرؤوس

تكوين الأشكال

ثالثًا : الطول والمساحة

وحدات الطول غير القياسية

قياس الأطوال بالسنتمتر ات

مقارنة المساحات وترتيبها

قياس المساحة

رابعًا : السعة والكتلة

المليترات واللتر ات

الجرام والكيلوجرام

خامسًا : جمع الأعداد من ثلاثة أرقام وطرحها

جمع المئا ت

الجمع بإعادة تجميع الآحا د

الجمع بإعادة تجميع العشر ات

طرح المئا ت

الطرح بإعادة تجميع العشر ات

الطرح بإعادة تجميع المئات

ملاحظة : للعودة للفهرس اضغط على صورة القرد في بقية الصفحات

أولاً

وحدة الأعداد

حتى ١٠٠٠

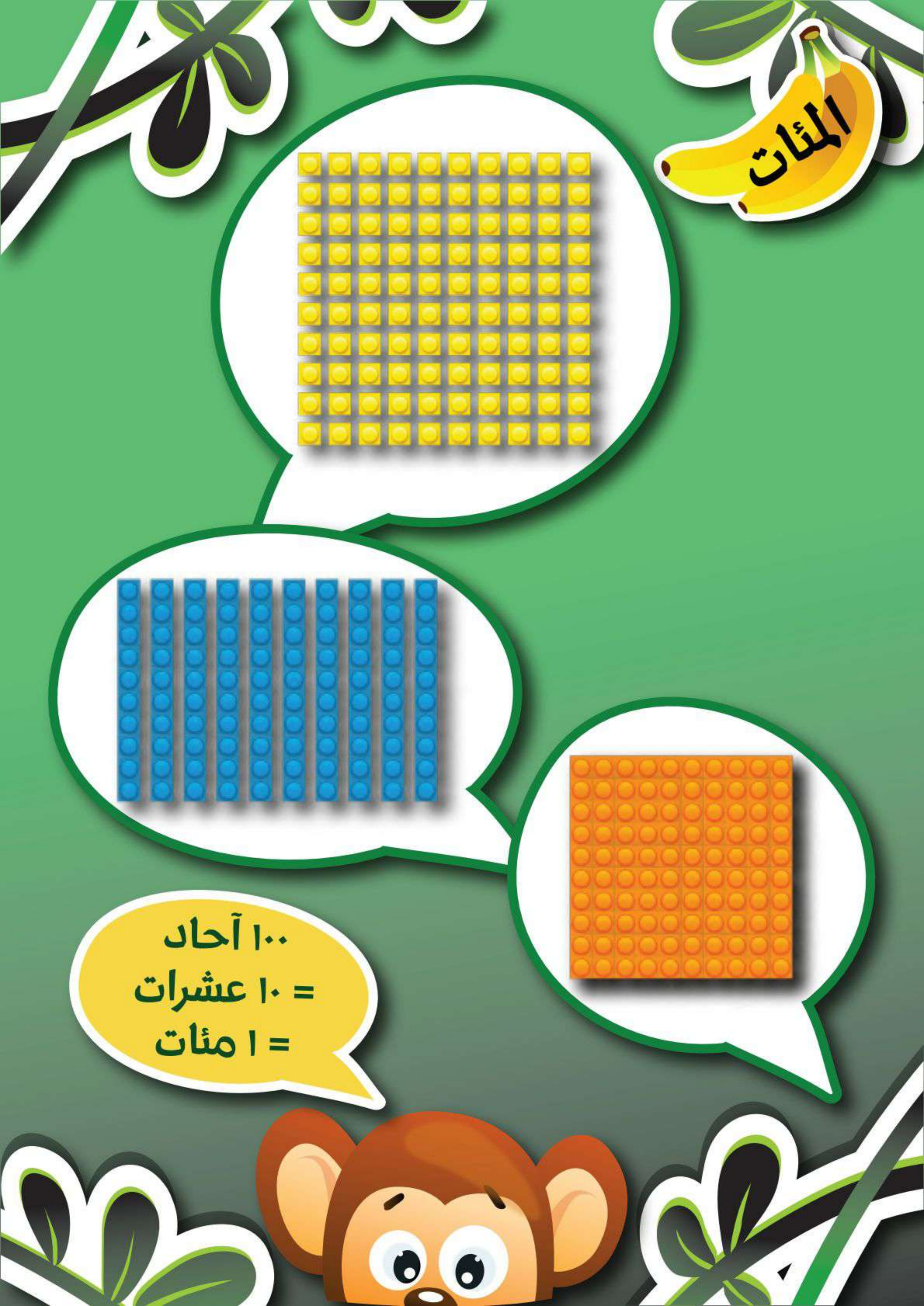
المئات
١٠٠ آحاد
= ١٠ عشرات
= ١ مئات

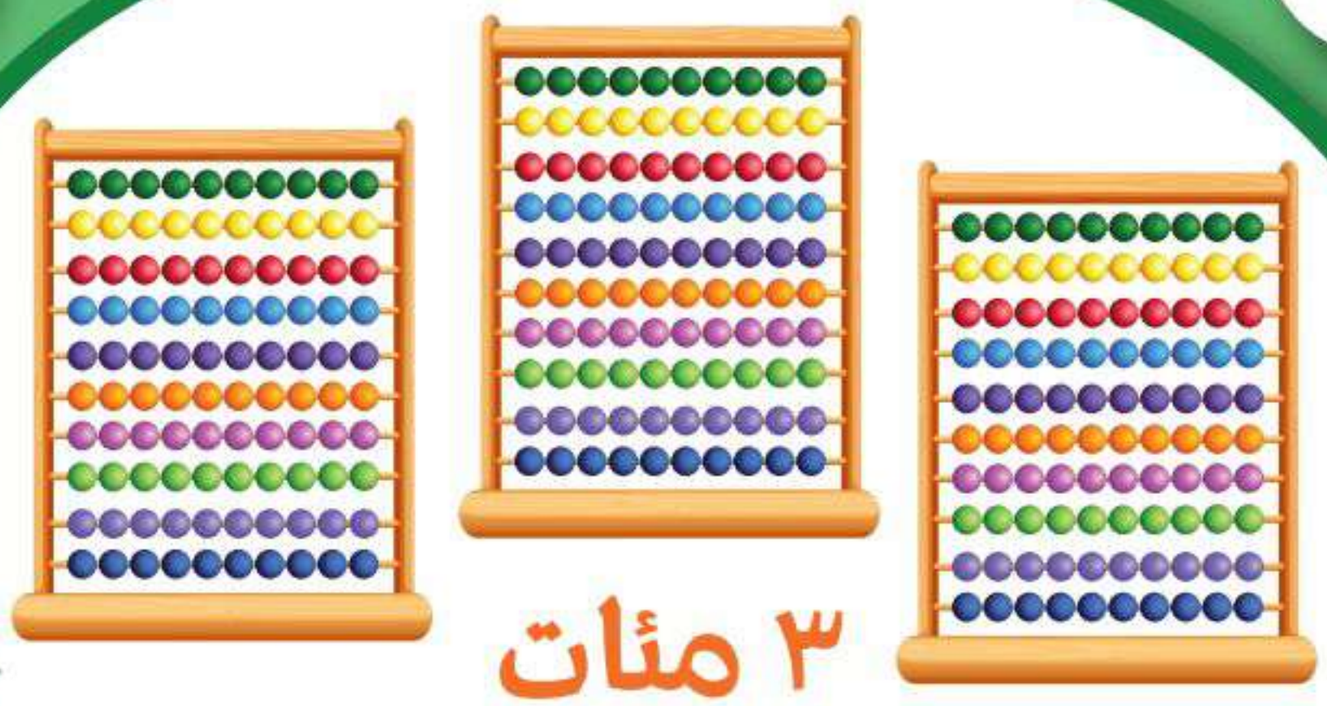

٣ مئات

عشرات

آحاد

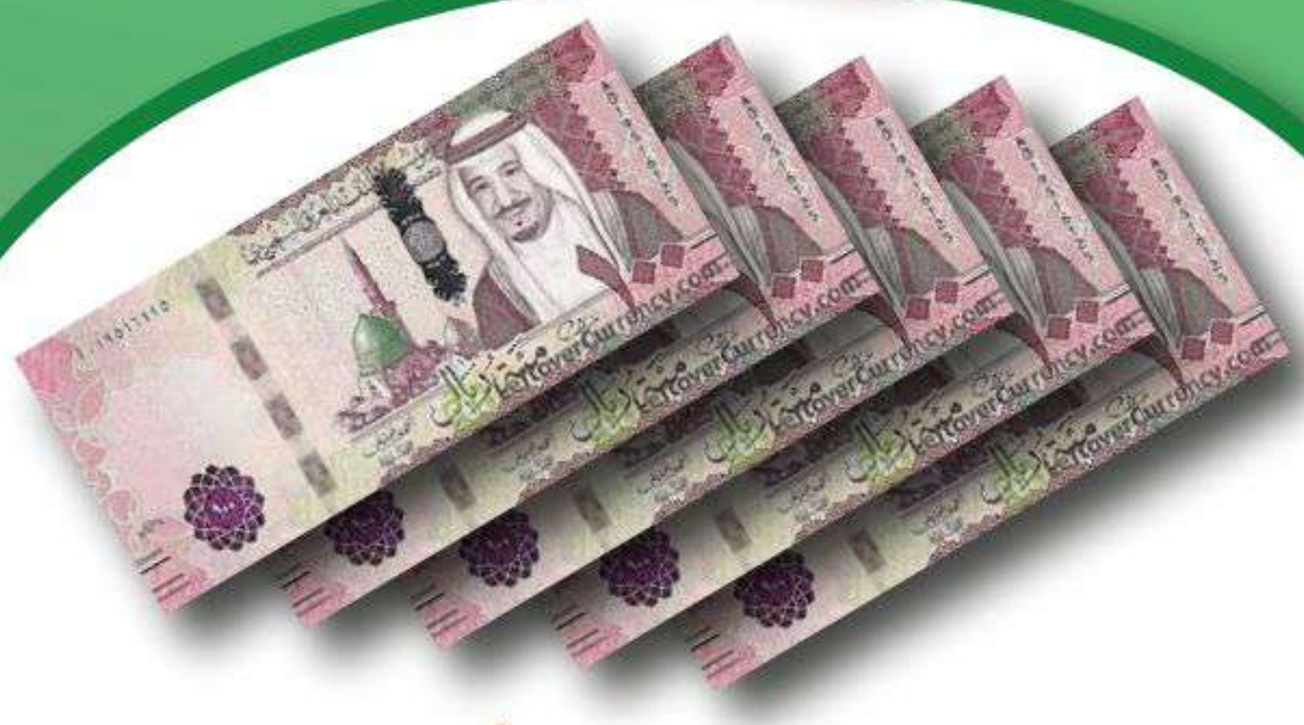

٥ مئات

عشرات

آحاد

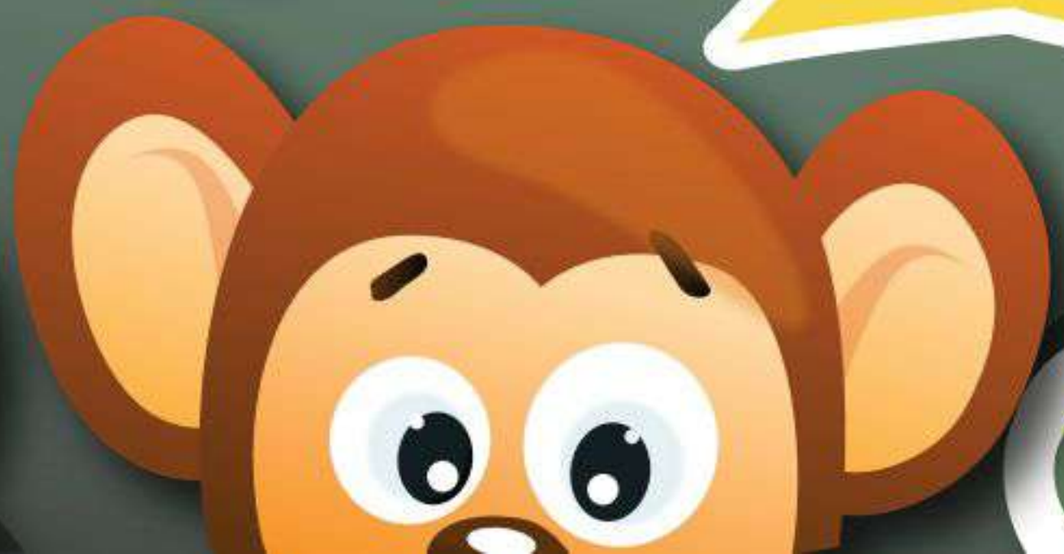

هيا نكتب المئات في
صورة عشرات وآحاد

الآحاد والعشرات والمئات

١ ٤ ٧

١٠٠	٤٠	٧

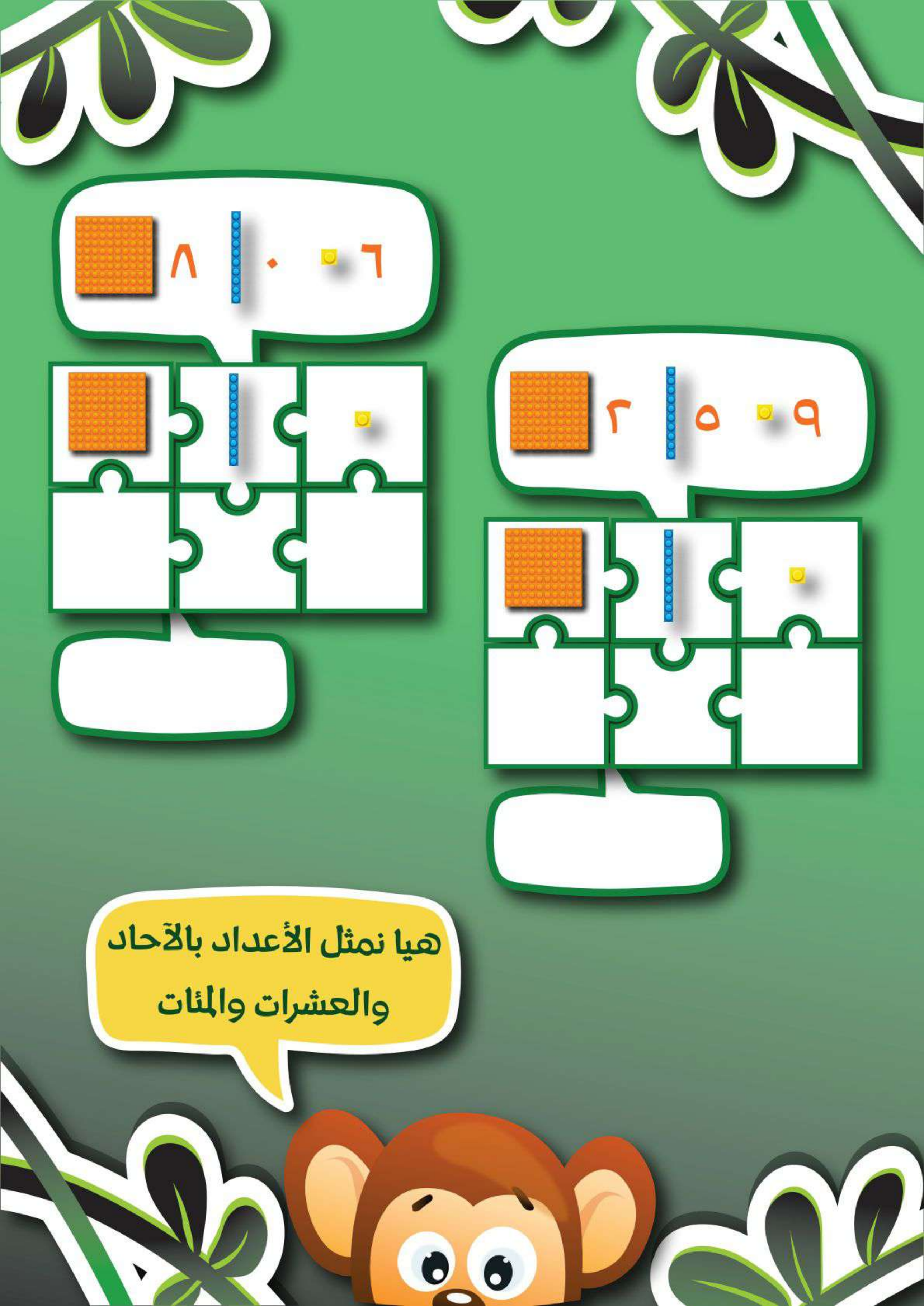

أمثل الأعداد بالآحاد والعشرات والمئات

٨ | ٠ ٦
٢ | ٥ ٩
هيا نمثل الأعداد بالآحاد
والعشرات والمئات

القيمة المنزلية
ضمن ١٠٠٠

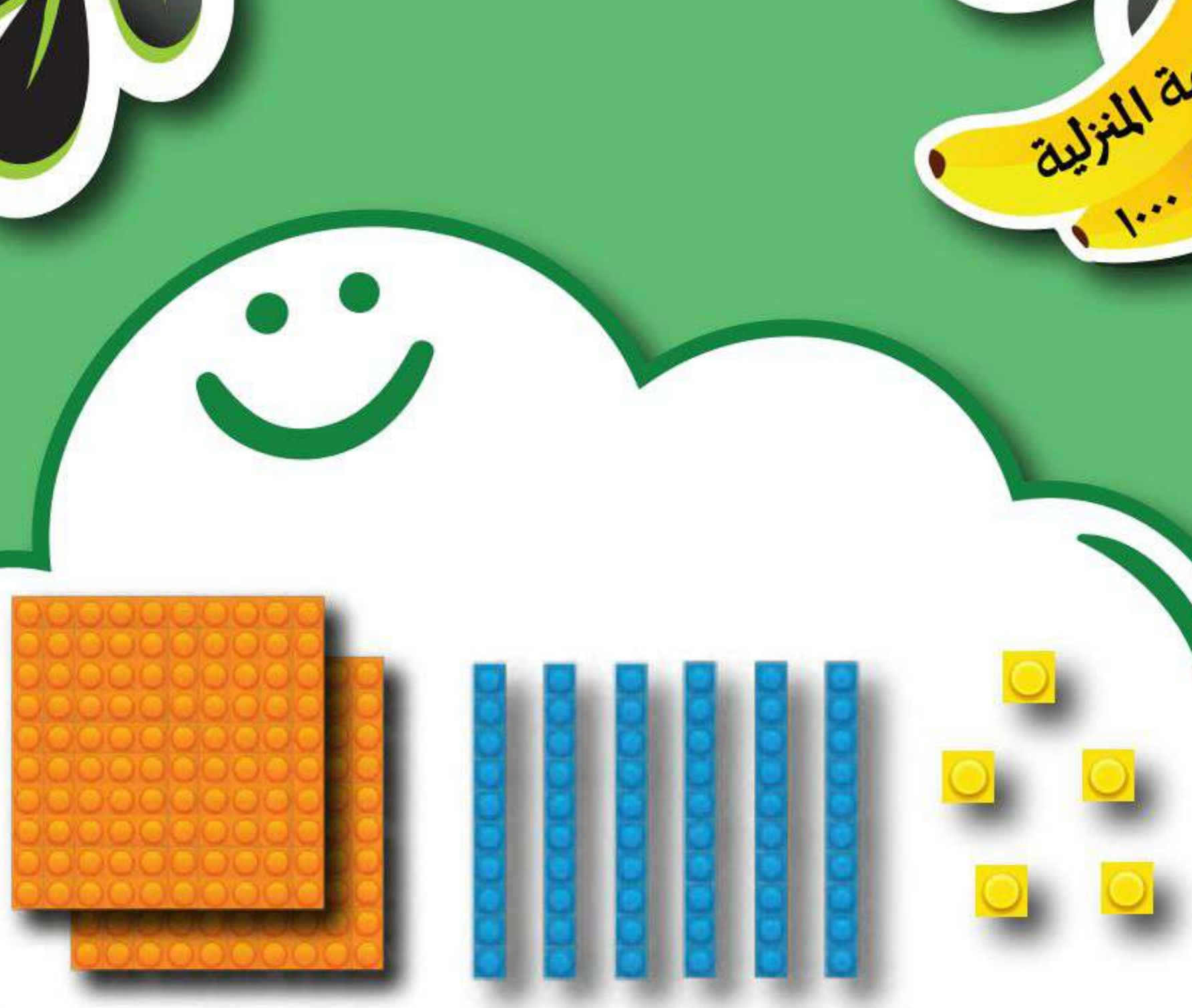

٥ + ٦٠ + ٢٠٠ = ٢٦٥

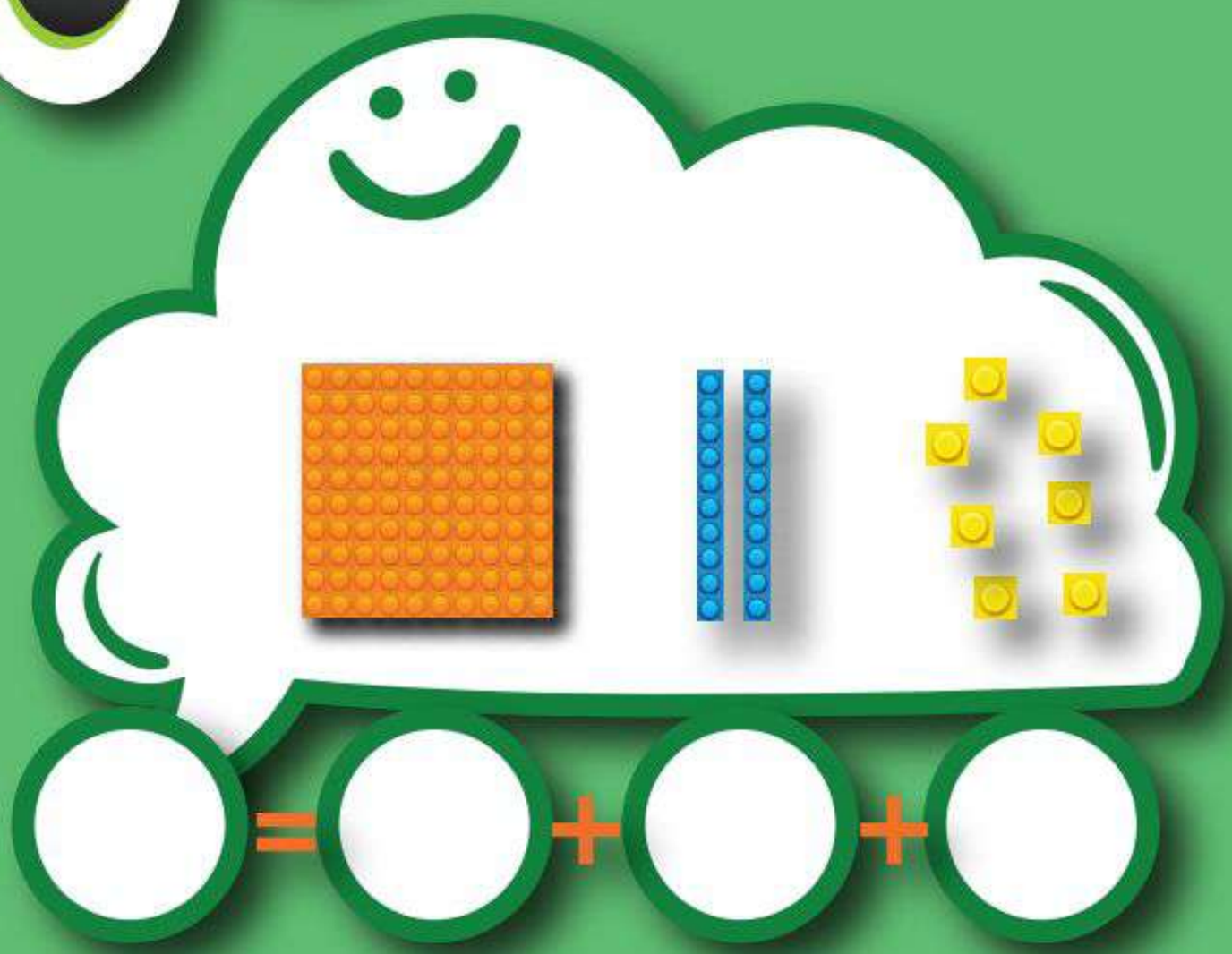

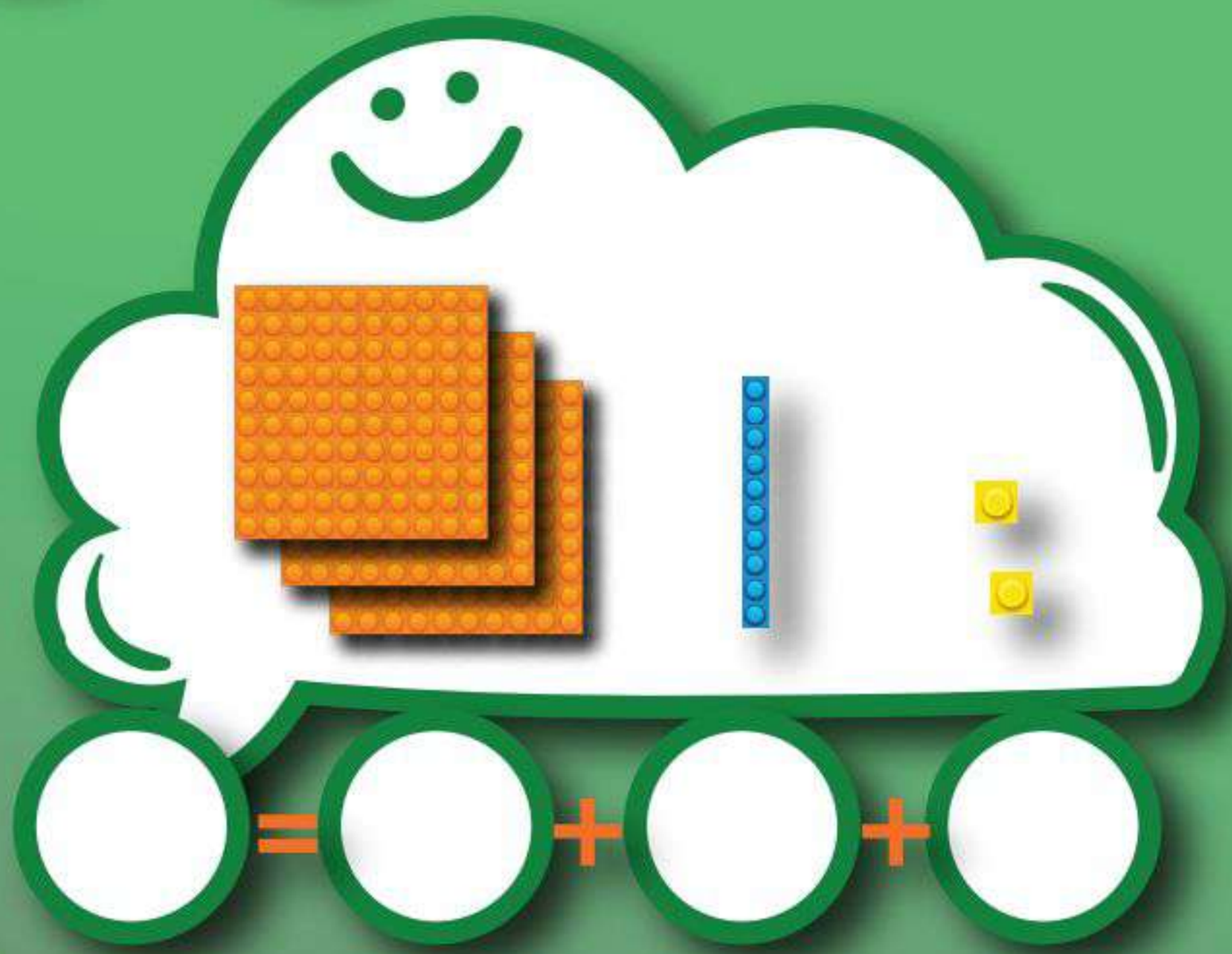

نستعمل الصيغة
التحليلية للتعبير عن القيمة
المنزلية لكل رقم في العدد

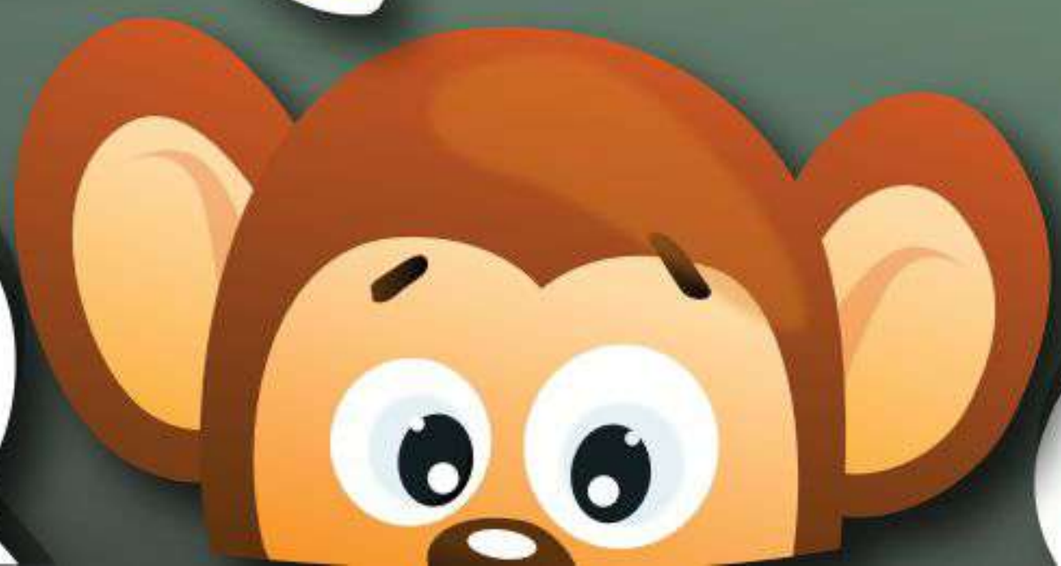

هيا نكتب الأعداد
بالصيغة التحليلية

قراءة الأعداد وكتابتها

٣٤٧

٣ ٤ ٧

ثلاثمئة وسبعة وأربعون

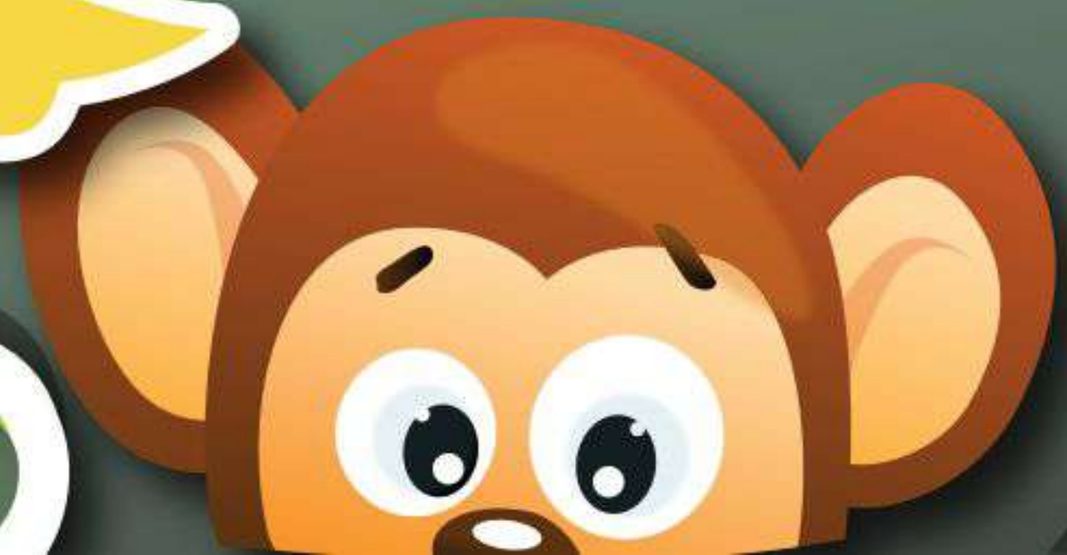

نقرأ الأعداد
ونكتبها
بالكلمات
والأرقام

٥٧٢ | ٥ | ٧٠٢

.....

٢٠٠ | ٨ | .....

ثمانمئة وعشرون

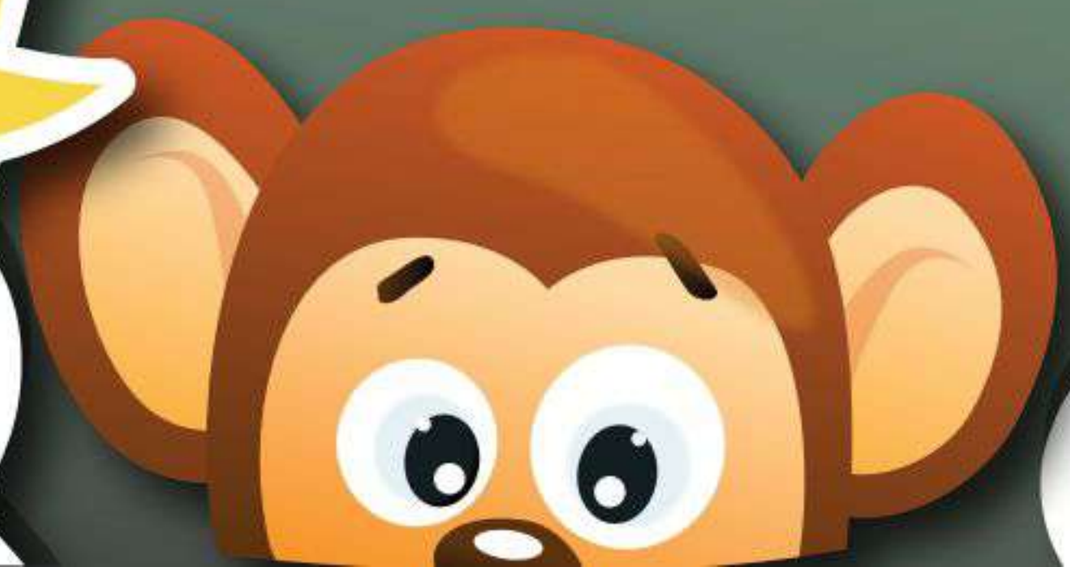

هيا نكتب
الأعداد
يا أطفال

مقارنة الأعداد

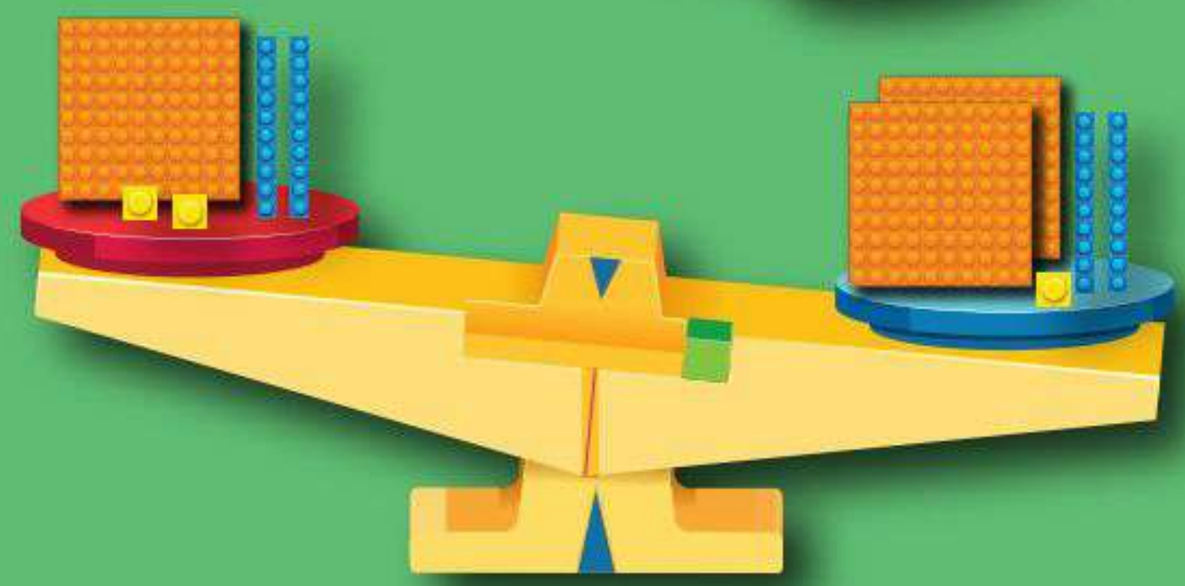

٢٢١ ● ١٢٢

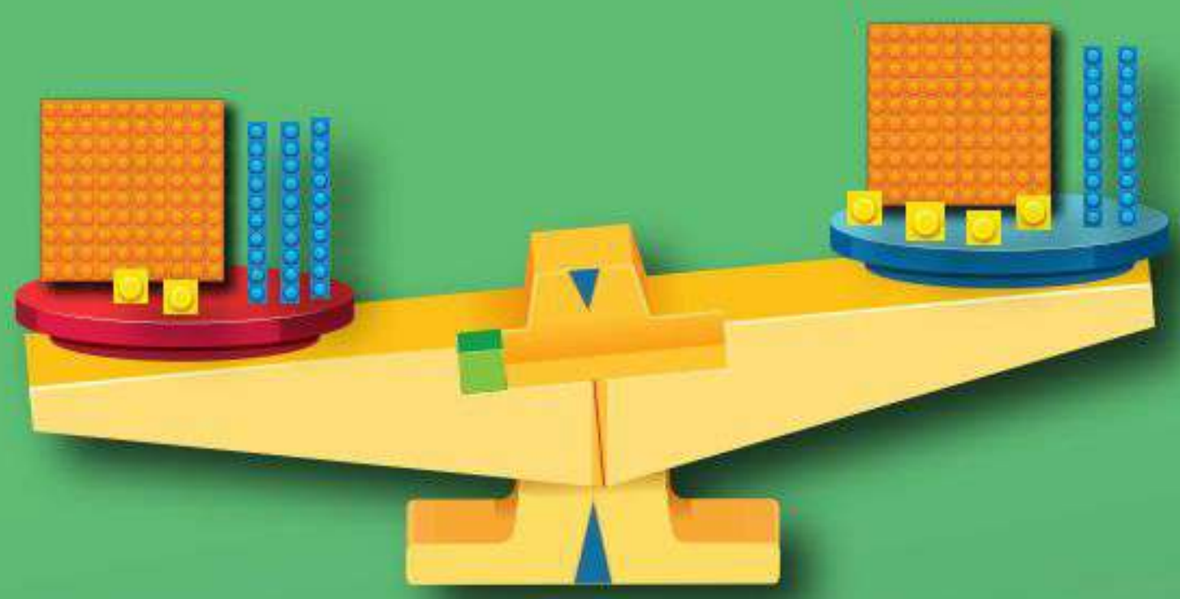

١٢٤ ● ١٣٢

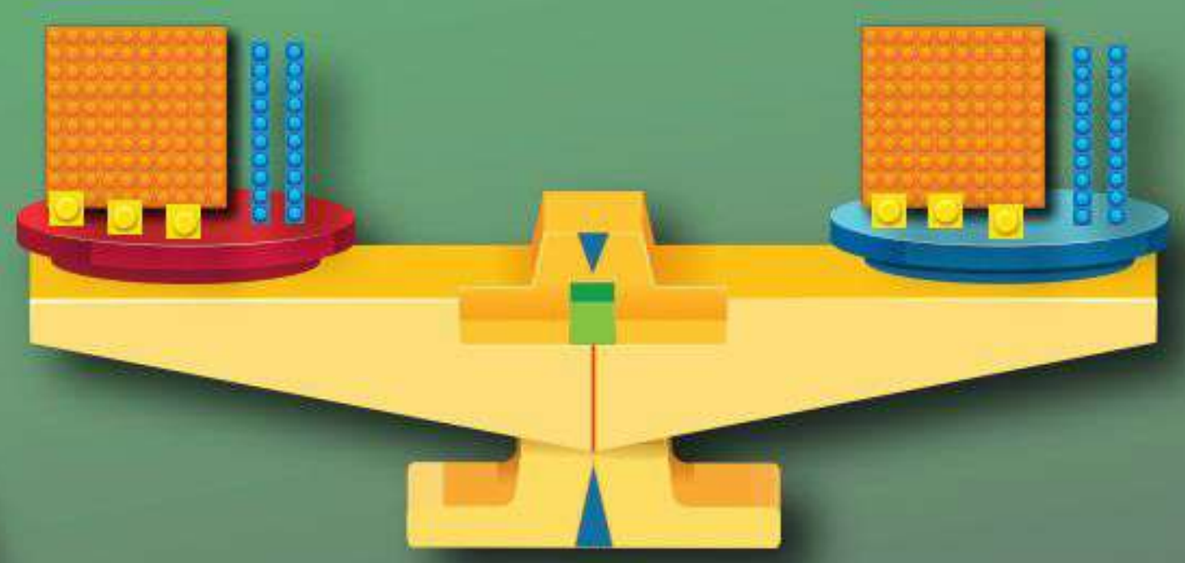

١٢٣ ● ١٢٣

لكي نقارن عددين نبدأ بالمئات
وإذا تساوت المئات نقارن العشرات
وإذا تساوت العشرات نقارن الآحاد

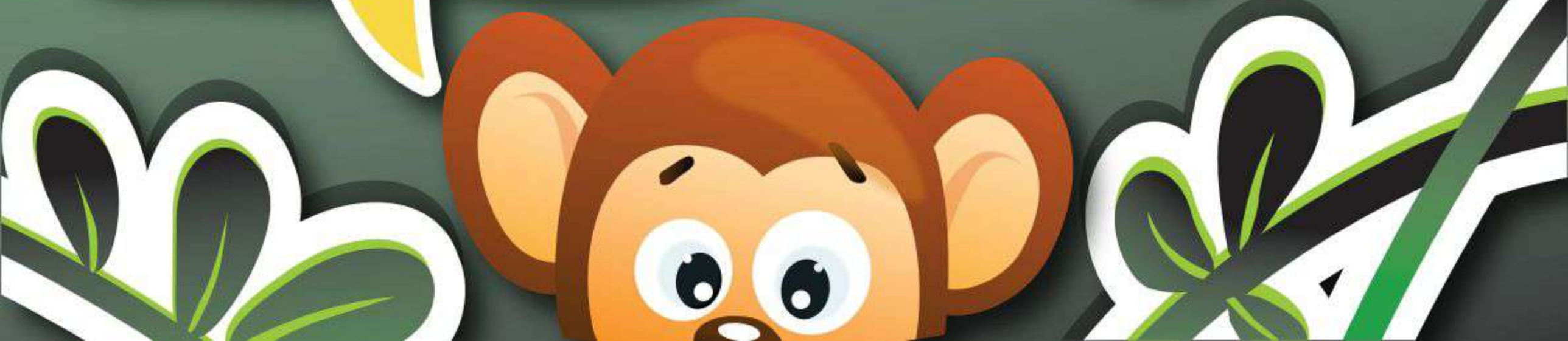

١٢٧ ● ٣٥٠

٢٦٥ ● ٢٦٣

٧٩١ ● ٧٩٠

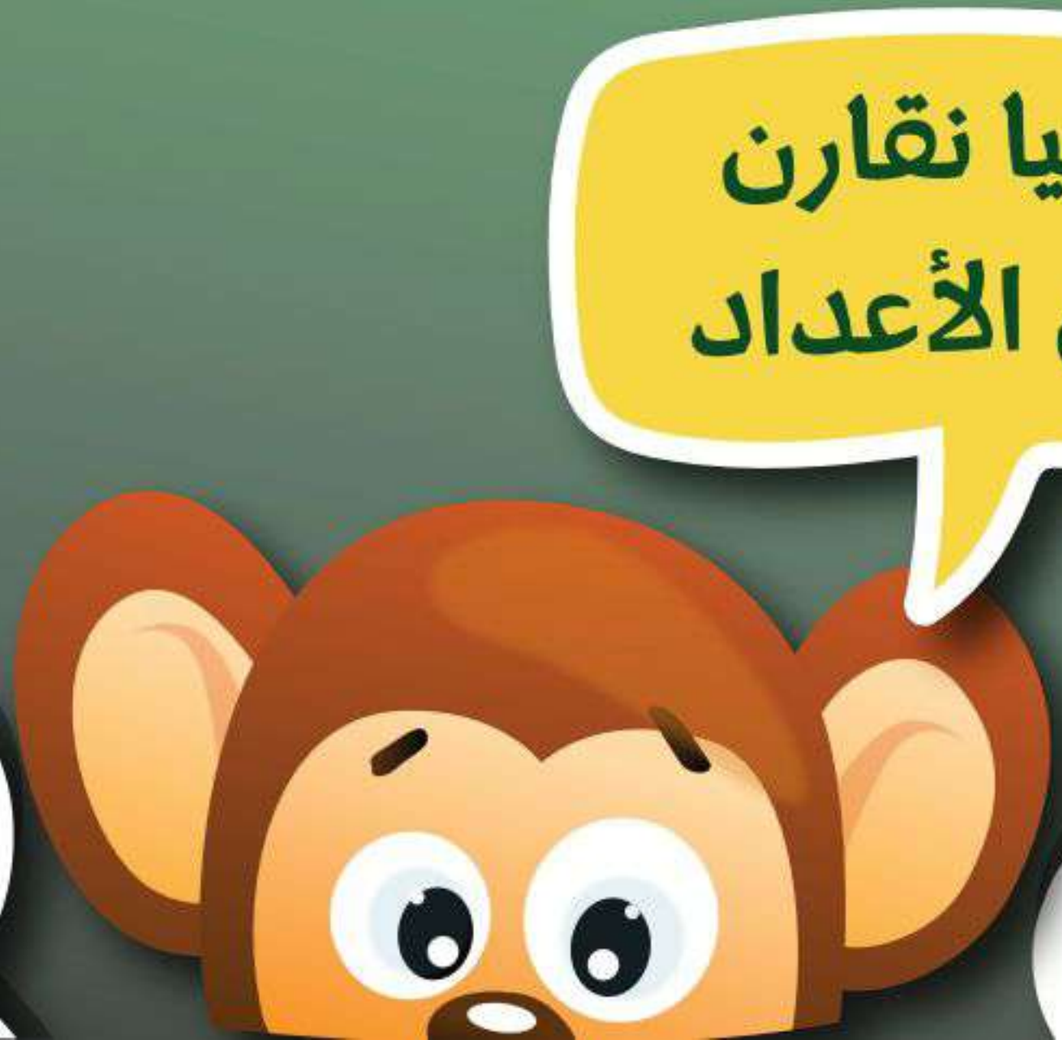

١٢٤ ● ١٢٤

ترتيب الأعداد

أرتب الأعداد من الأصغر إلى الأكبر

٧٠٢ ٩٠٠ ١٢٤ ١٦٠

١٢٤ ١٦٠ ٧٠٢ ٩٠٠

لكي نقارن عددين نبدأ بالمئات
وإذا تساوت المئات نقارن العشرات
وإذا تساوت العشرات نقارن الآحاد

أرتب الأعداد من الأكبر إلى الأصغر

٨٤٦ ٣٣١ ٥٩٠ ٥١٢

أرتب الأعداد من الأصغر إلى الأكبر

٤٠٤ ٢٥٠ ٩١٧ ٢٥٦

هيا نرتب الأعداد

ثانيًا

وحدة الأشكال الهندسية

المجسمات

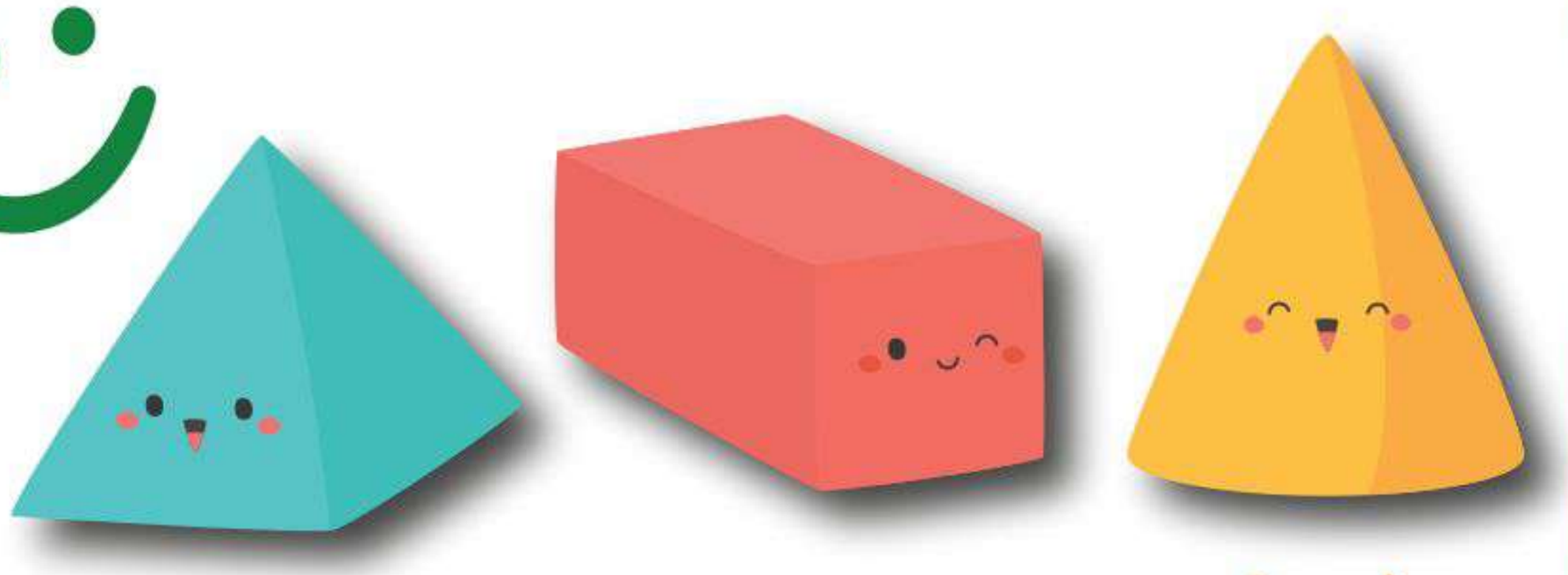

مخروط

متوازي مستطيلات

هرم

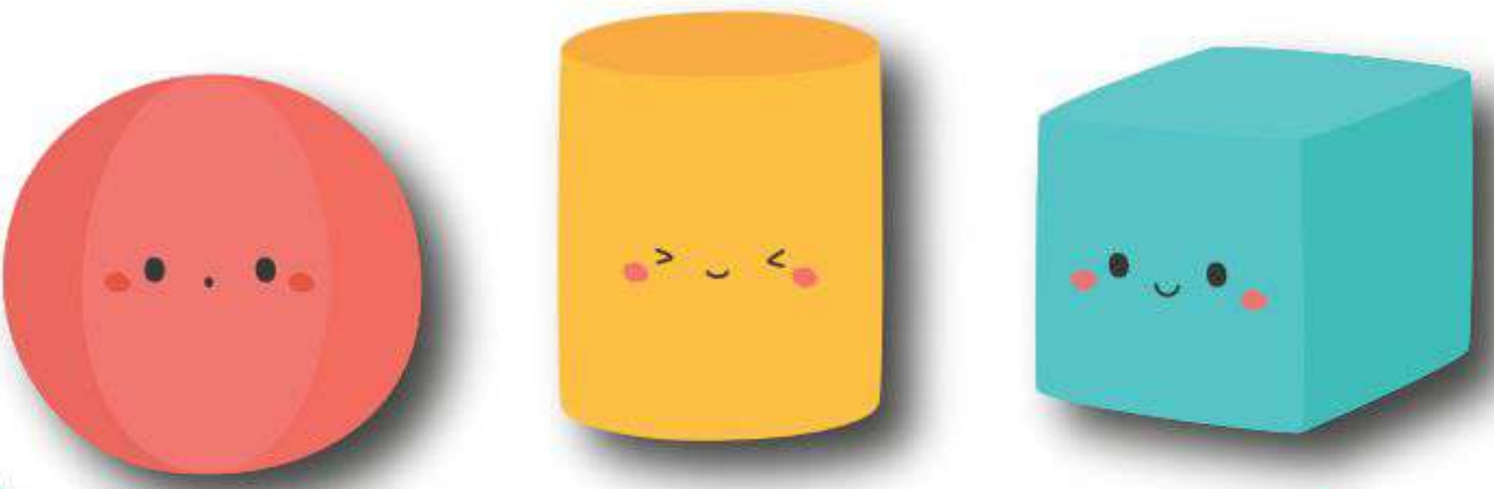

مكعب

اسطوانة

كرة

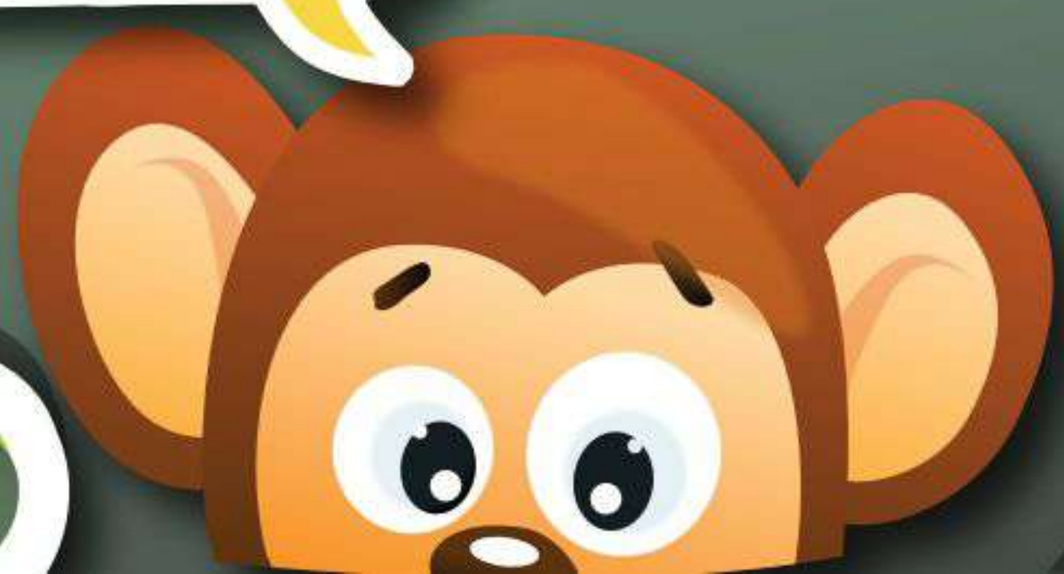

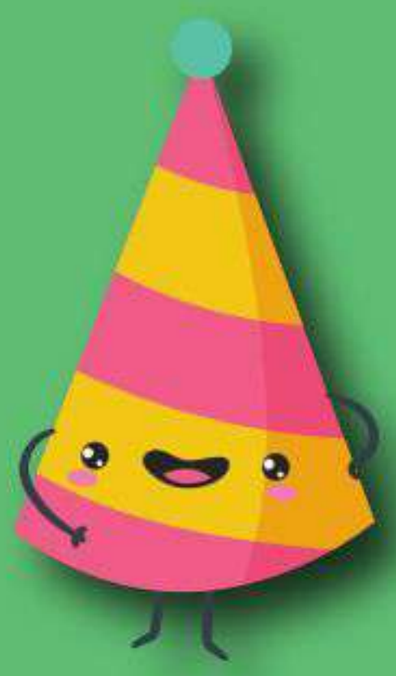

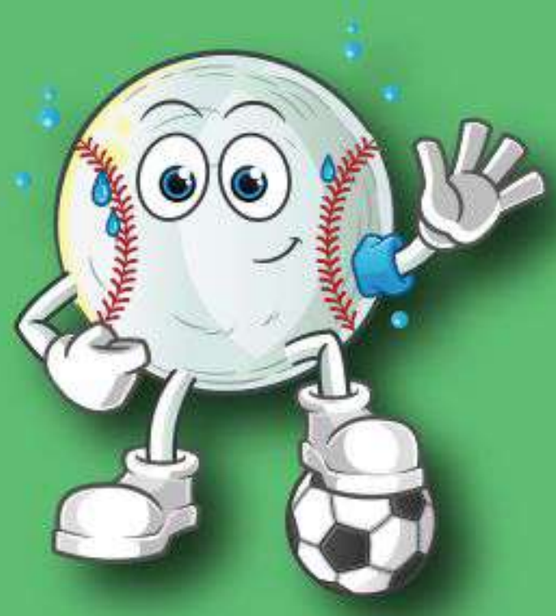

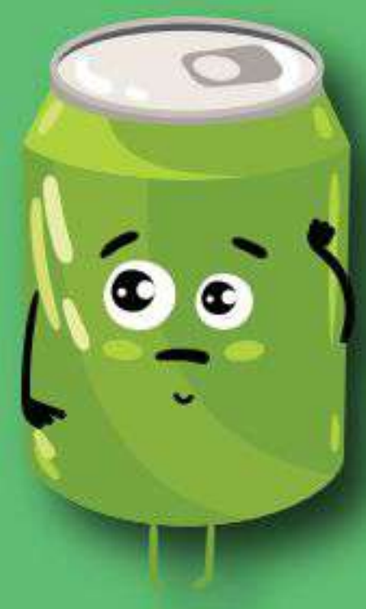

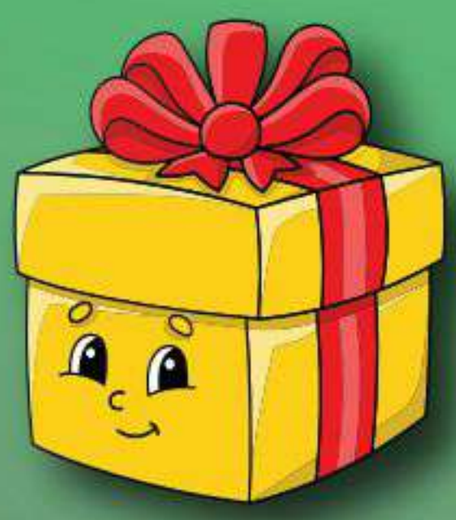

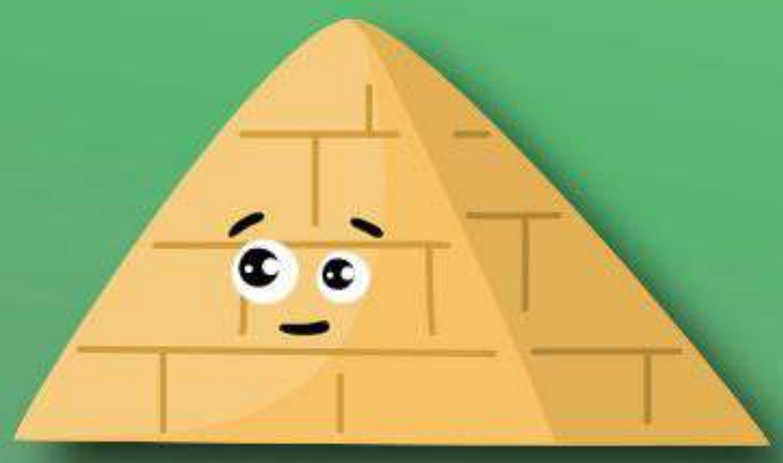

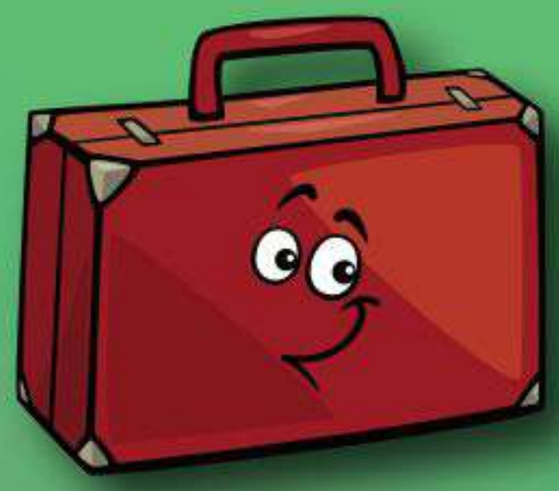

هيا نتعرف على
المجسمات

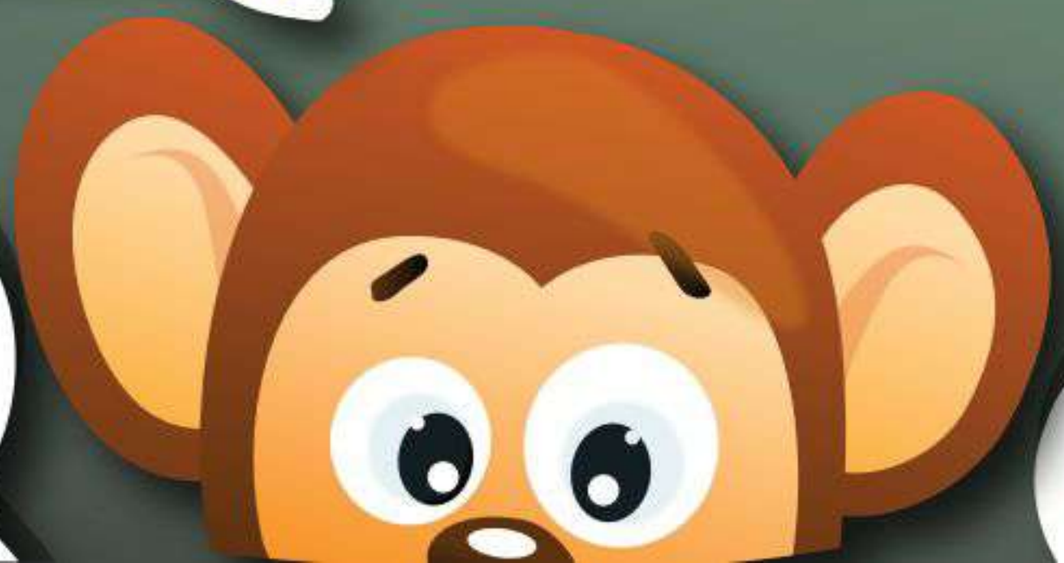

هيا نكتب اسماء
المجسمات

الأوجه والأحرف والرؤوس

وجه

رأس

حرف

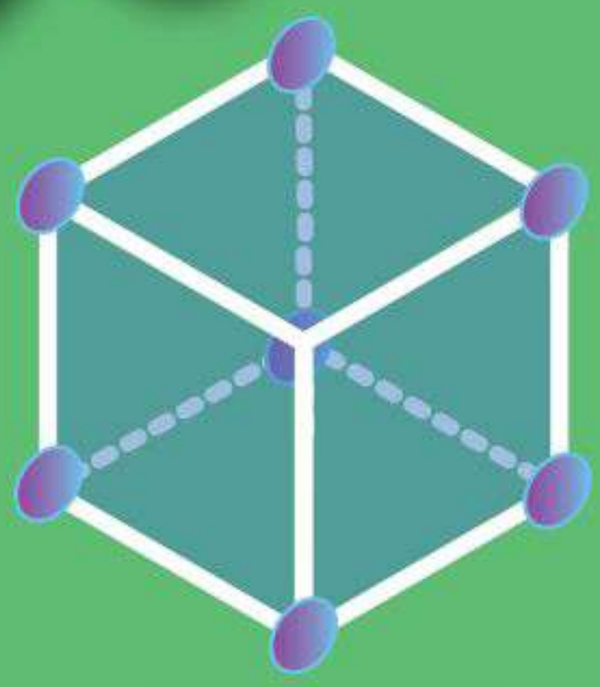

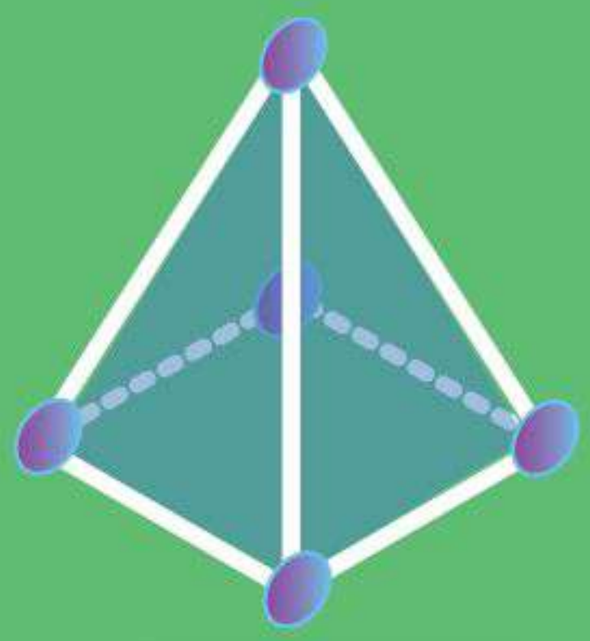

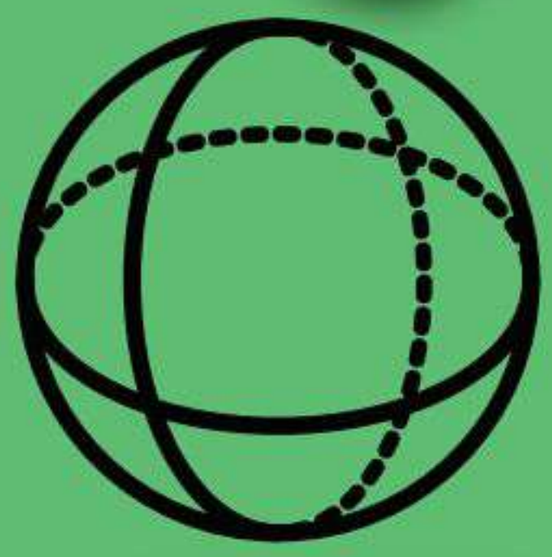

لونت الأوجه باللون الأزرق والأحرف باللون الأبيض والرؤوس باللون البنفسجي

..... وجه	..... وجه	..... وجه
..... حرف	..... حرف	..... حرف
..... رأس	..... رأس	..... رأس

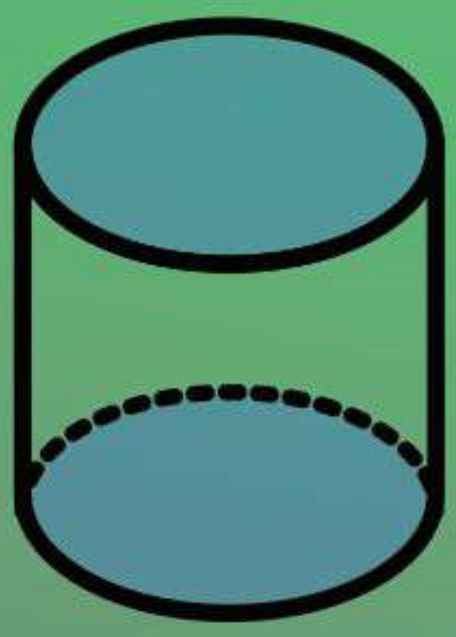

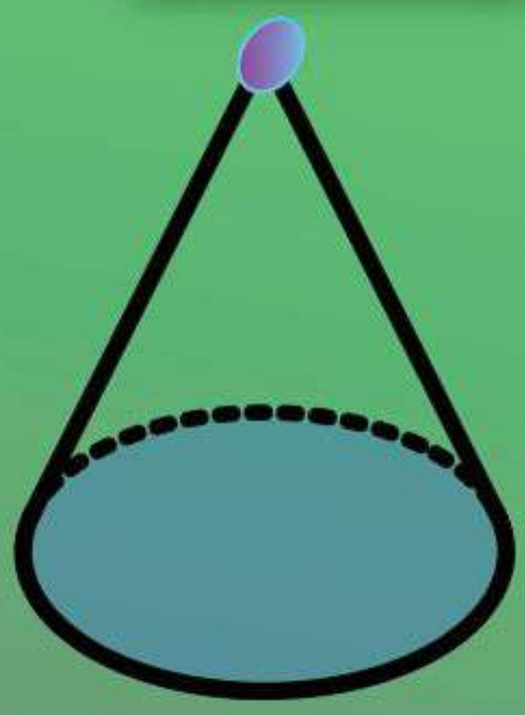

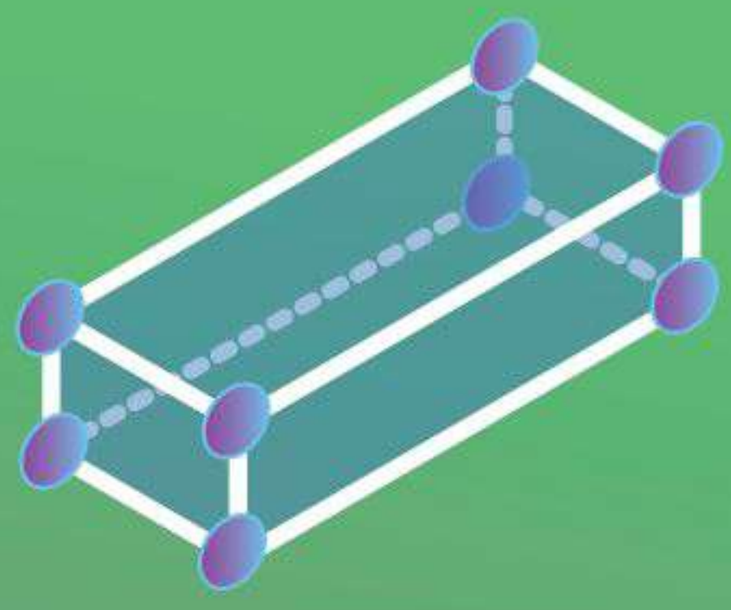

..... وجه	..... وجه	..... وجه
..... حرف	..... حرف	..... حرف
..... رأس	..... رأس	..... رأس

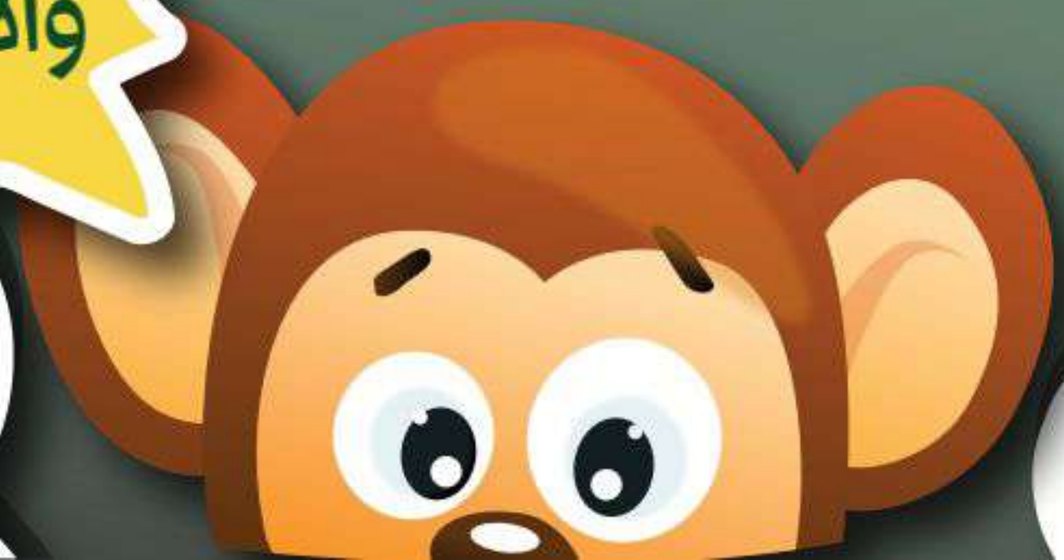

هيا نعد الأحرف
والأوجه والرؤوس

الأشكال المستوية

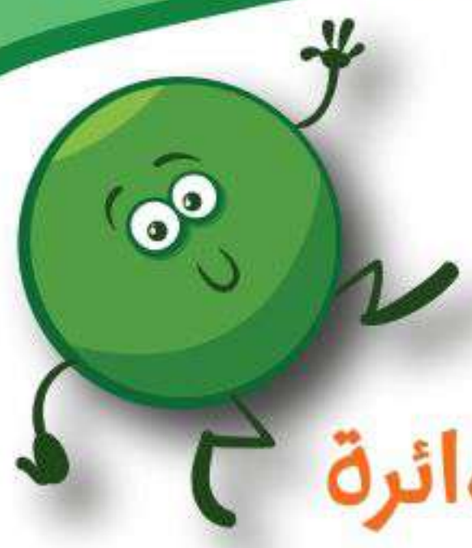

دائرة

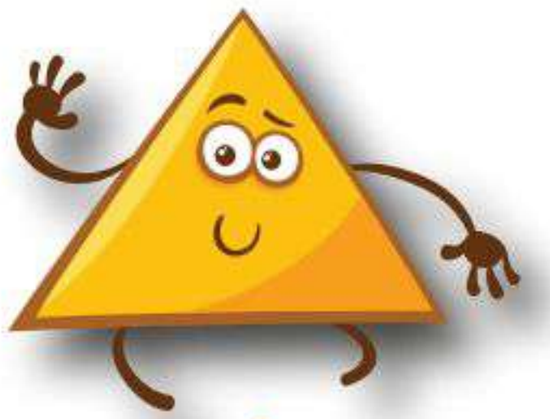

مثلث

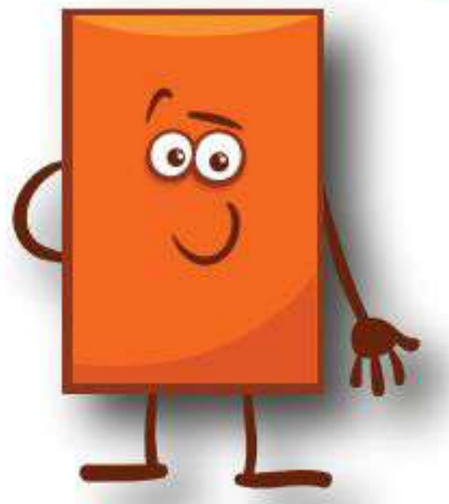

مستطيل

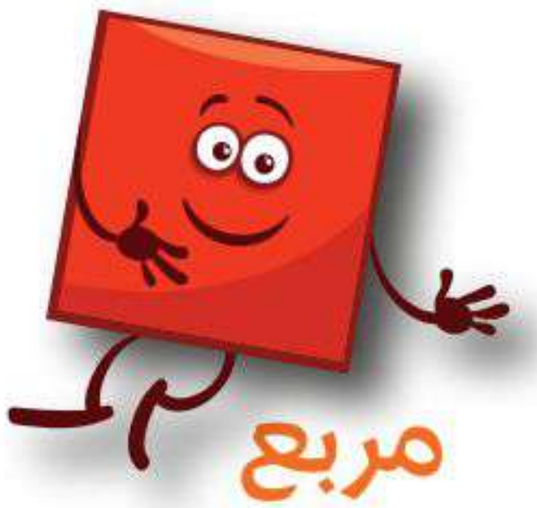

مربع

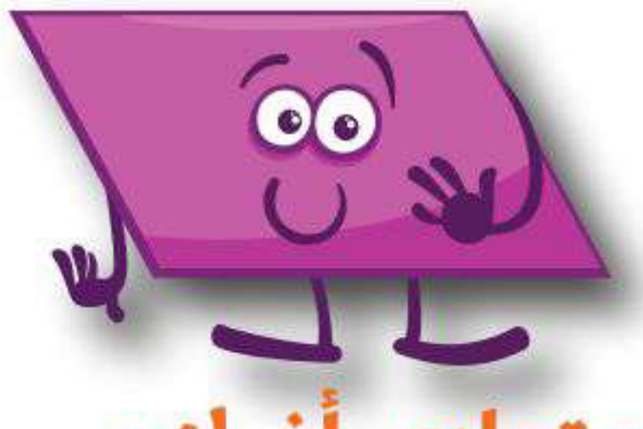

متوازي أضلاع

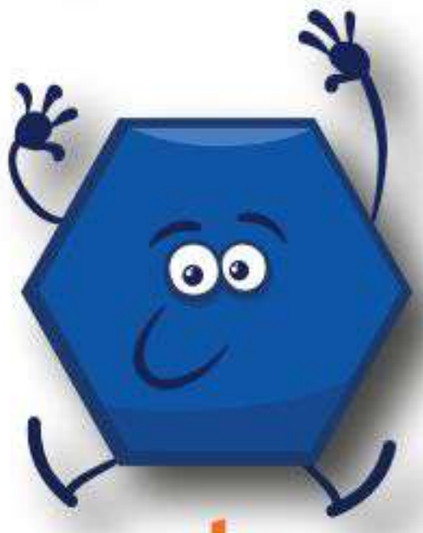

سداسي

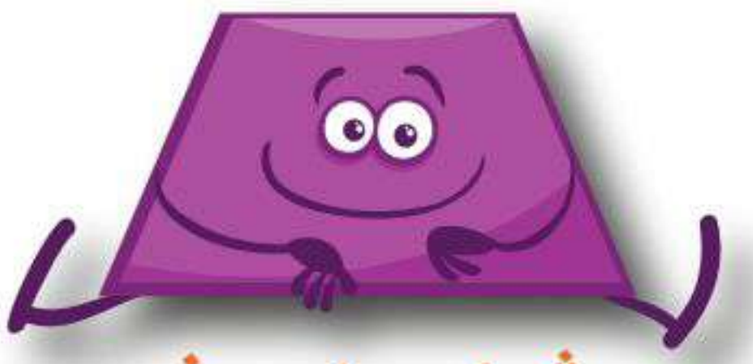

شبه منحرف

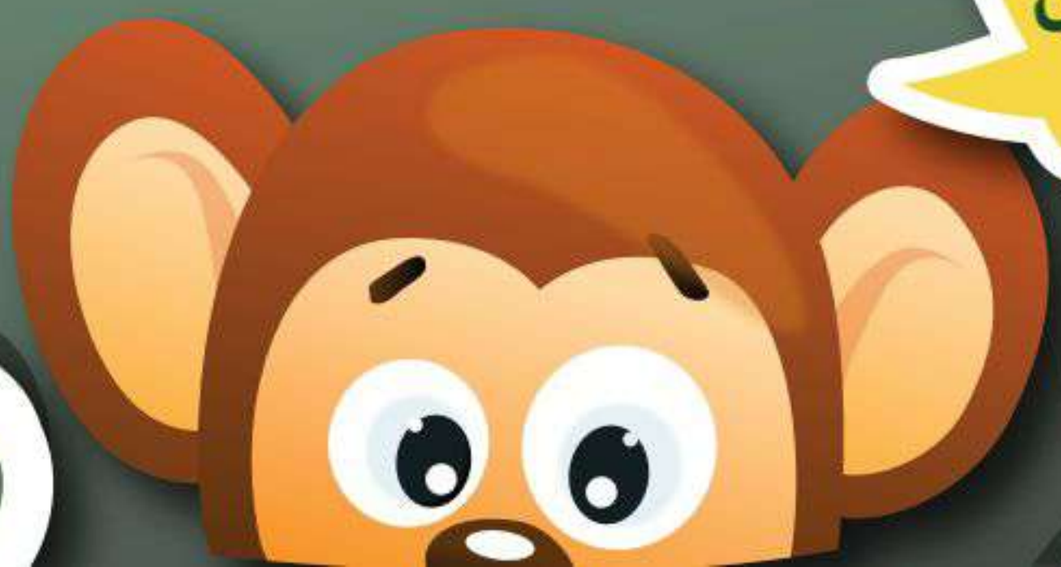

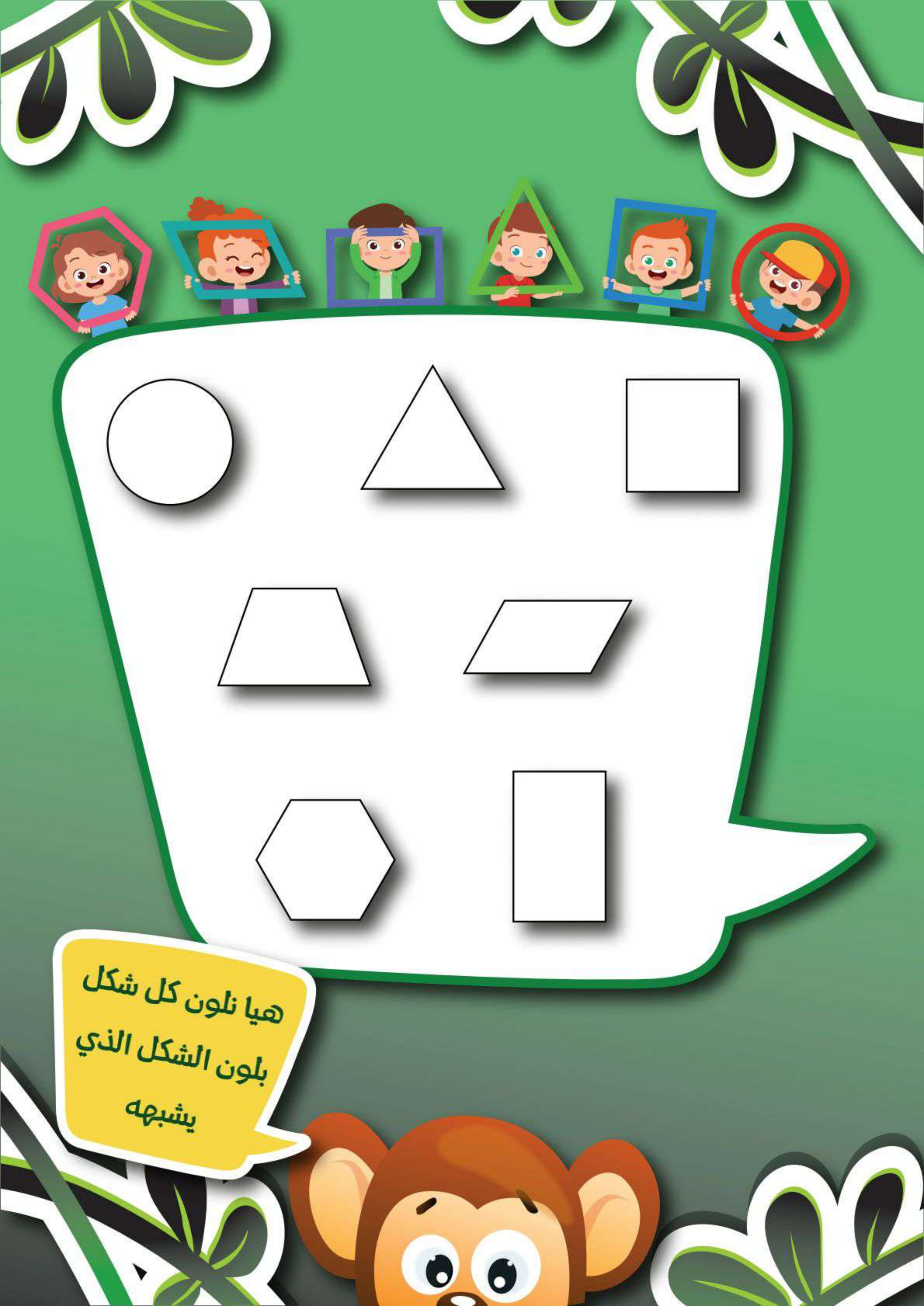

الأشكال المستوية
لها بعدان فقط
الطول والعرض

هيا نلون كل شكل
بلون الشكل الذي
يشبهه

الأشكال المستوية
الأضلاع والرؤوس

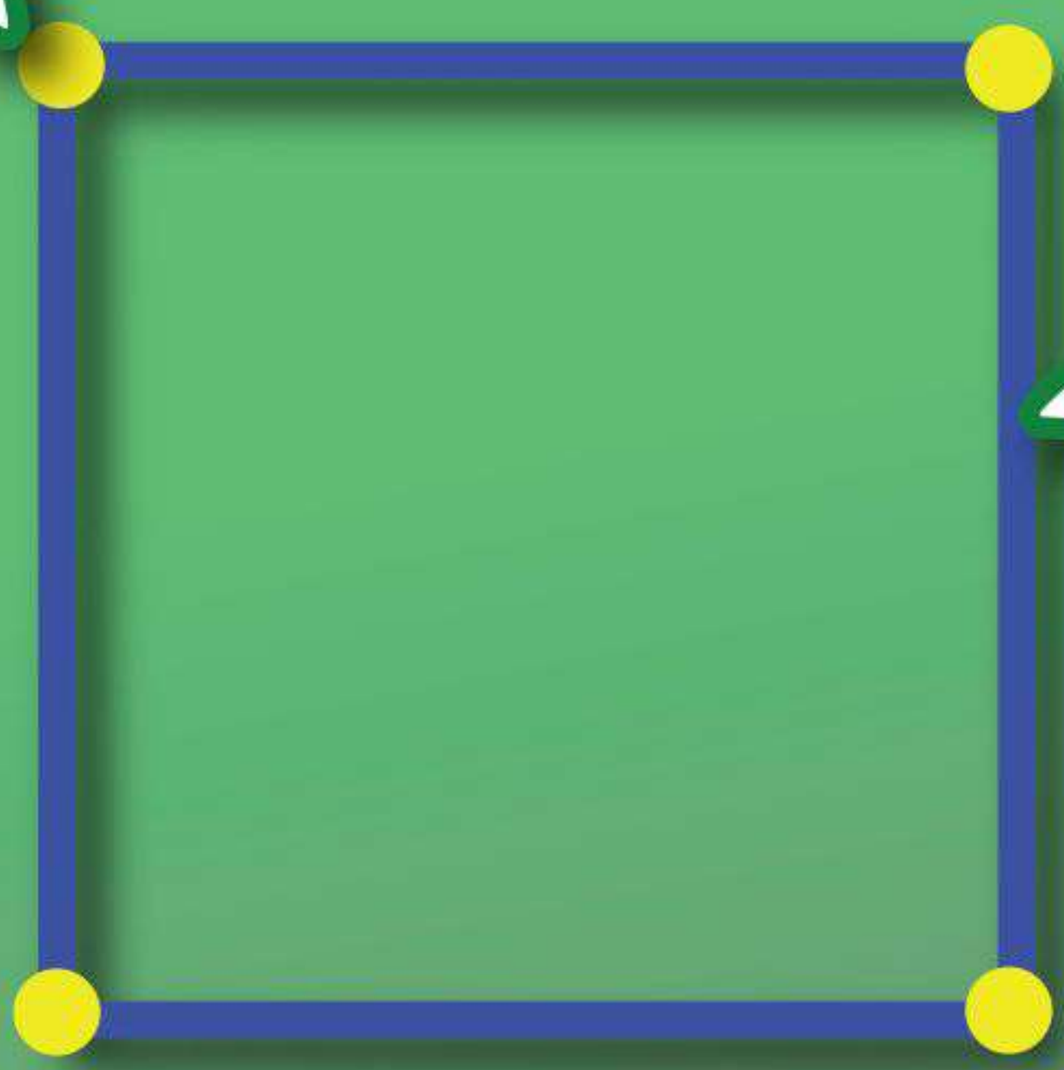

رأس

ضلع

لونت الأضلاع باللون
الأزرق والرؤوس
باللون الأصفر

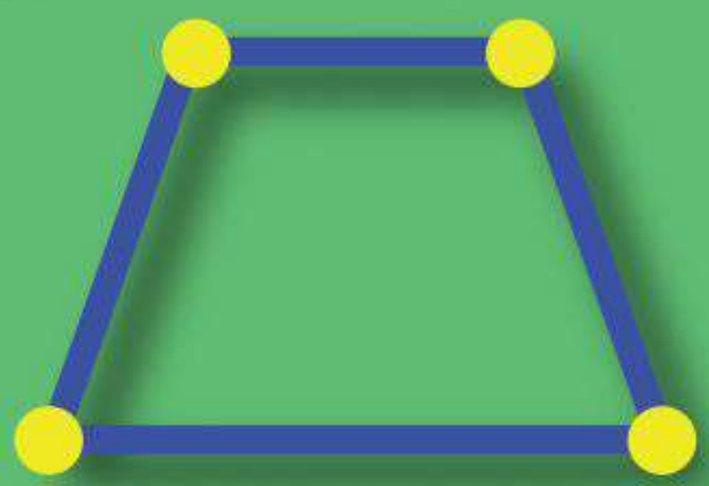

ضلع .....
رأس .....

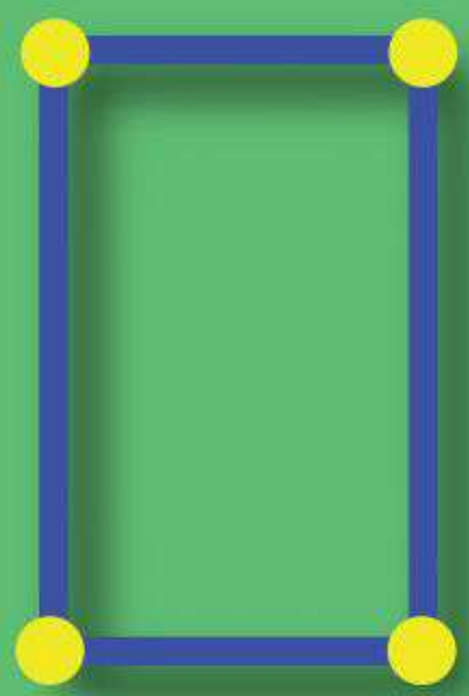

ضلع .....
رأس .....

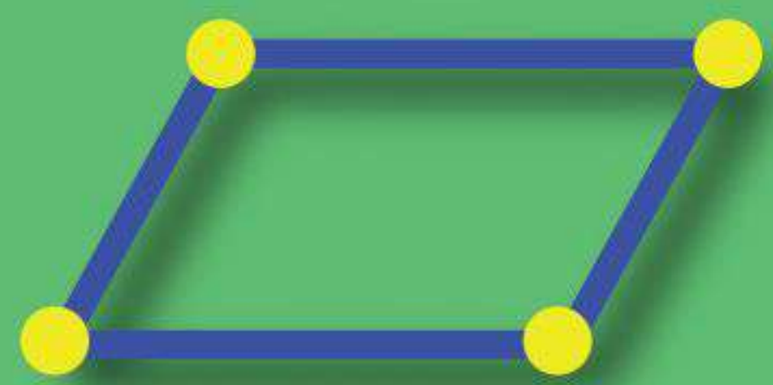

ضلع .....
رأس .....

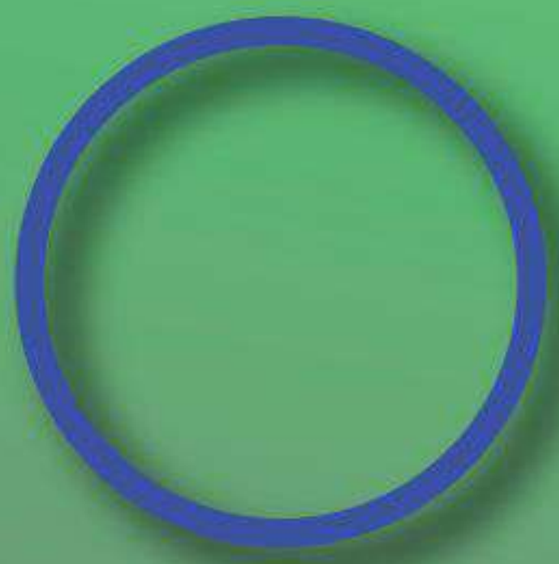

ضلع .....
رأس .....

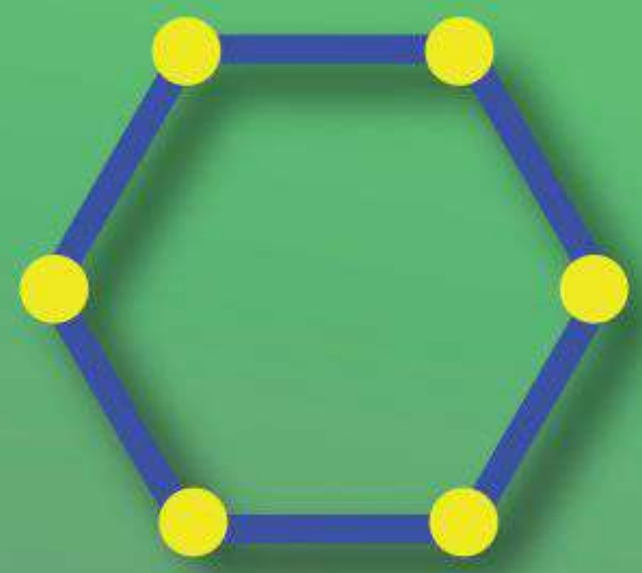

ضلع .....
رأس .....

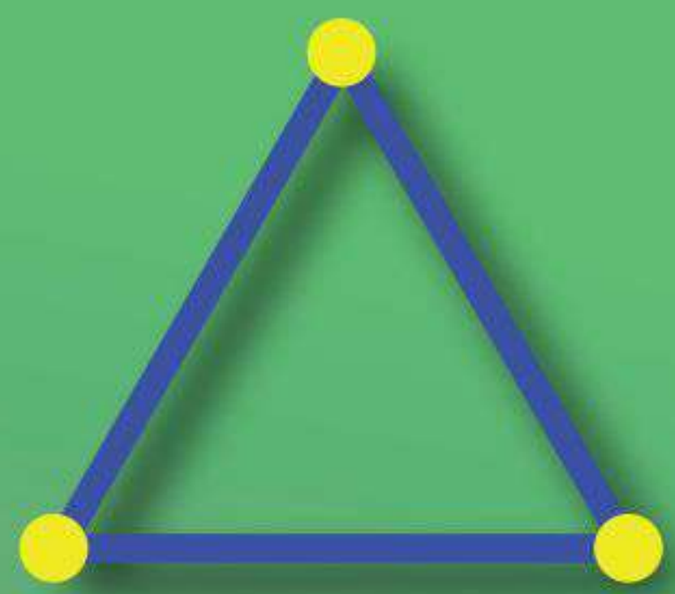

ضلع .....
رأس .....

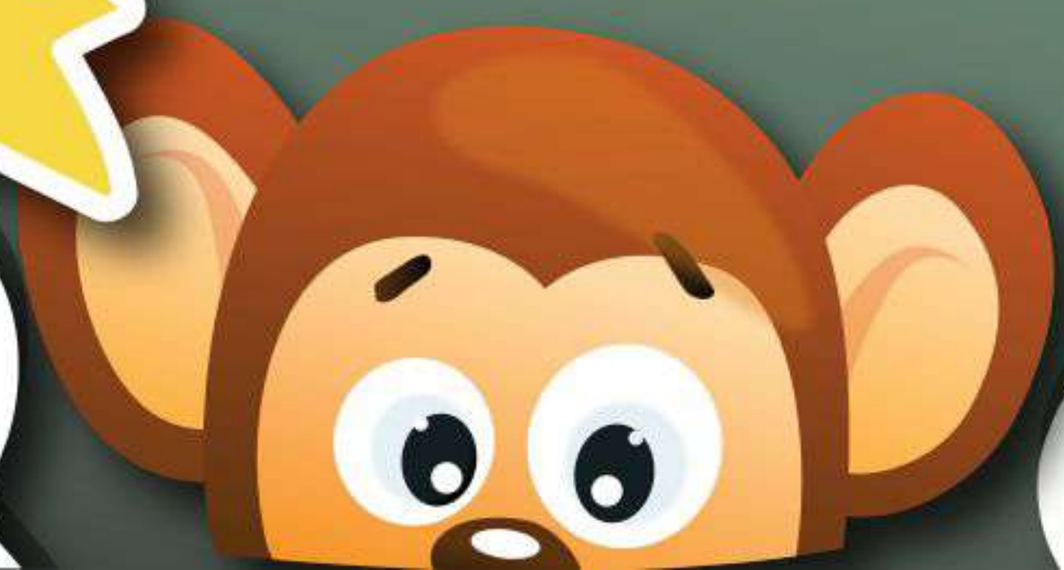

هيا نعد الأضلاع
والرؤوس لكل شكل

تكوين الأشكال

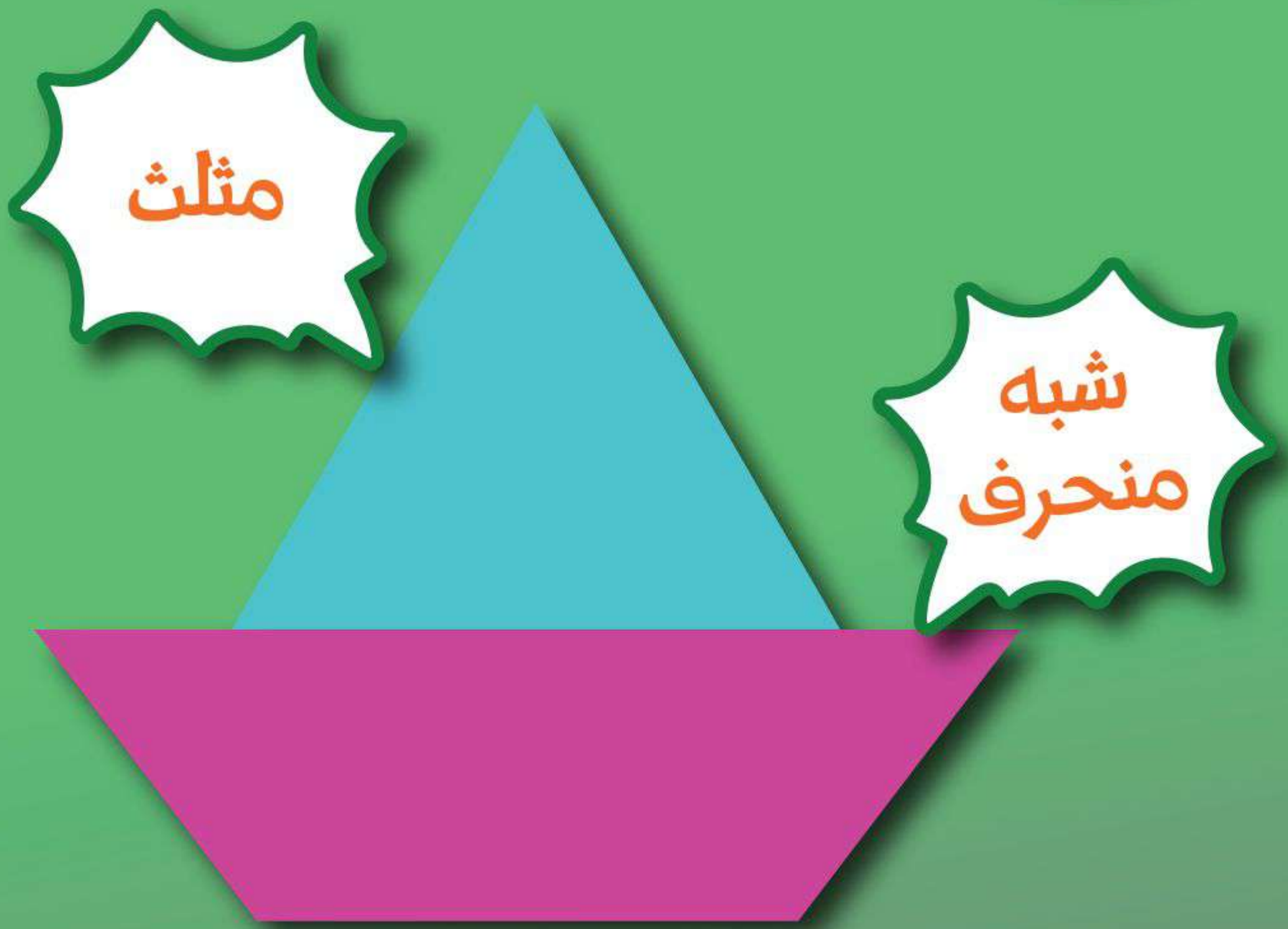

هذا المركب مكون من شكلين مستويين هما المثلث وشبه المنحرف

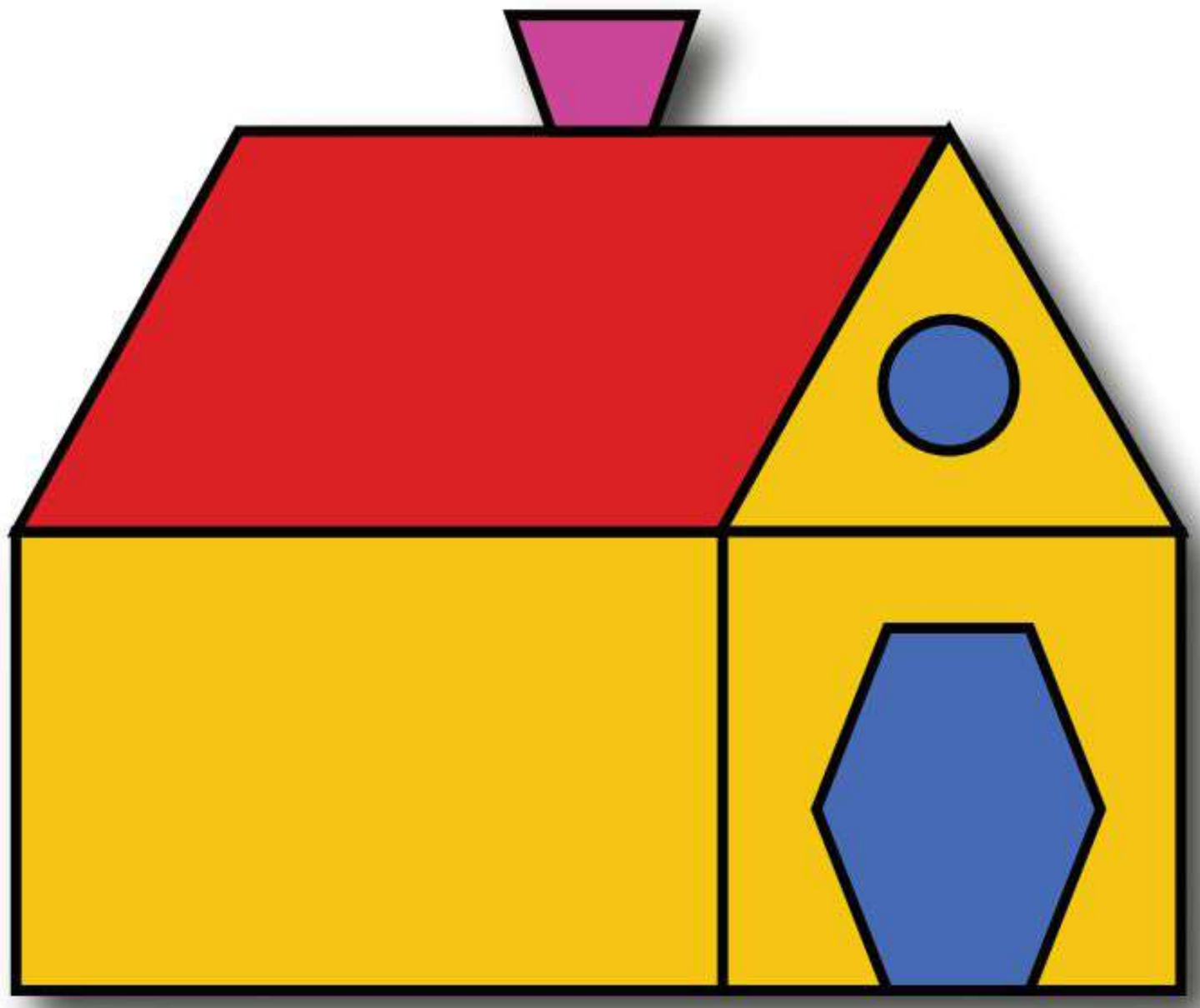

هذا الكوخ مكون من عدة أشكال مستوية ،
هيا نكتشفها

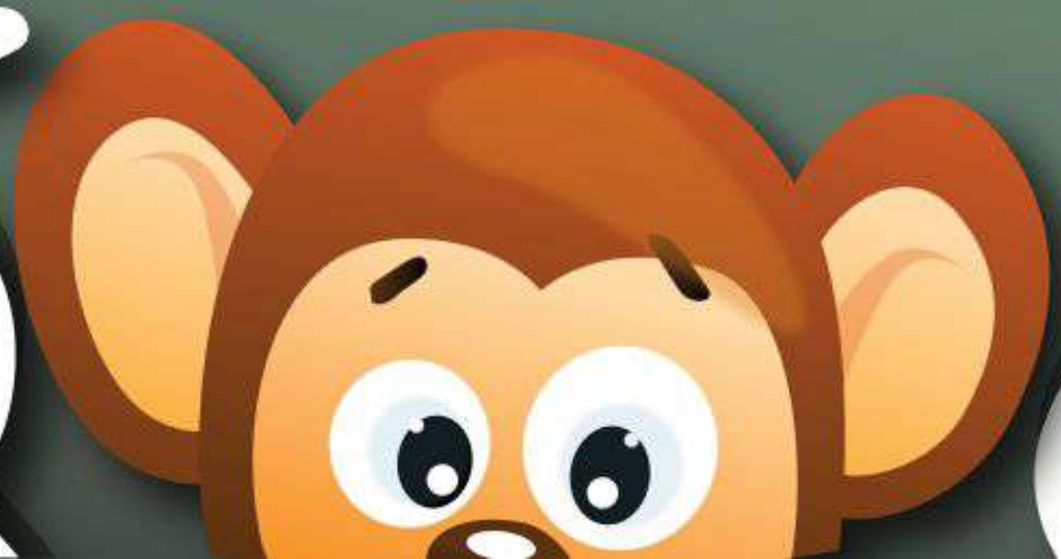

هيا نلعب مع
تكوين الأشكال

ثالثاً

وحدة القياس
الطول والمساحة

وحدات الطول غير القياسية

طول القلم ١٠ مكعبات

طول الممحاة ٣ مكعبات

يمكن قياس الطول
باستخدام المكعبات

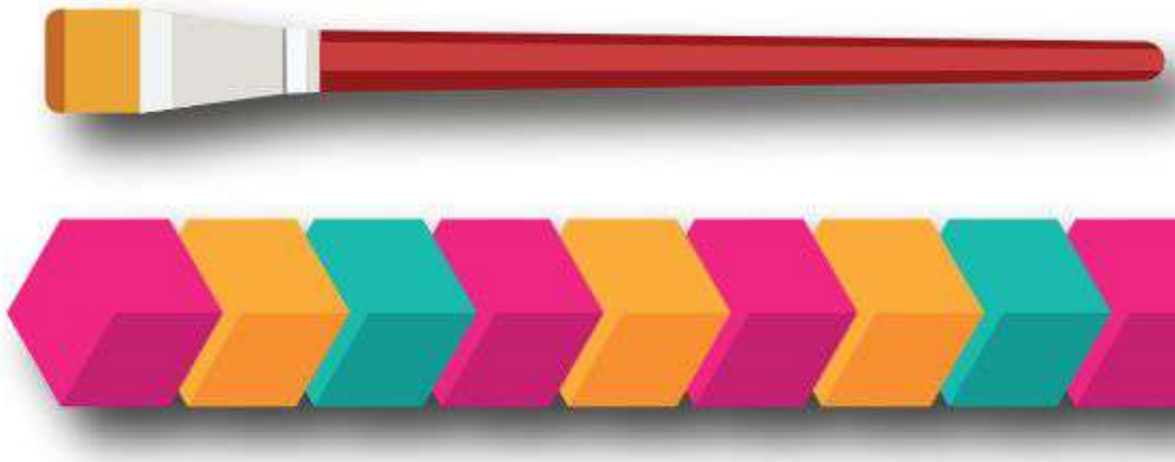

طول الفرشاة ..... مكعبات

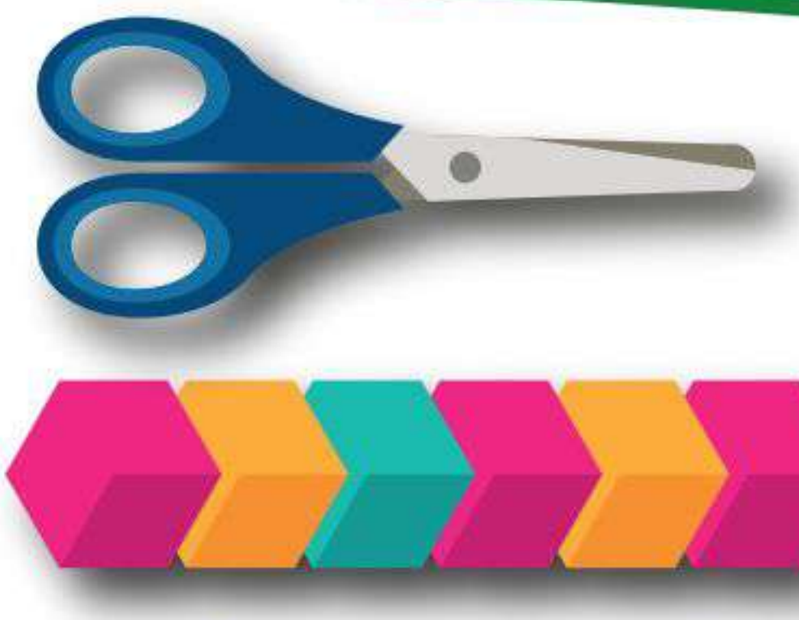

طول المقص ..... مكعبات

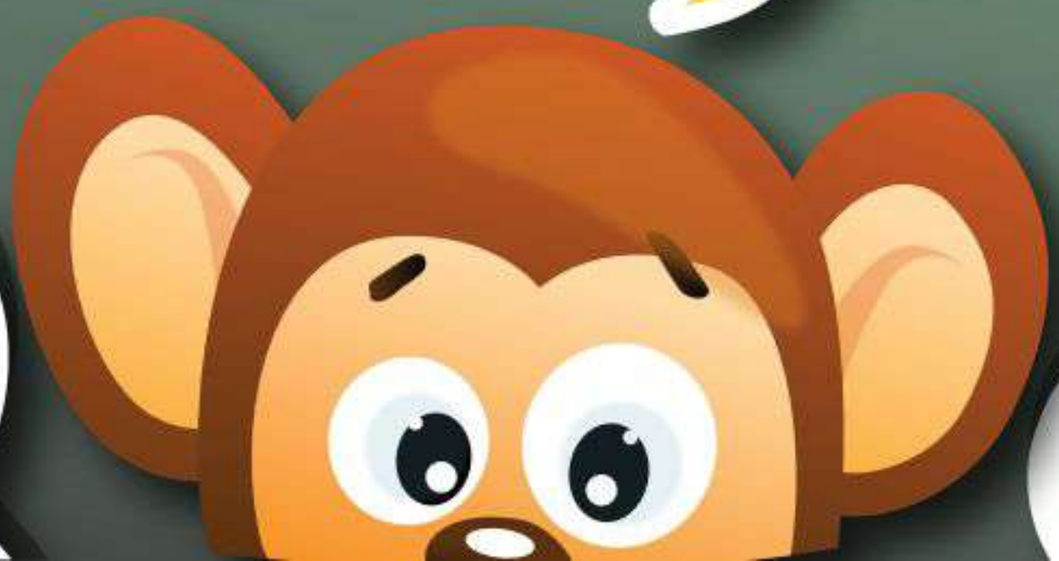

هيا نعد المكعبات لنعرف
طول الفرشاة والقلم

قياس الأطوال بالسنتمترات

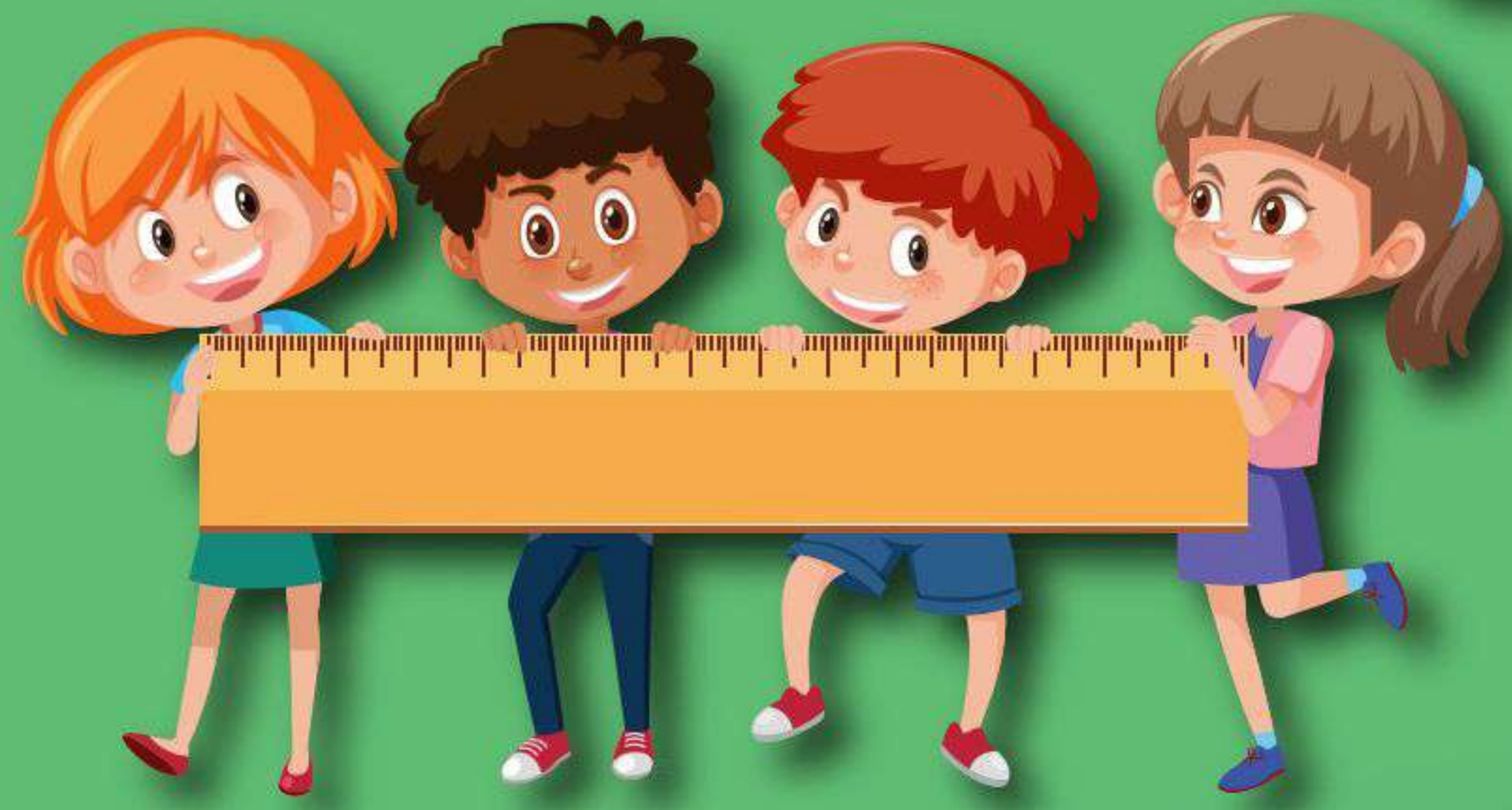

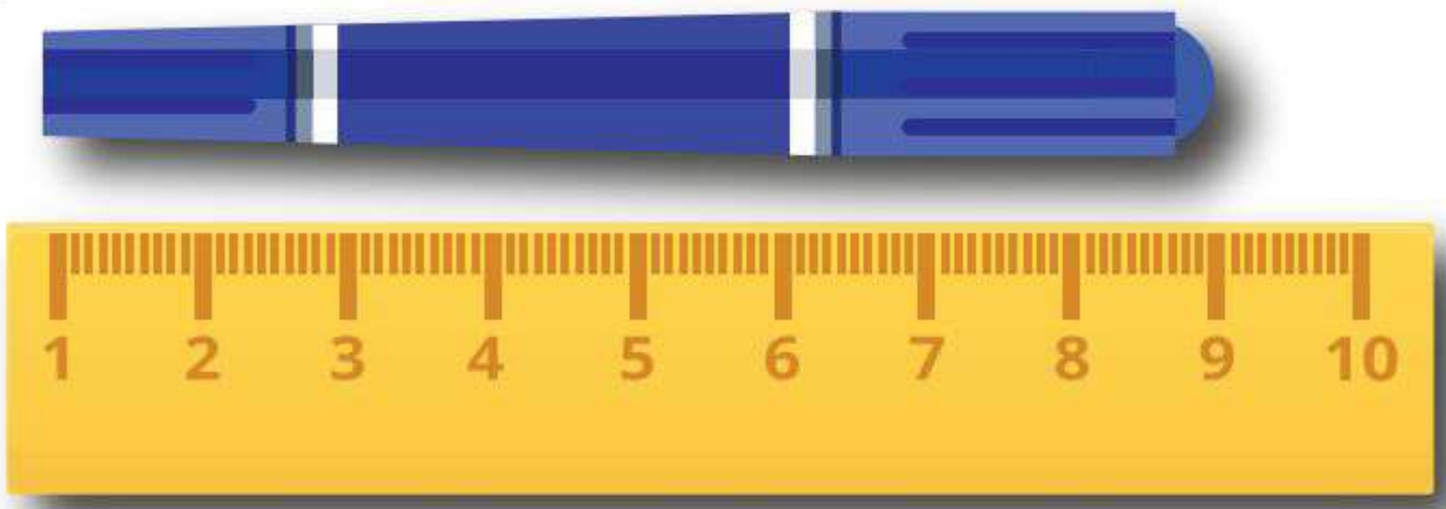

طول القلم ٩ سم

نستعمل المسطرة لقياس الأطوال بالسنتمرات

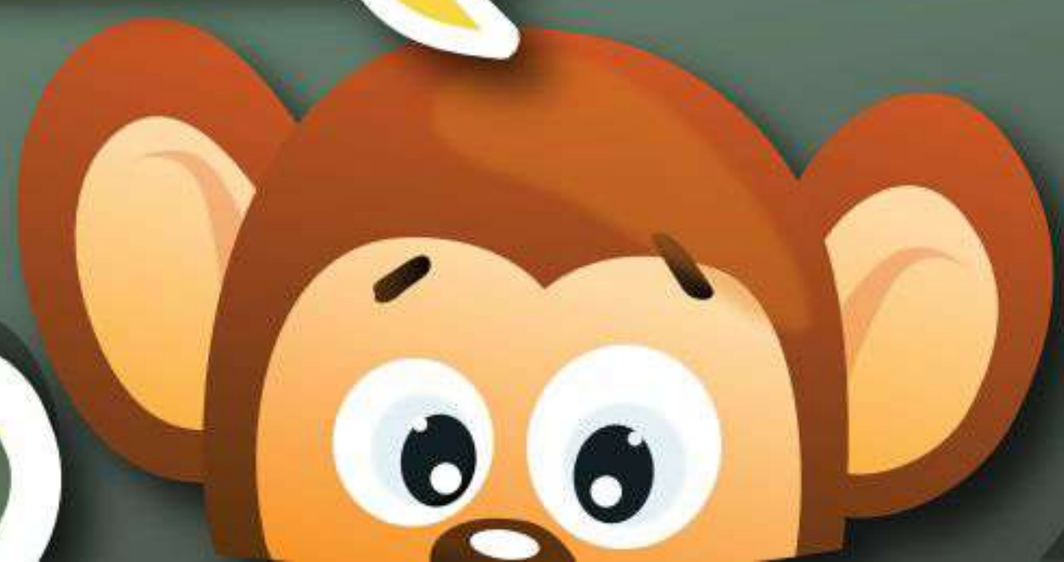

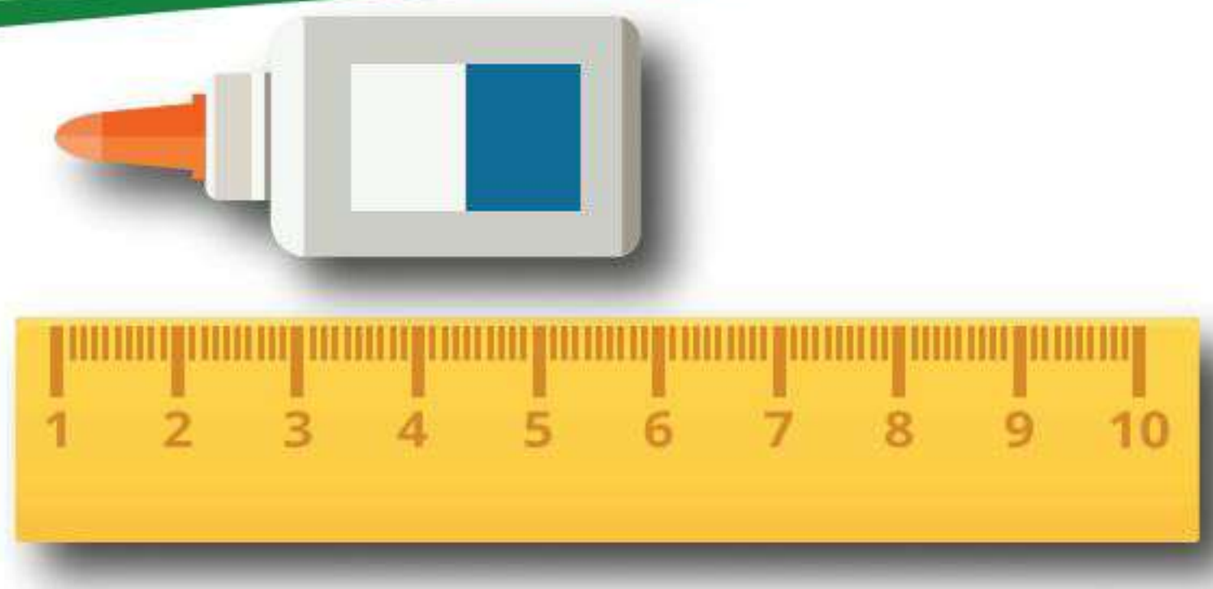

طول الغراء ..... سم

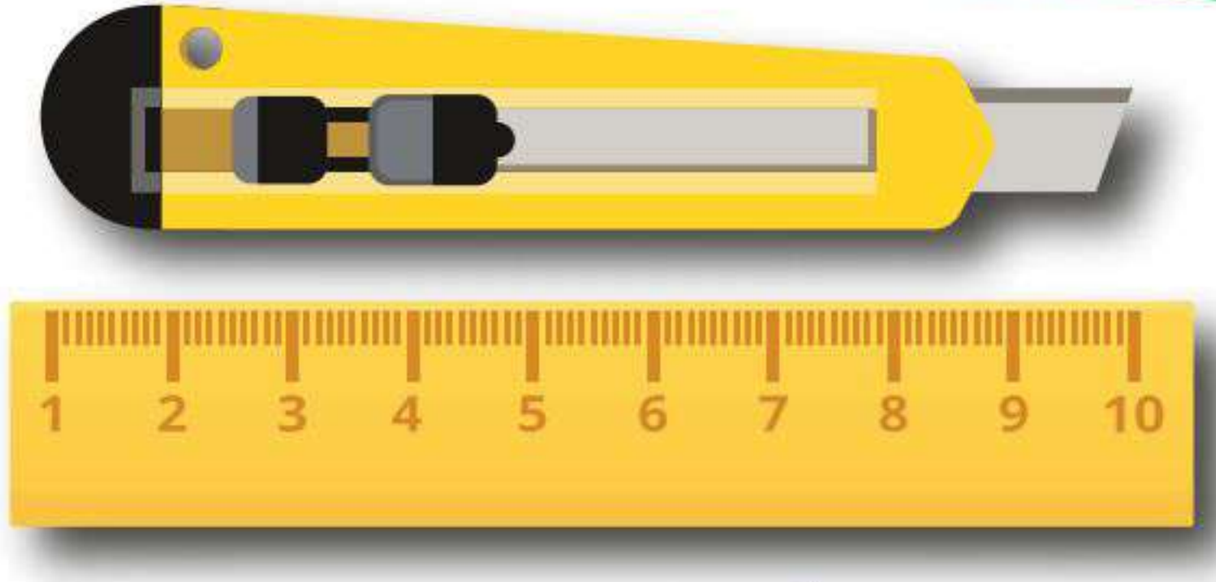

طول المشرط ..... سم

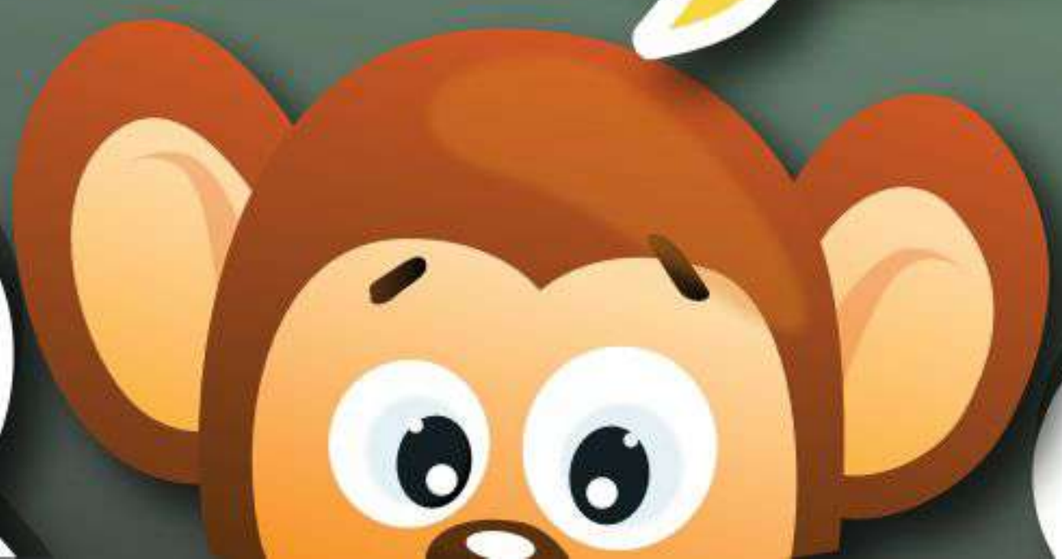

هيا نستعمل المسطرة لقياس
طول الغراء والمشرط

مقارنة المساحات وترتيبها

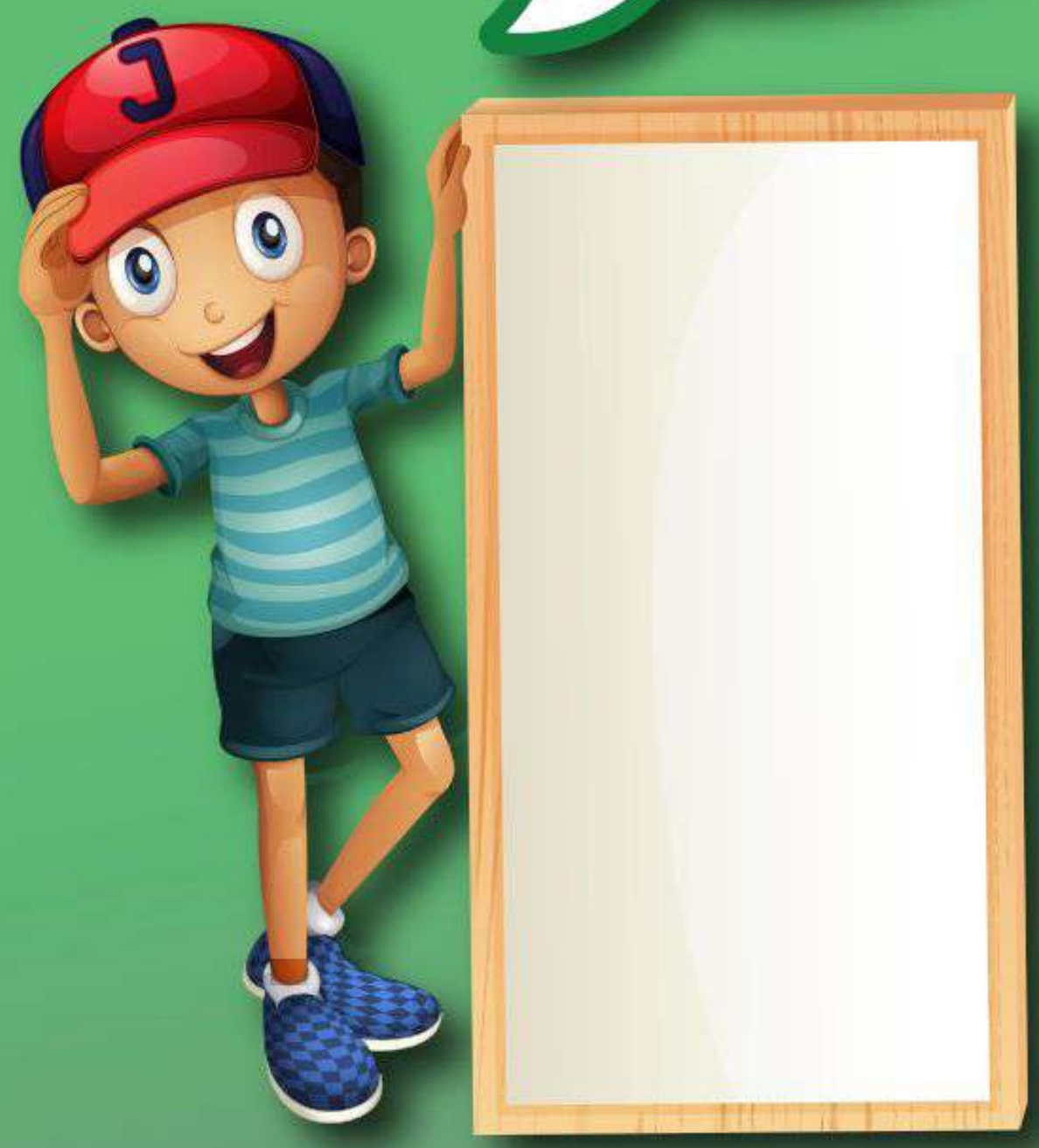

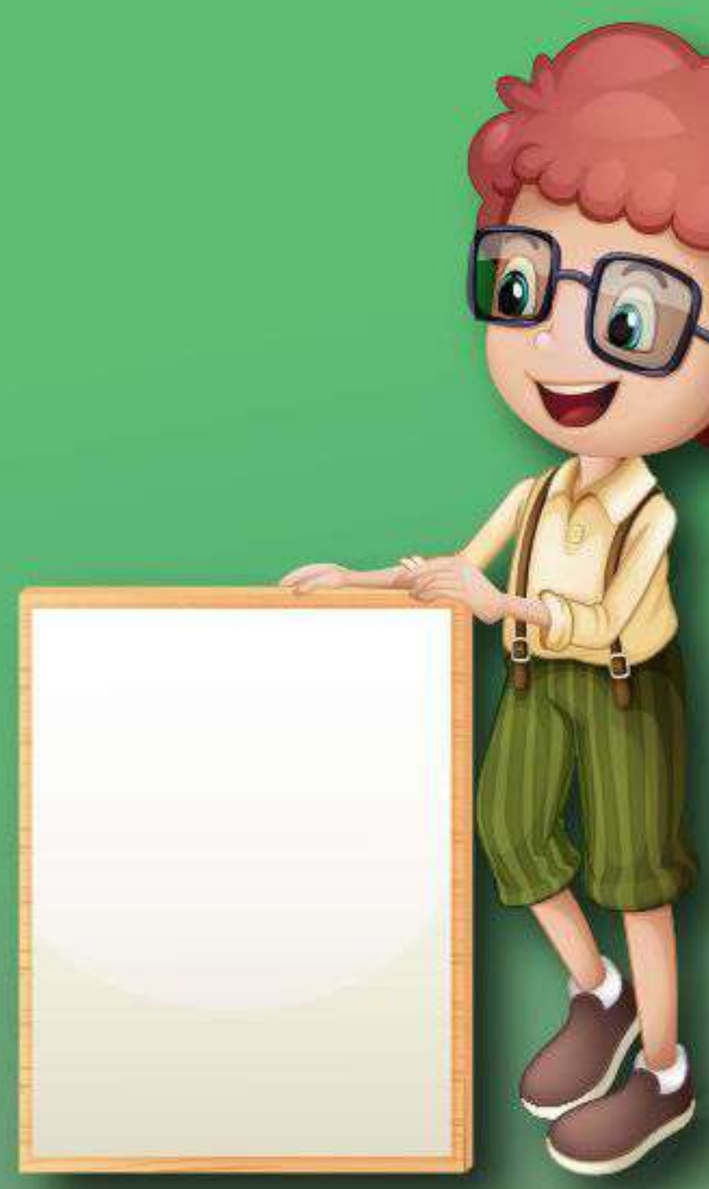

هذه السبورة
مساحتها أكبر

الأشكال الأكبر تغطي
مساحة أكبر

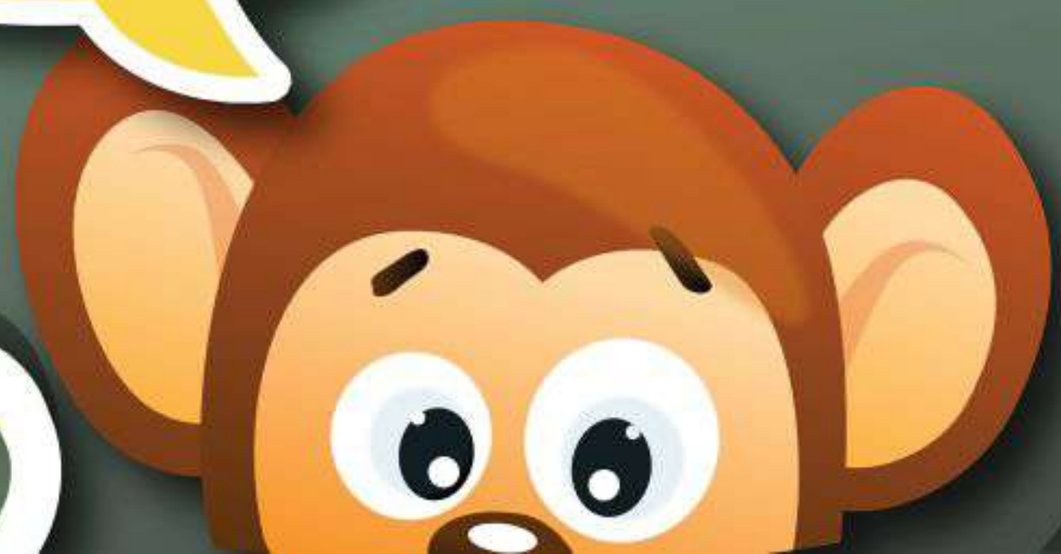

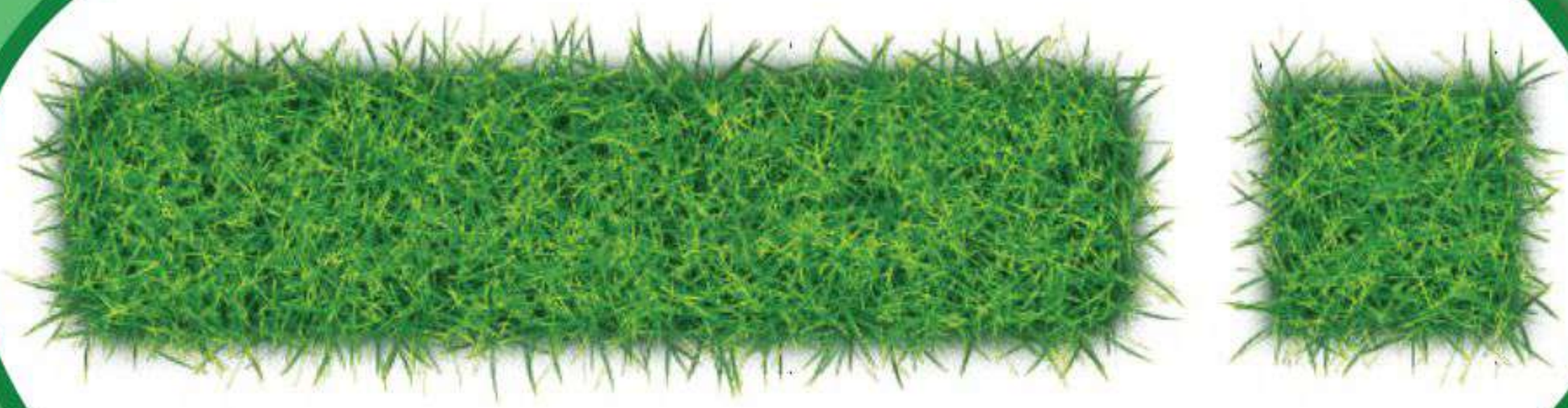

أحوط الأعشاب التي تغطي مساحة أكبر

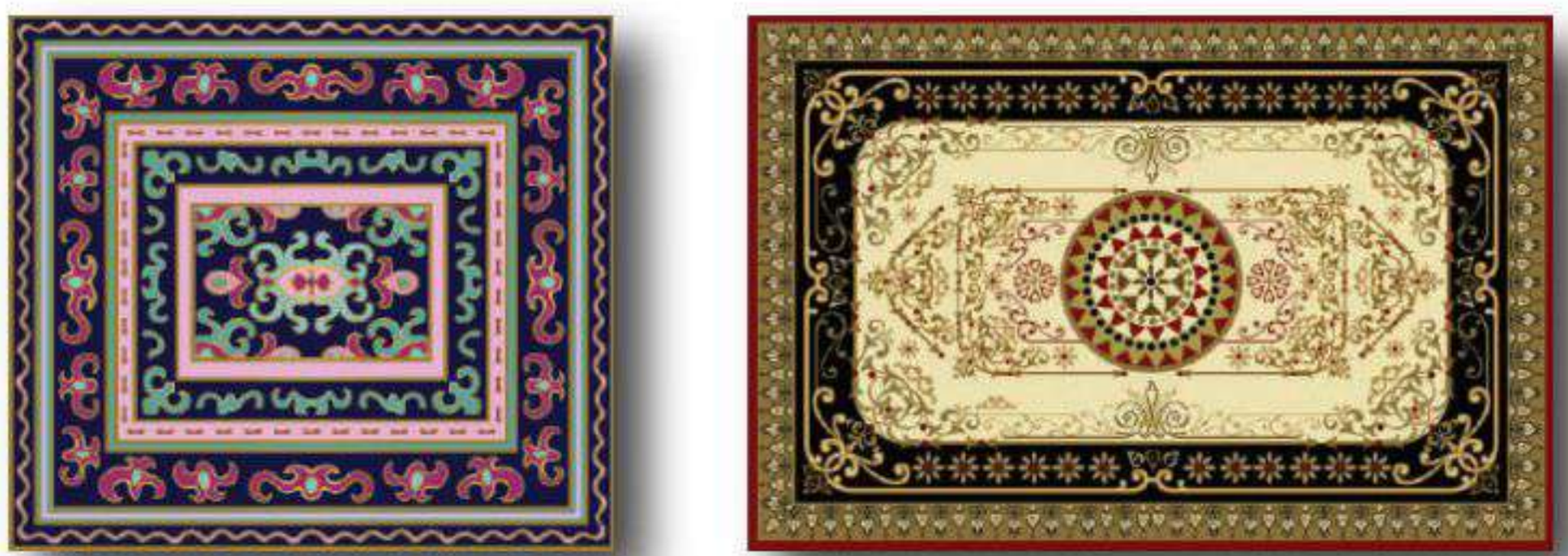

أحوط السجادة التي تغطي مساحة أكبر

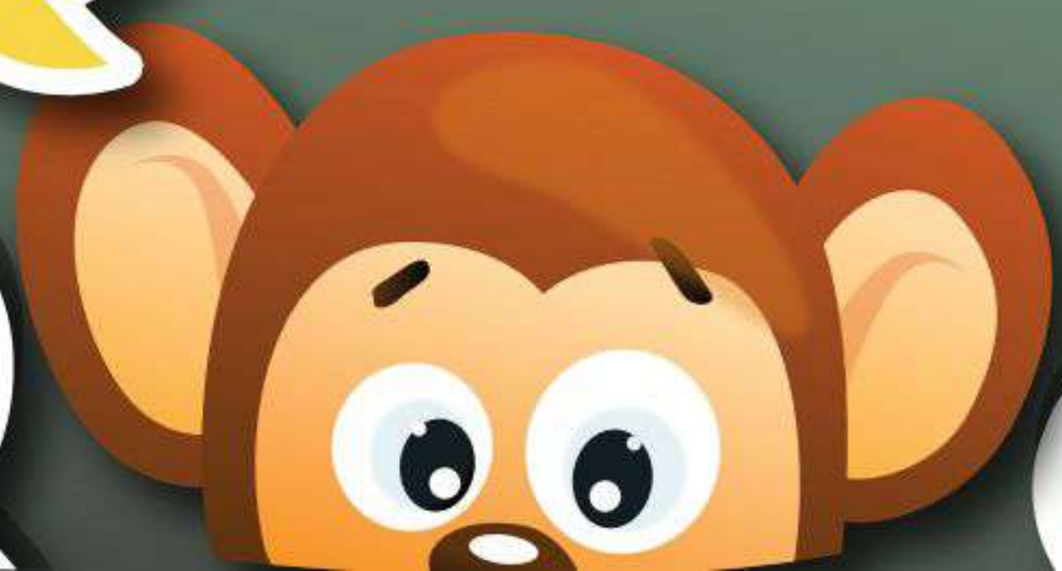

هيا نقارن بين المساحات

مقارنة المساحات وترتيبها

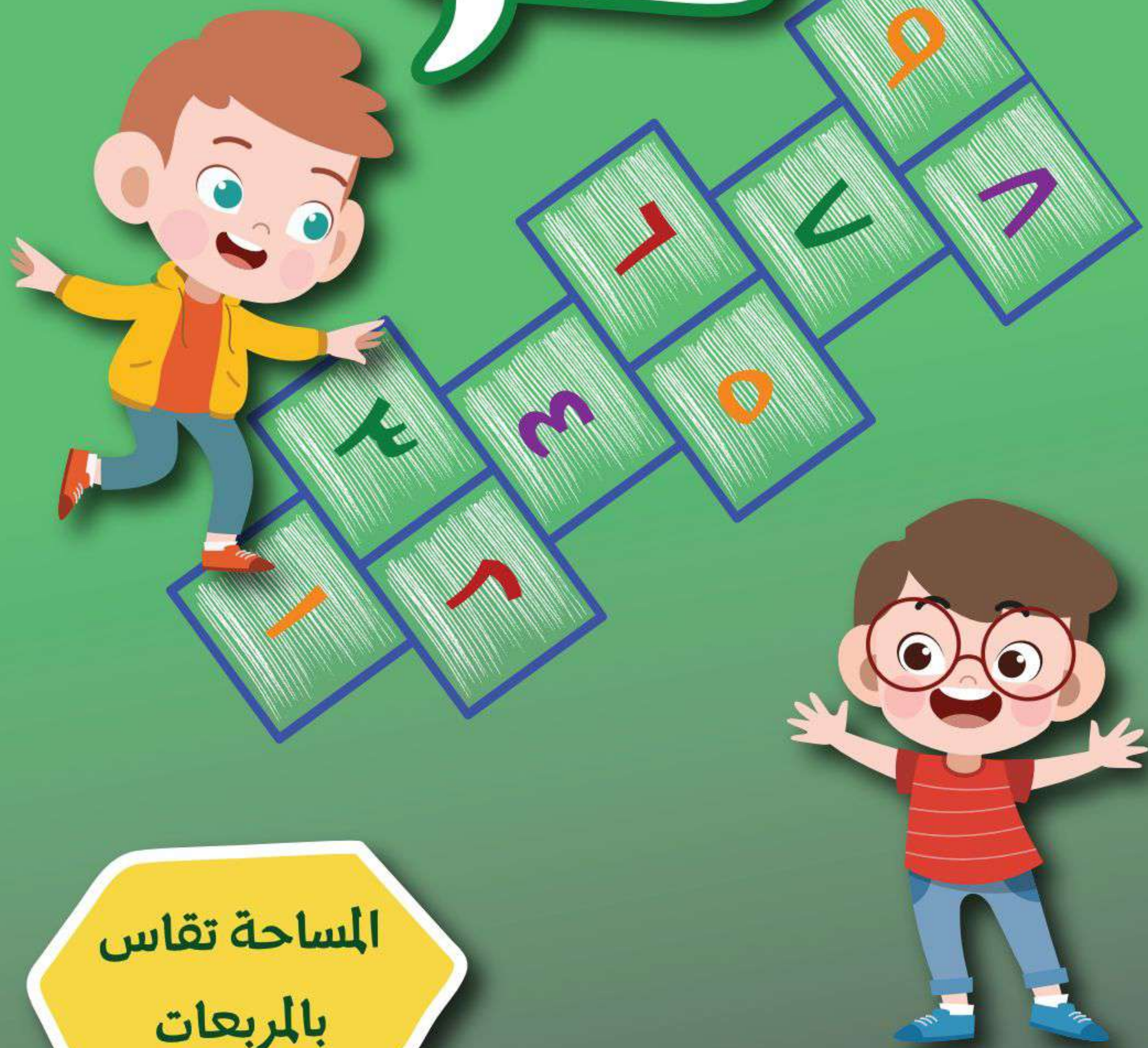

مساحة اللعب
٩ مربعات

المساحة تقاس
بالمربعات

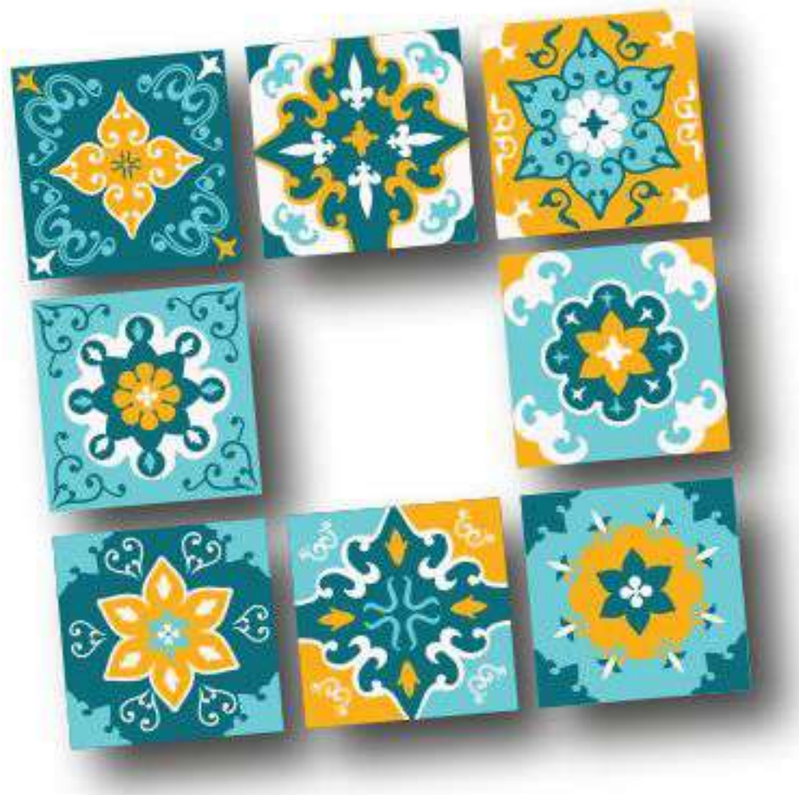

مساحة الشكل = ...

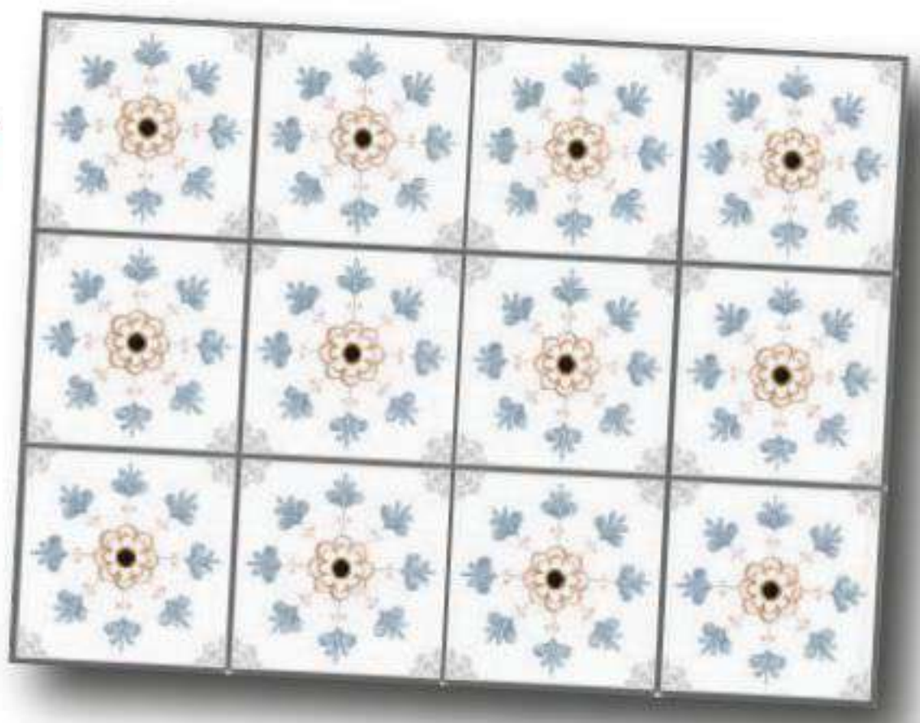

مساحة الشكل = ...

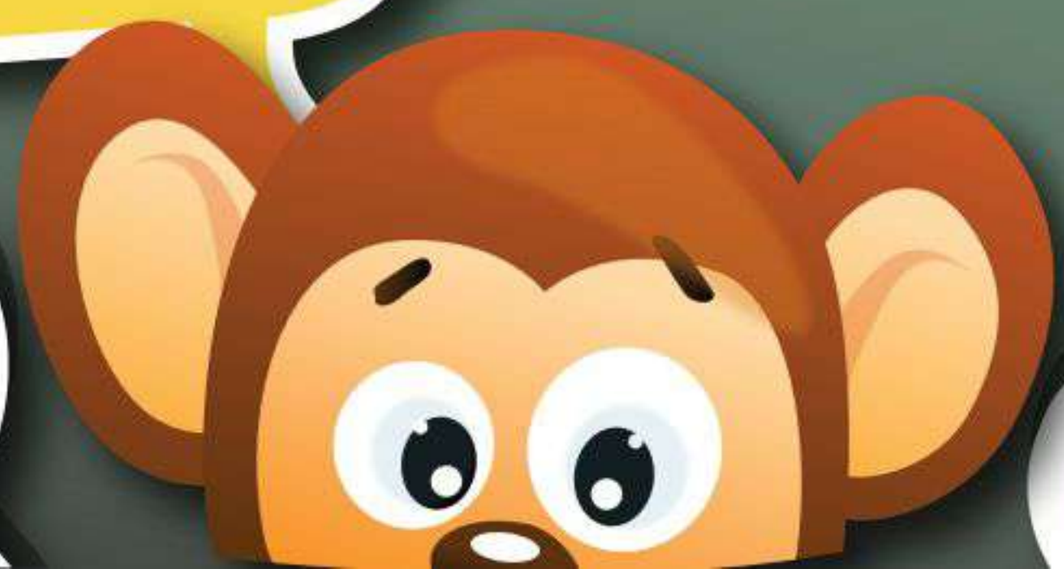

هيا نحسب
المساحة

رابعًا

وحدة القياس

السعة والكتلة

الملليترات واللترات

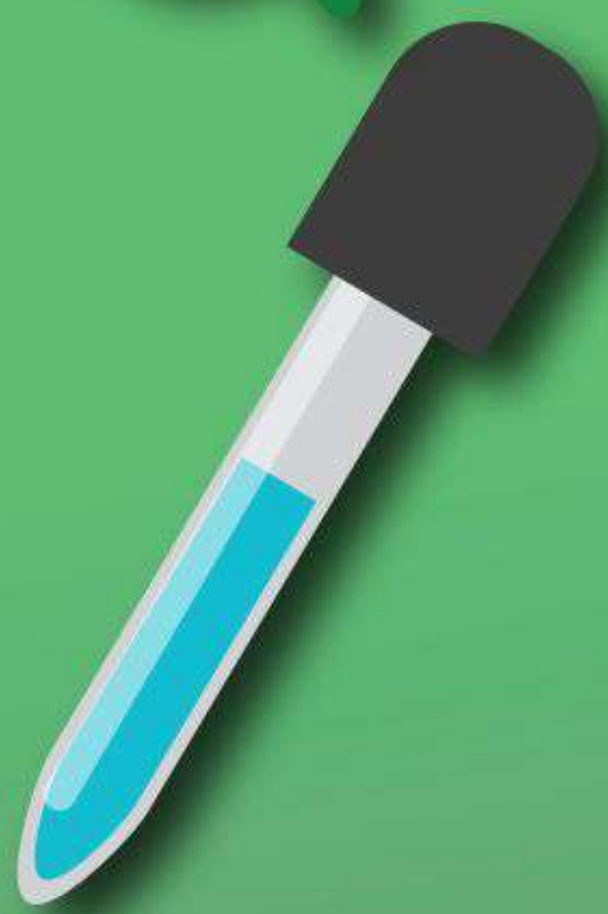

اللتر

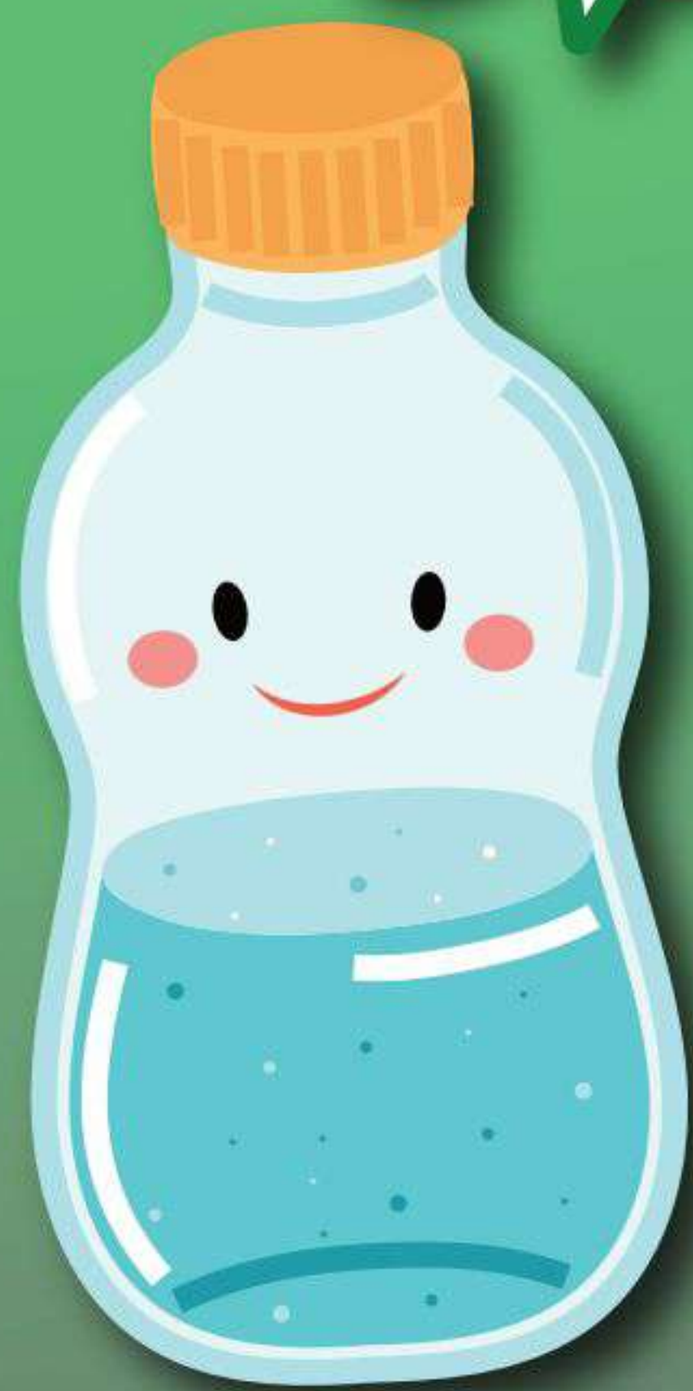

المليلتر

أستخدم اللتر
لقياس السعات الكبيرة
والمليلتر لقياس السعات
الصغيرة

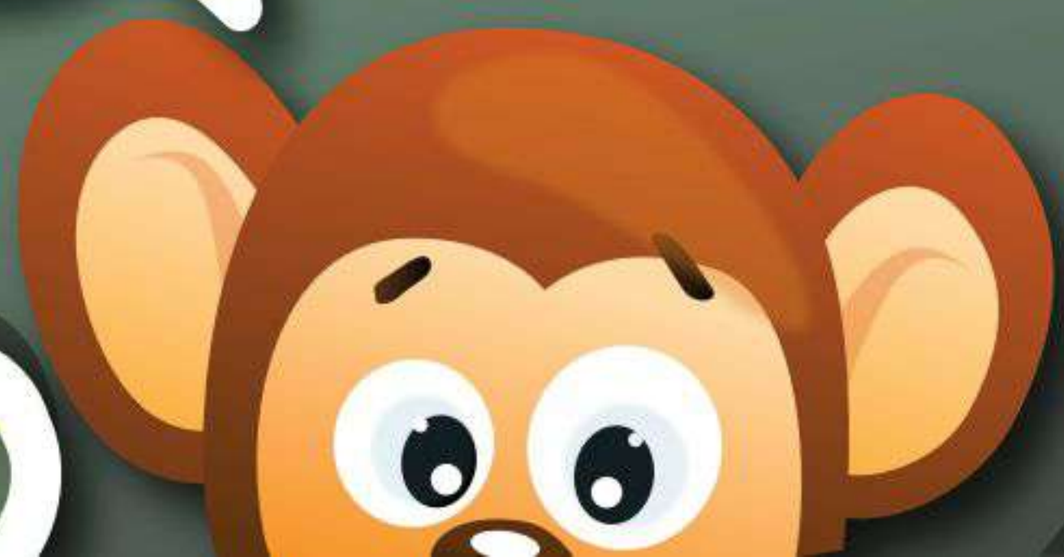

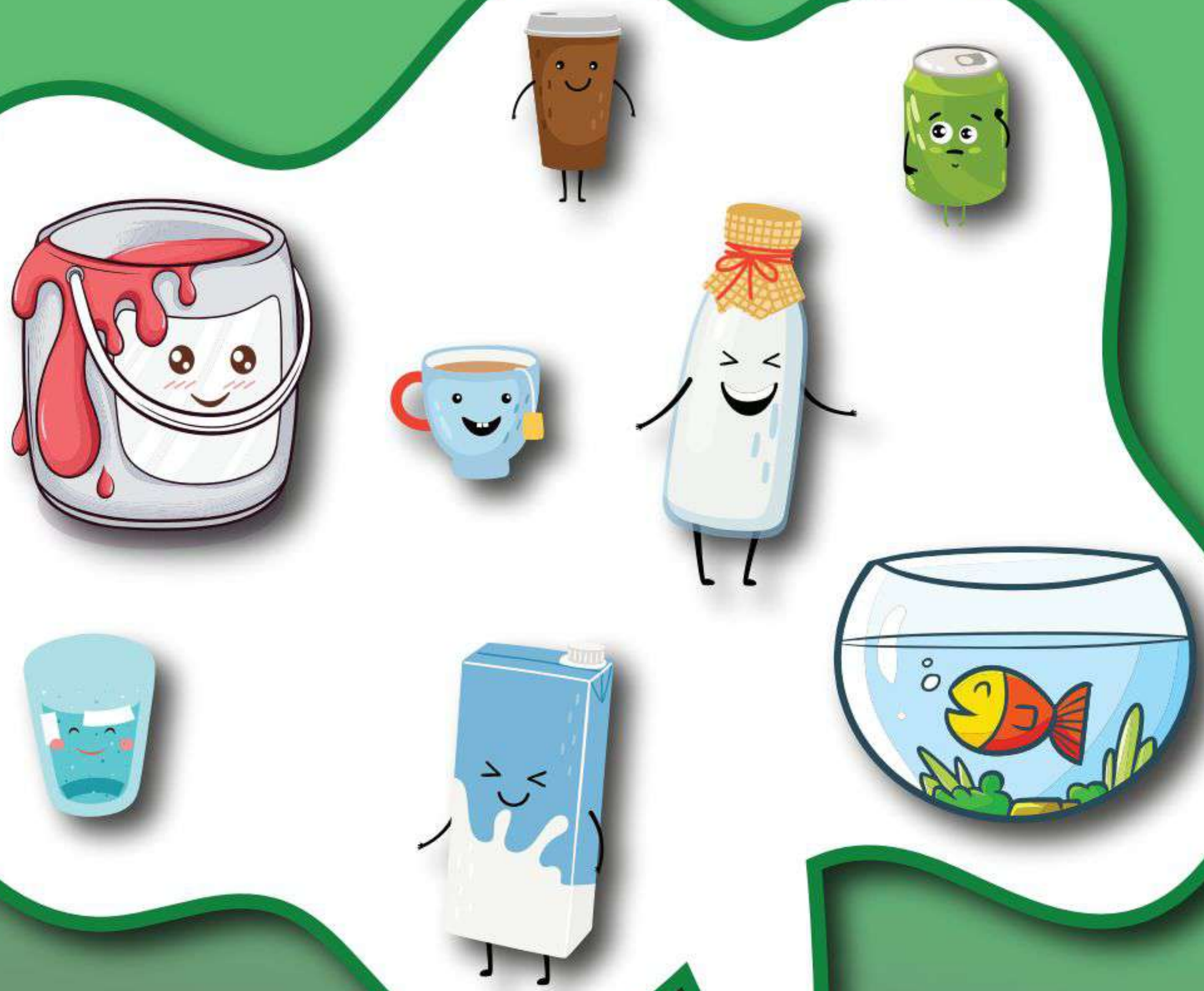

أضع خطًا تحت السعات التي
تقاس باللتر
وأحوط السعات التي تقاس
بالمليلتر

الجرام والكيلوجرام

الجرام تقريبًا
حبة عدس

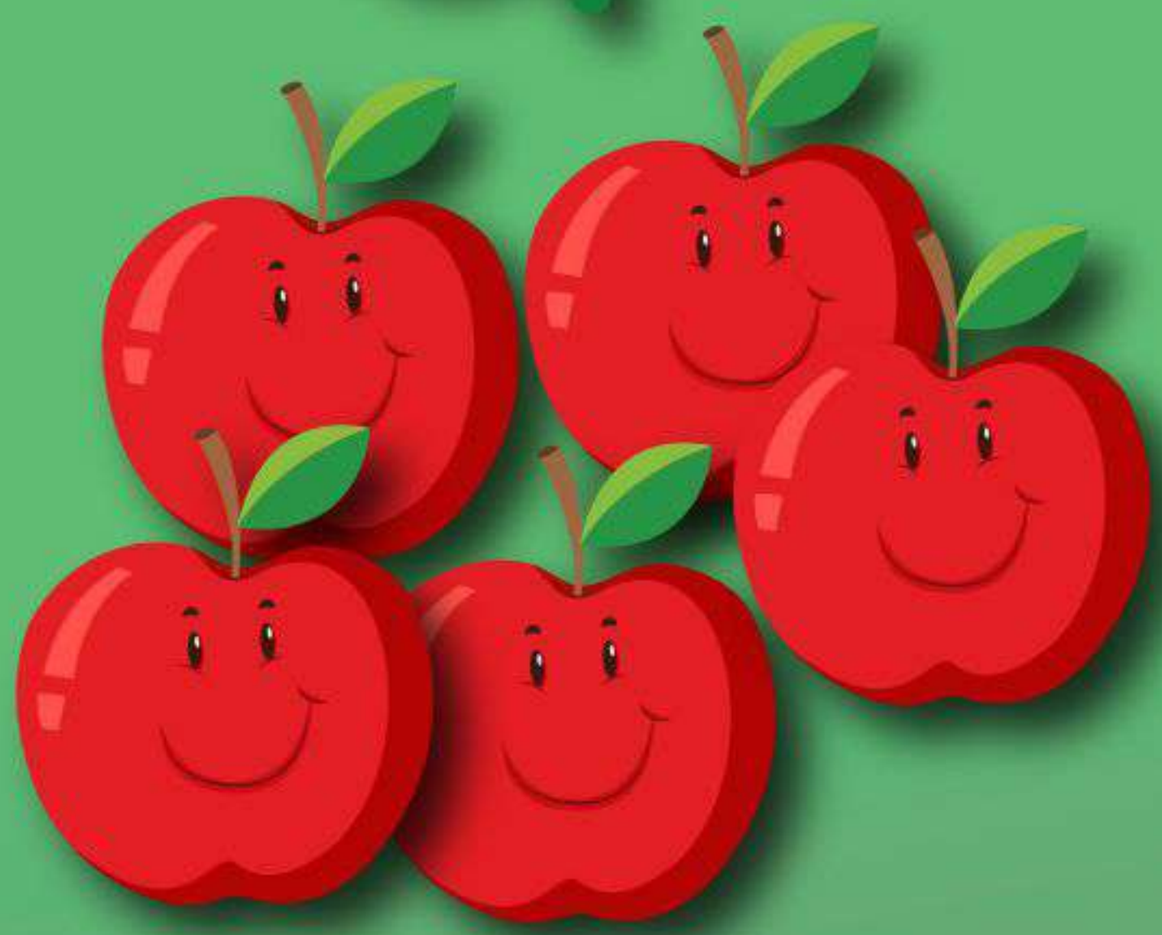

الكيلوجرام تقريبًا
خمس تفاحات

أستخدم الكيلوجرام لقياس
الكتل الكبيرة
والجرام لقياس الكتل الصغيرة

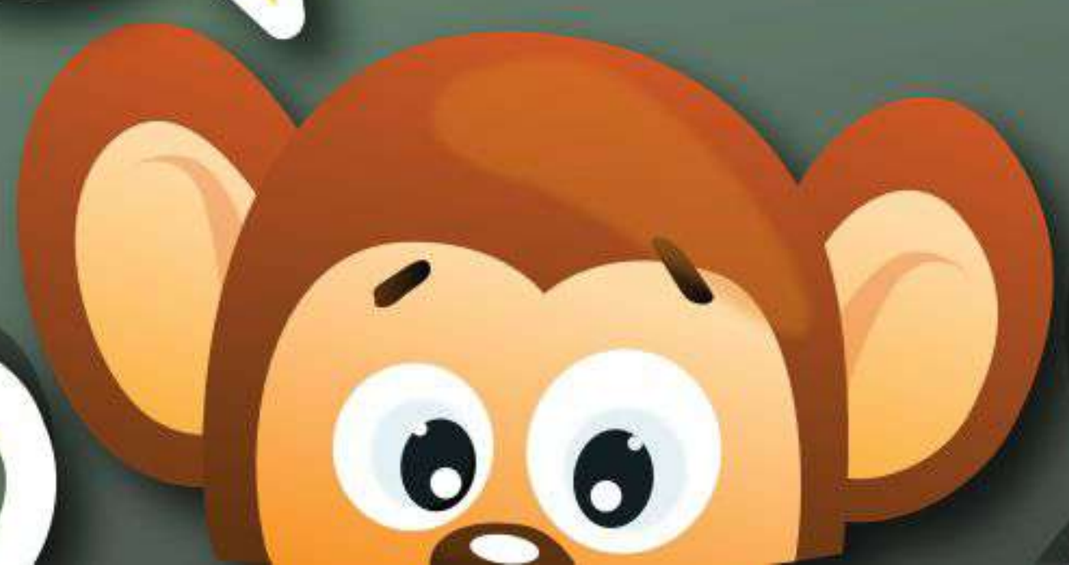

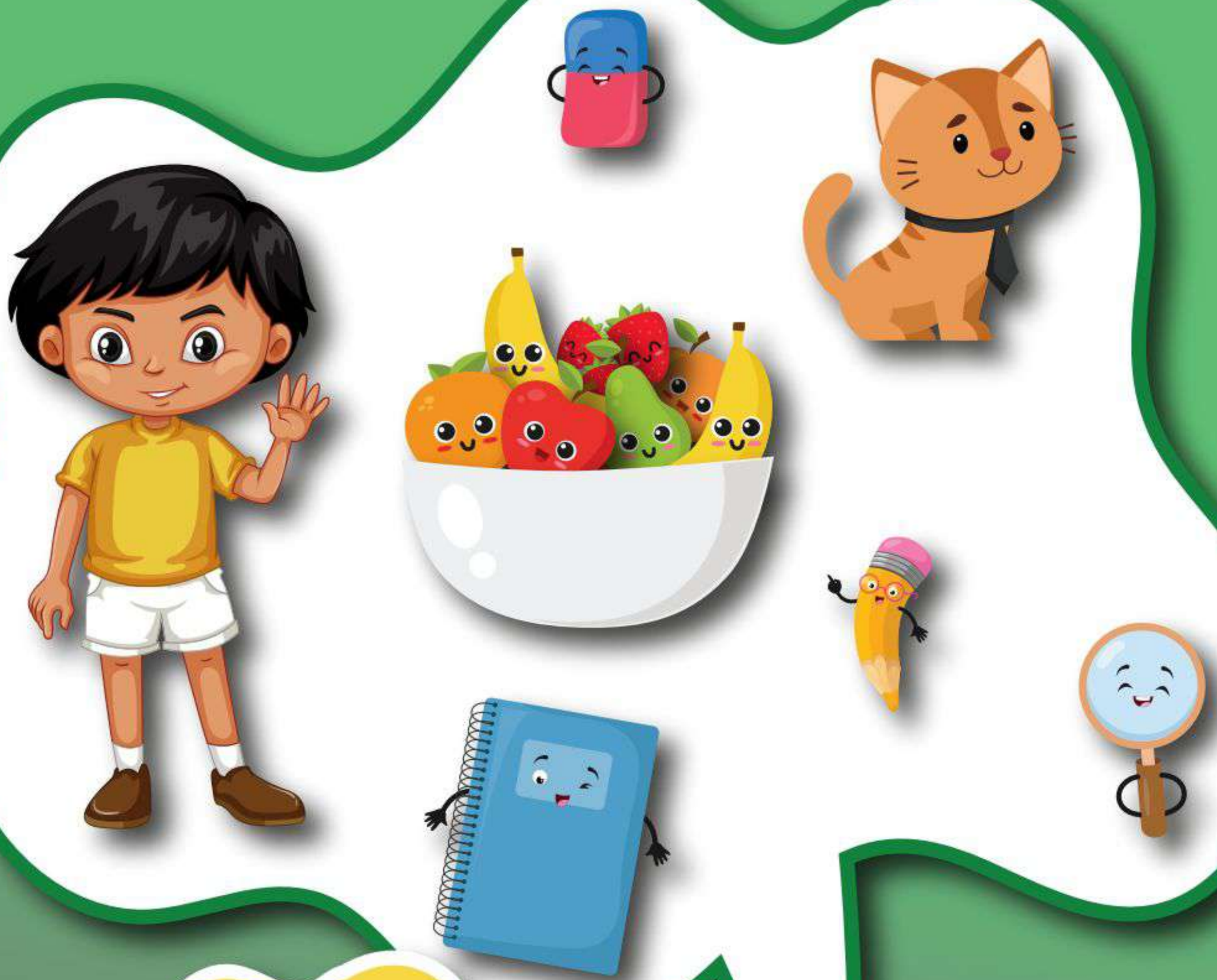

أضع خطًا تحت السعات التي
تقاس باللتر
وأحوط السعات التي تقاس
بالمليلتر

خامسًا

جمع الأعداد من ٣ أرقام وطرحها

جمع المئات

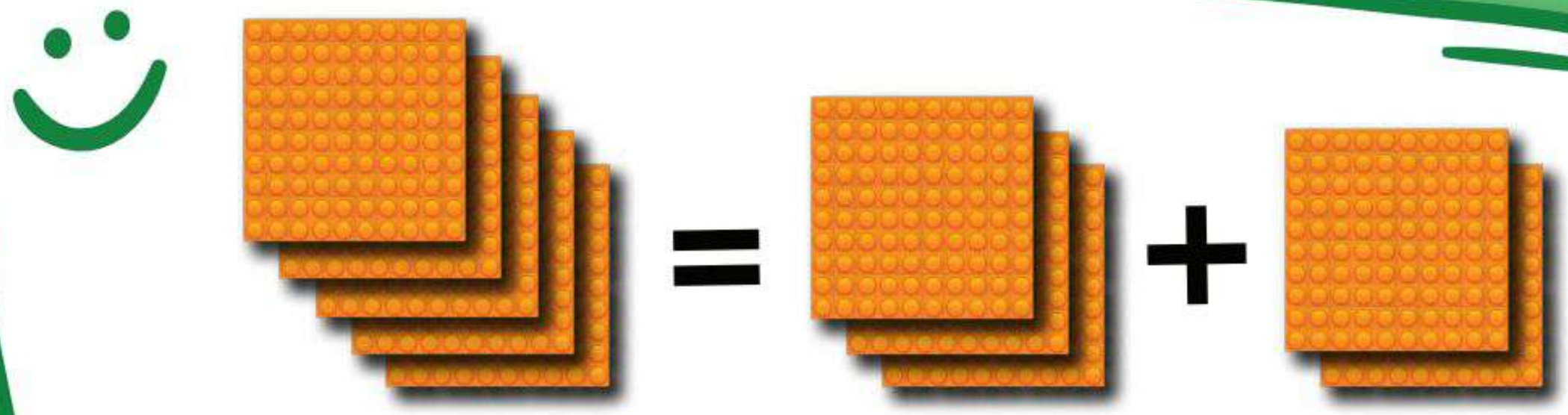

٢ مئات أضيفت إلى ٣ مئات ، يصبح المجموع ٥ مئات

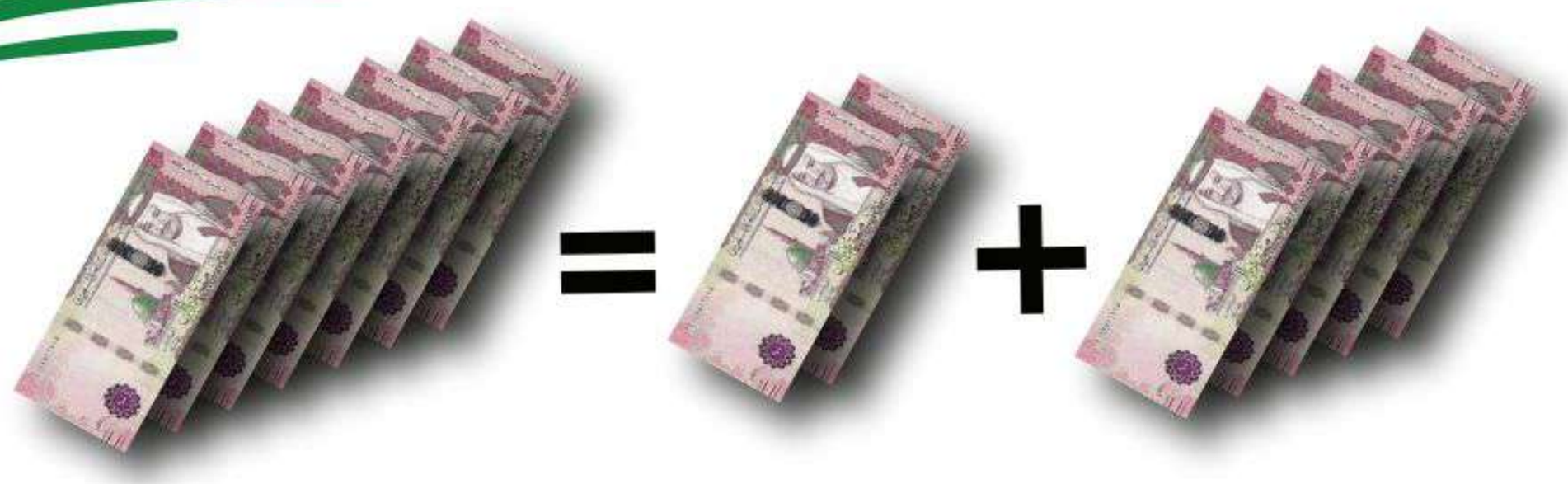

٥ مئات أضيفت إلى ٢ مئات ، يصبح المجموع ٧ مئات

أستعمل حقائق الجمع
لأجمع المئات

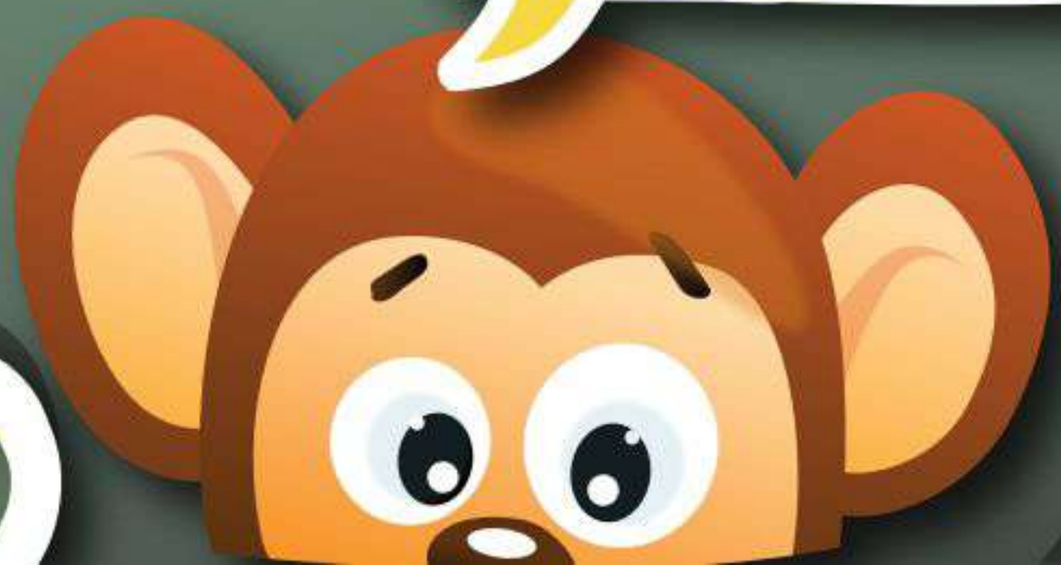

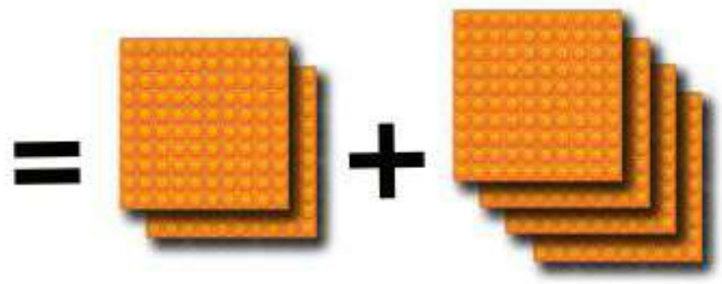

٤٠٠ + ٢٠٠ = ...

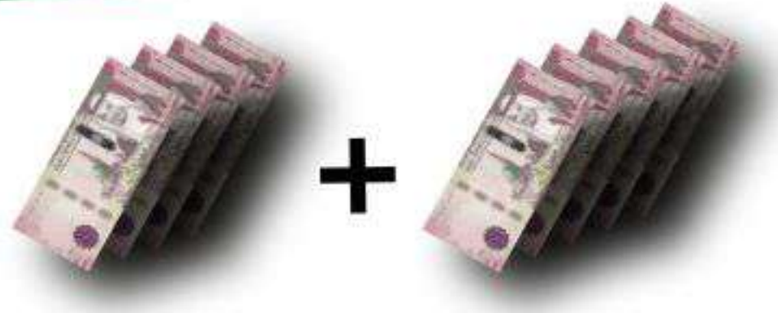

٥٠٠ + ٤٠٠ = ...

٦٠٠ + ١٠٠ = ...

٤٠٠ + ٤٠٠ = ...

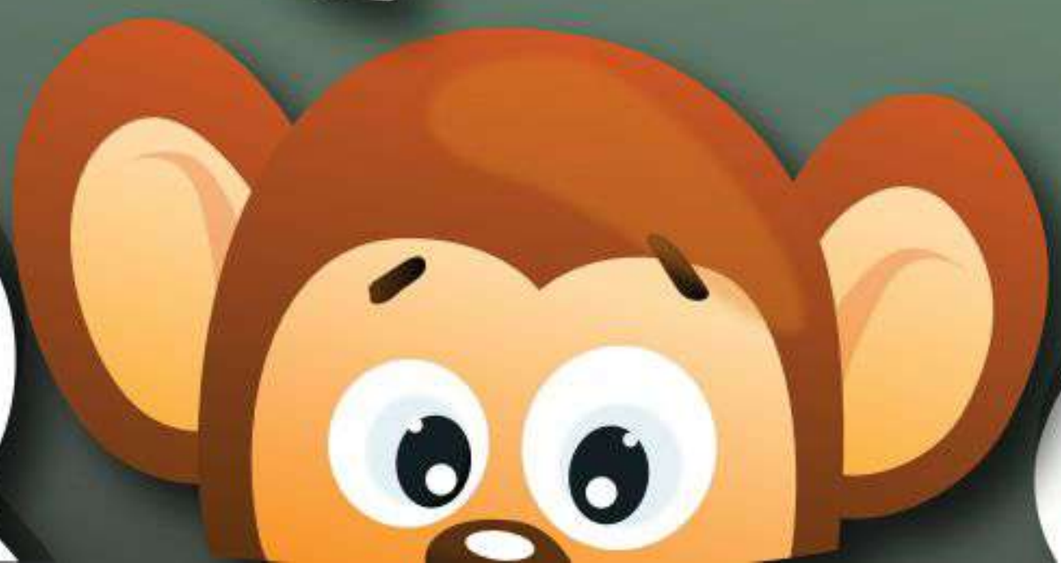

٥٠٠ + ٢٠٠

٢٠٠ + ٣٠٠

هيا نجمع المئات

الجمع بإعادة تجميع الآحاد

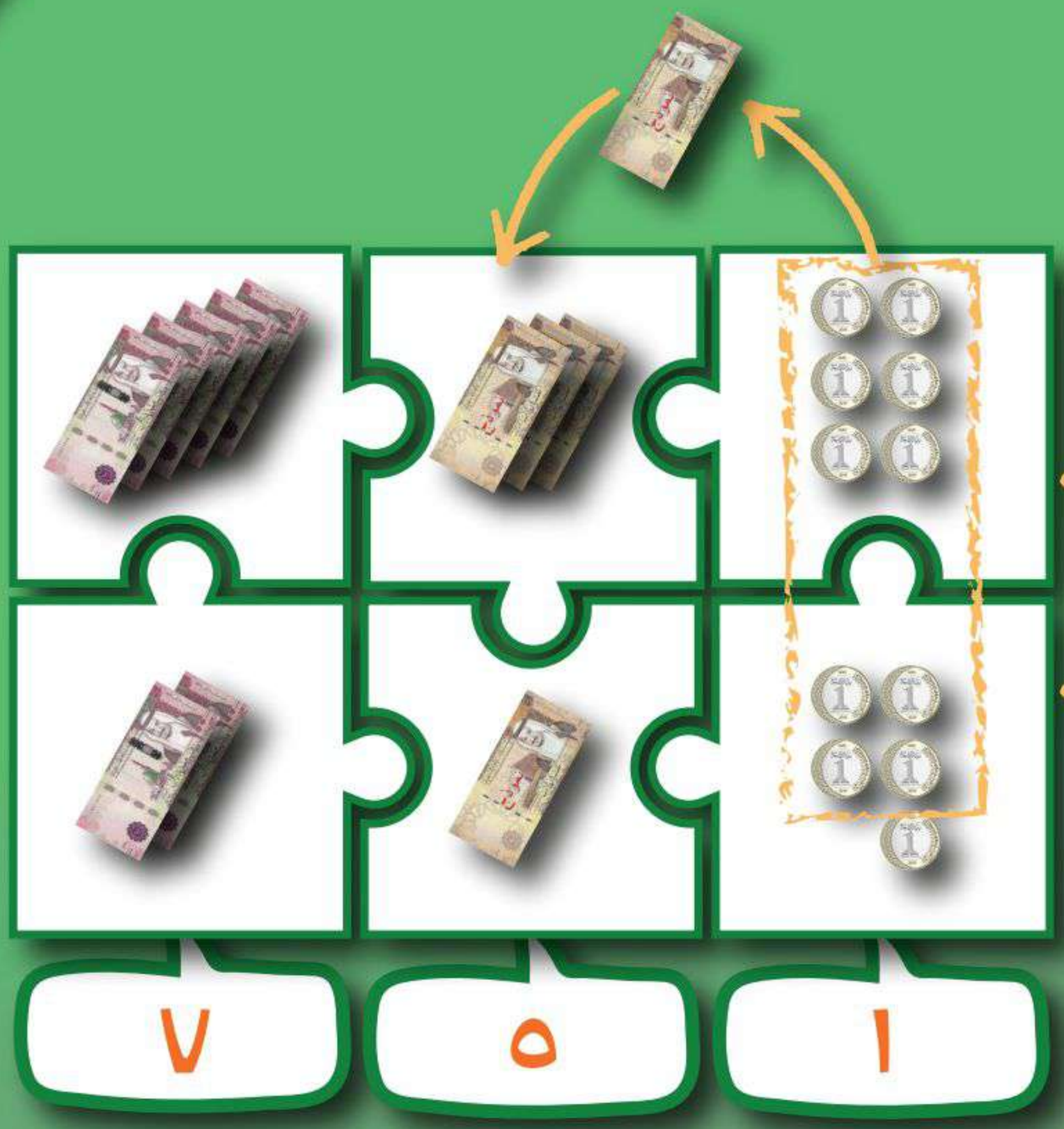

١

٥٣٦

+

٢١٥

٧٥١

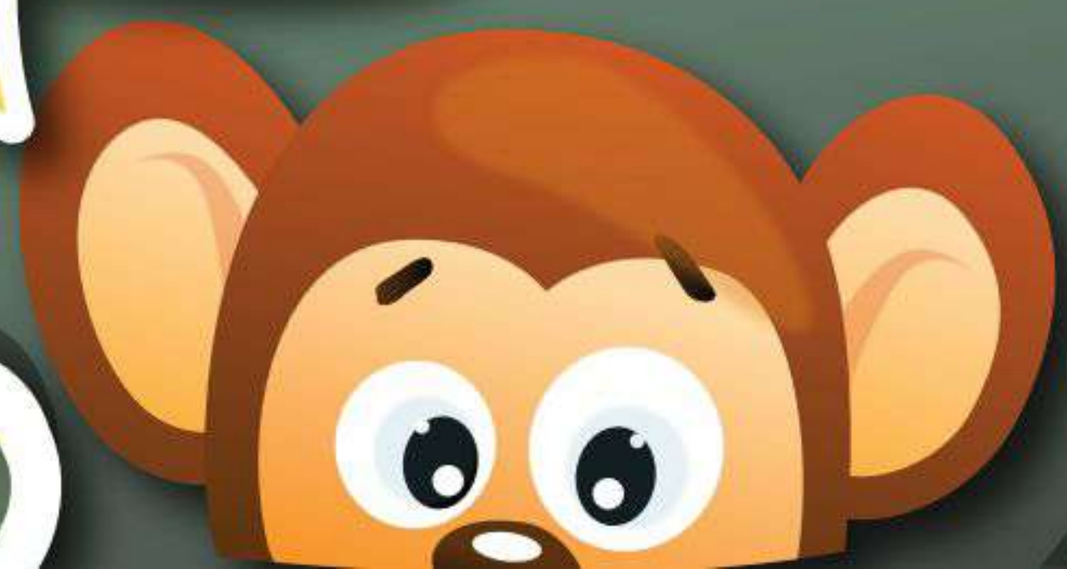

عندما يكون مجموع الآحاد ١٠ أو أكثر فإني أعيد تجميع ١٠ آحاد في صورة ١ عشرات

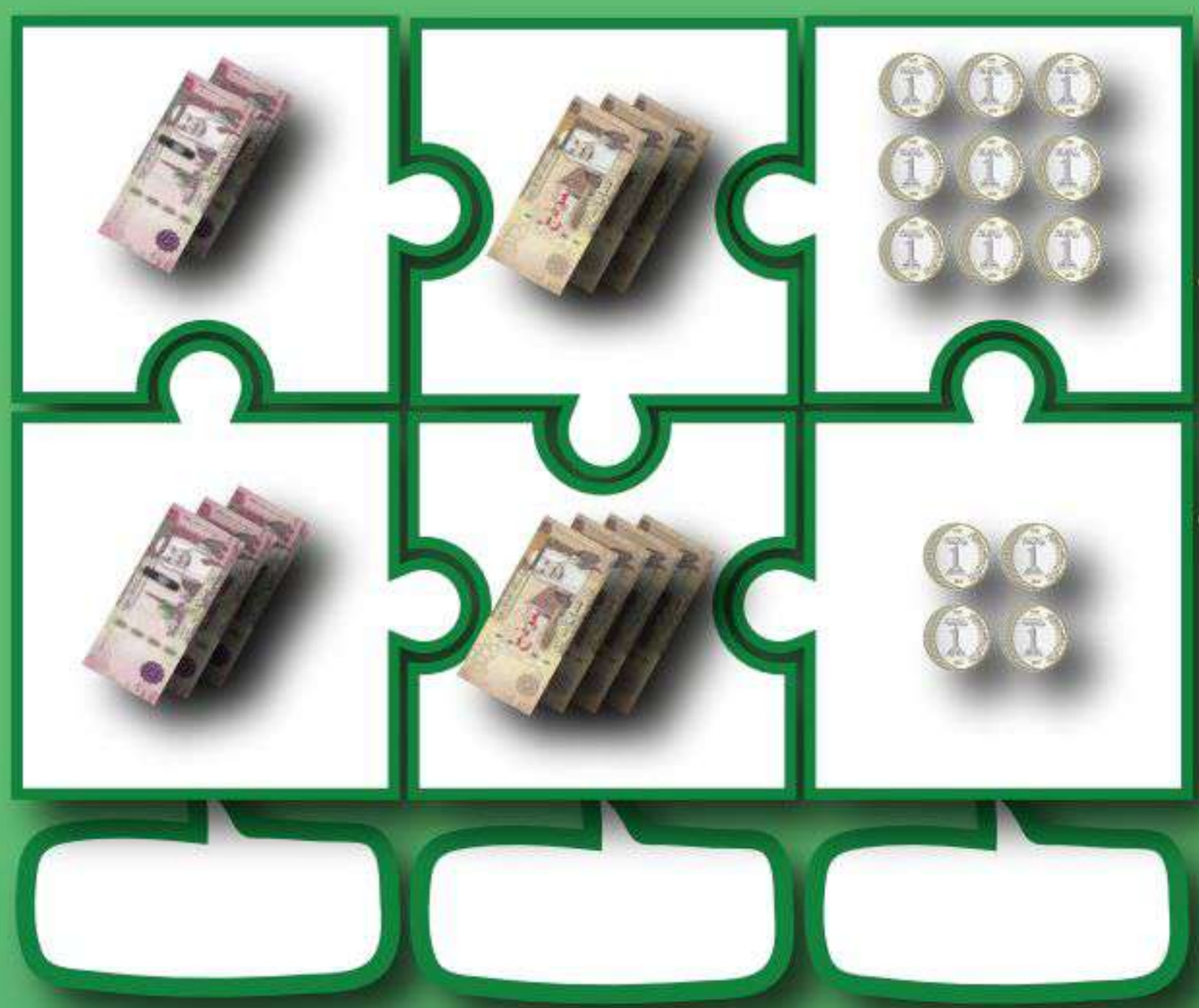

٢٣٩
+
٣٤٤

٥٢٧
+
٣٦٨

٦٧٤
+
٢١٦

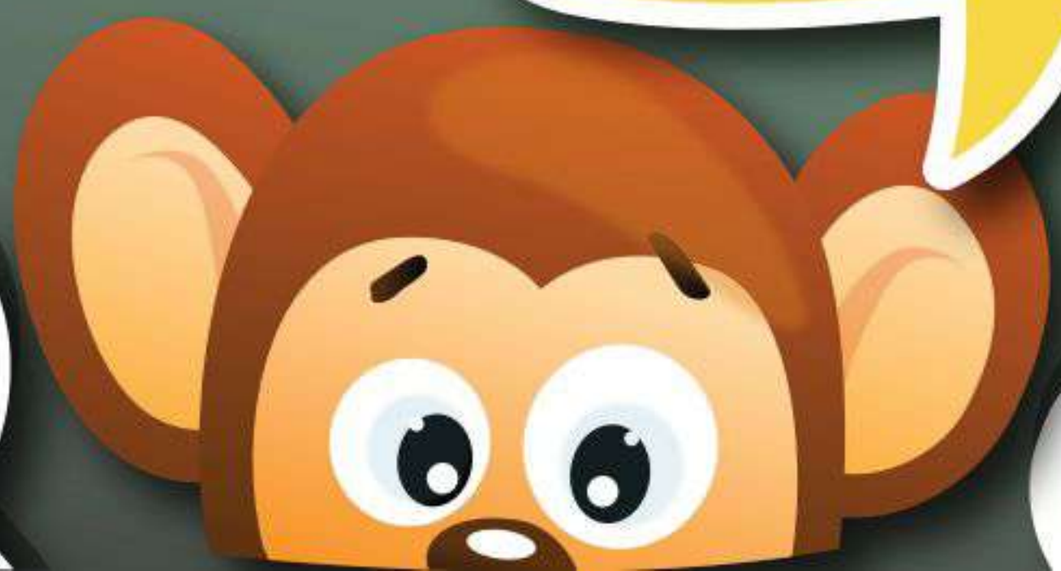

هيا نجمع بإعادة
تجميع الآحاد

الجمع بإعادة تجميع العشرات

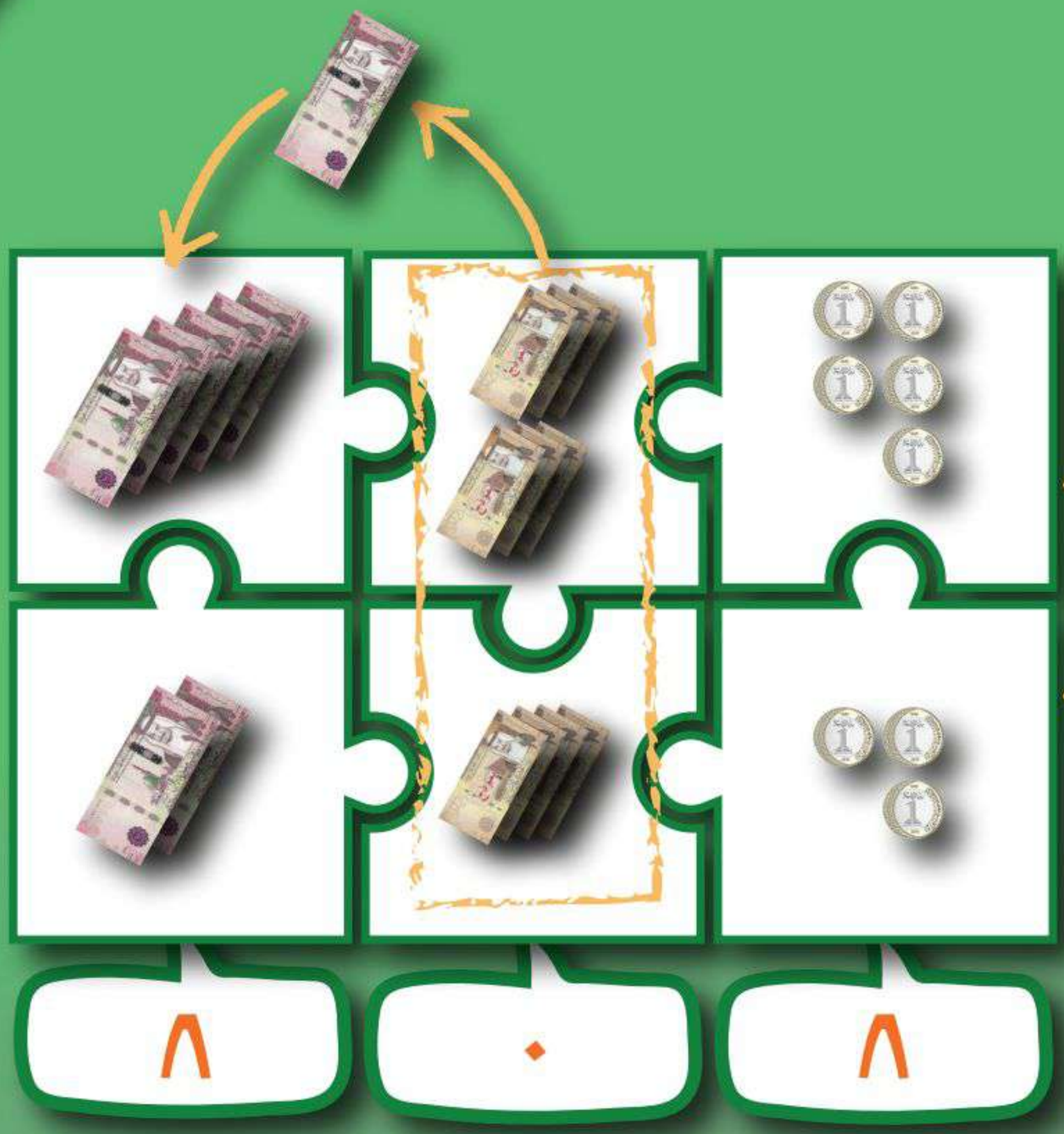

١

٥٦٥
+
٢٤٣
٨٠٨

٨ ٠ ٨

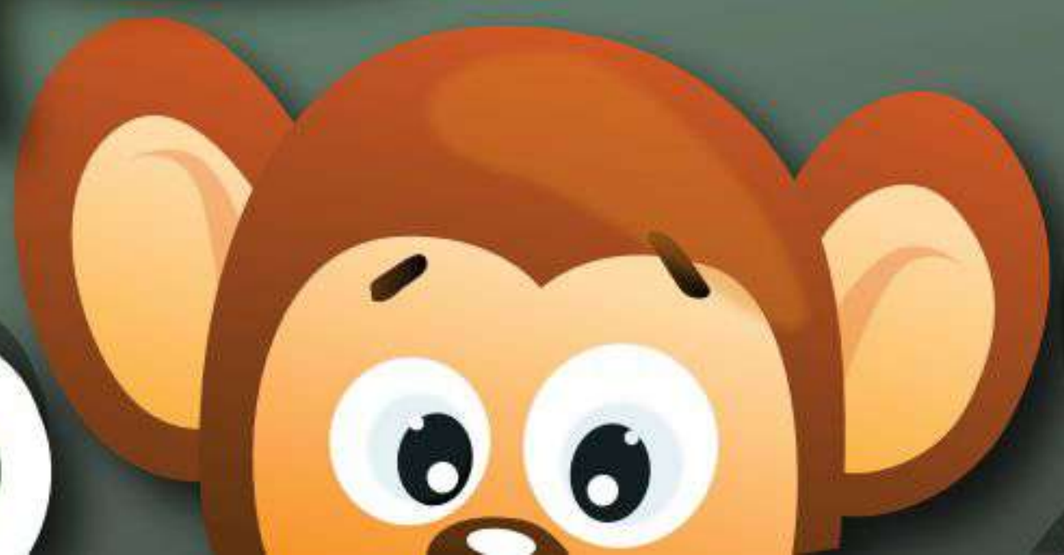

عندما يكون مجموع العشرات ١٠ أو أكثر فإني أعيد تجميع ١٠ عشرات في صورة ١ مئات

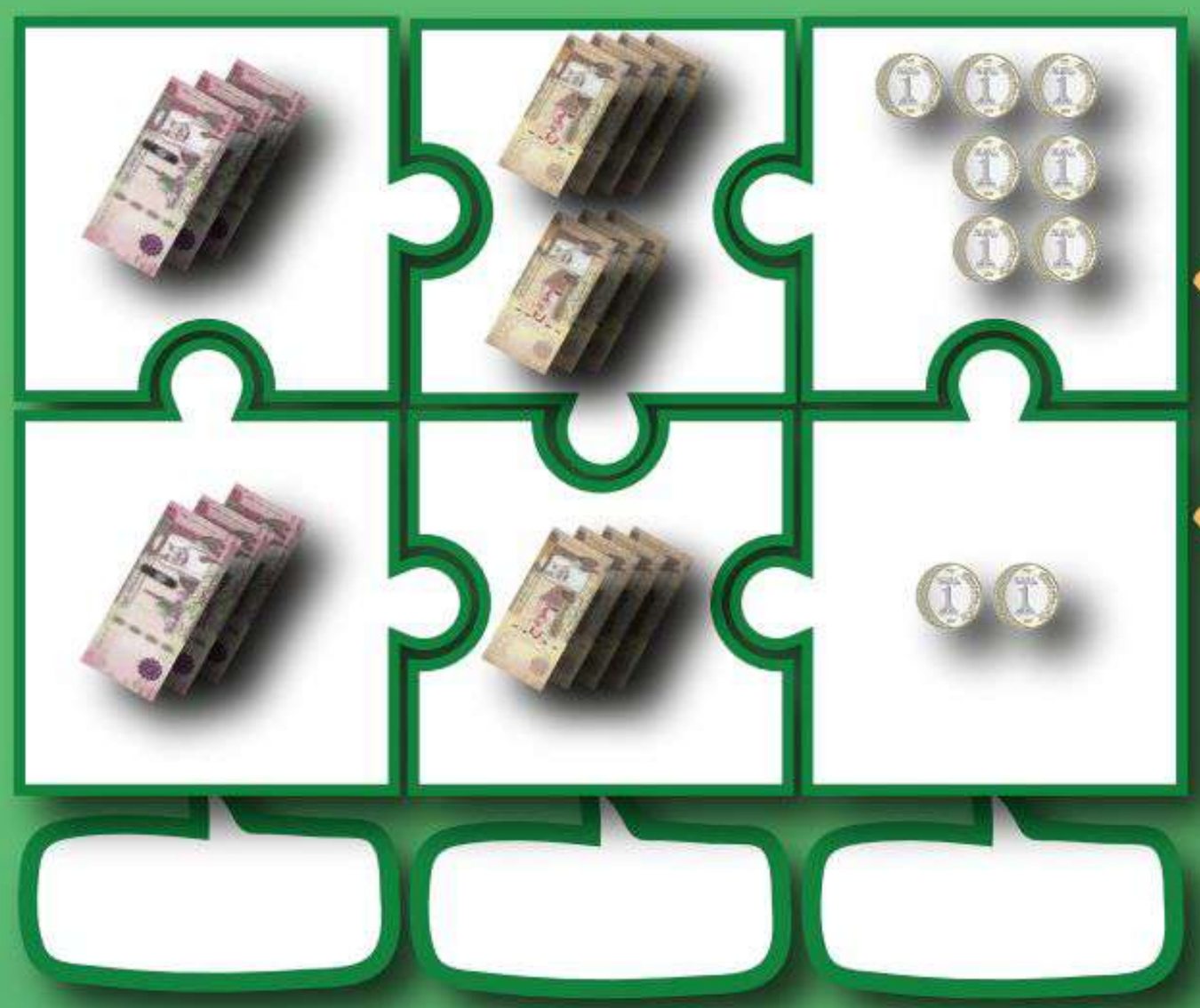

٣٧٧
+
٣٤٢

٢٨٣
+
١٧٤

٥٦٠
+
٣٦١

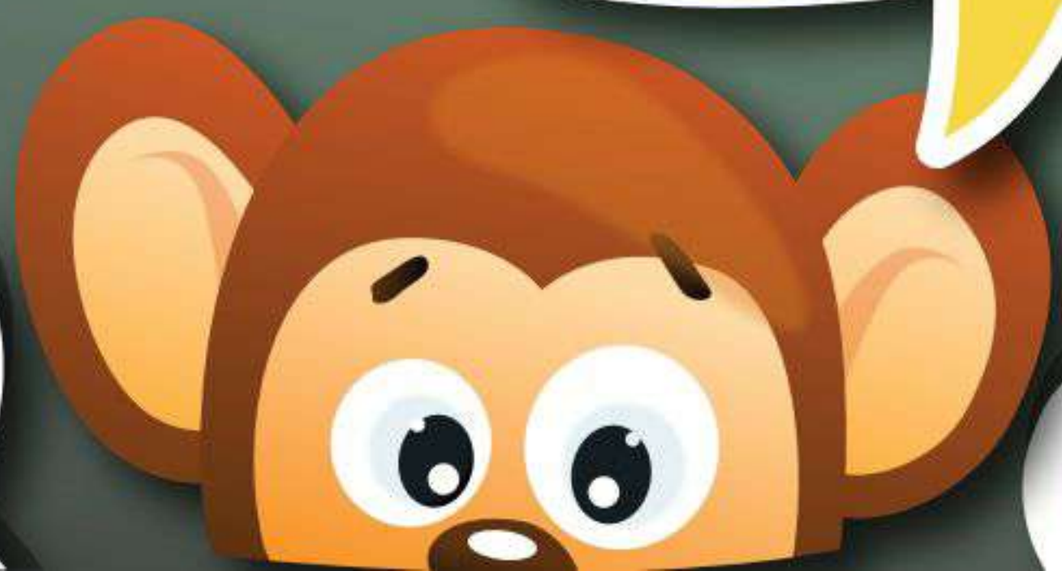

هيا نجمع بإعادة
تجميع المئات

طرح المئات

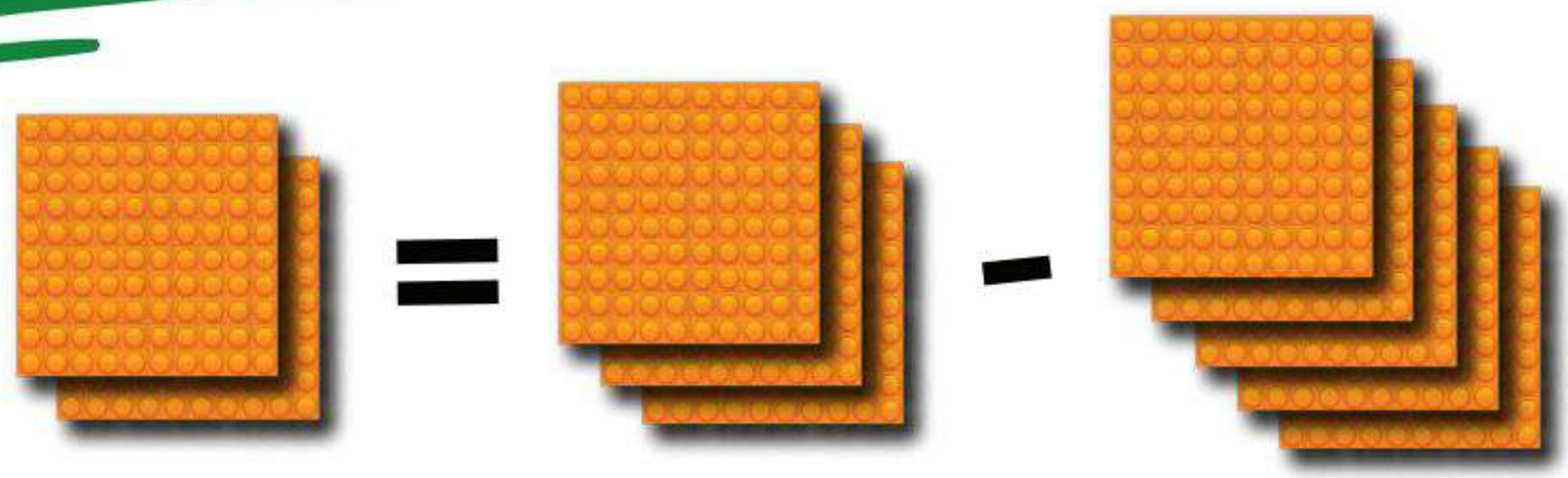

٥ مئات نقص منها ٣ مئات ، يصبح الباقي ٢ مئات

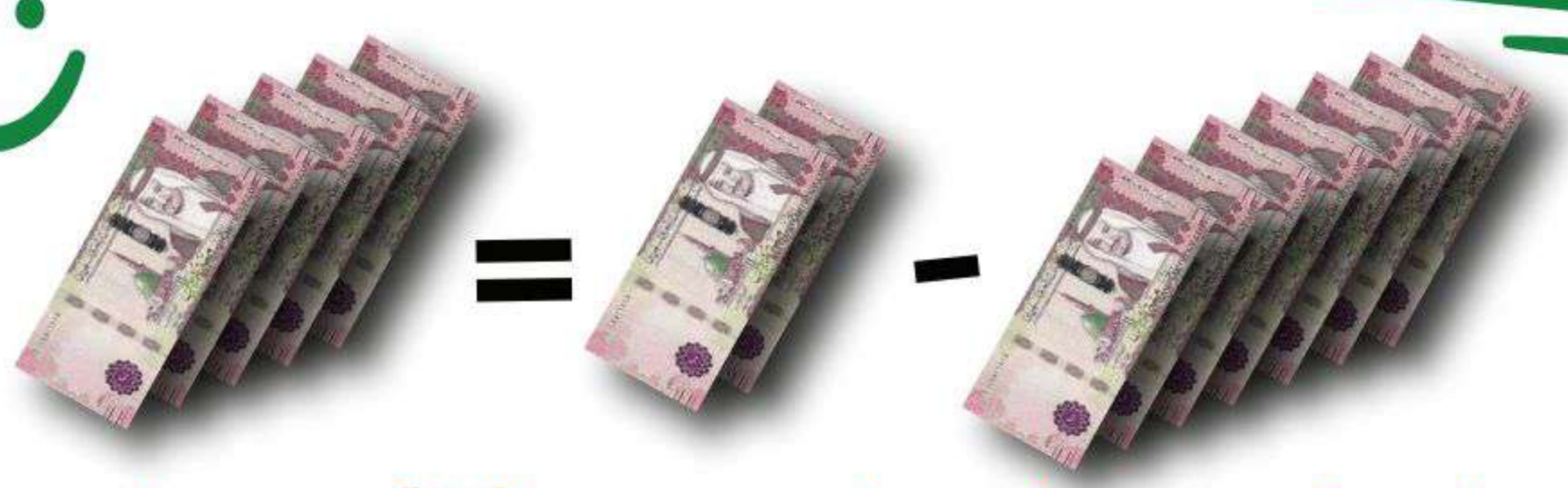

٧ مئات نقص منها ٢ مئات ، يصبح الباقي ٥ مئات

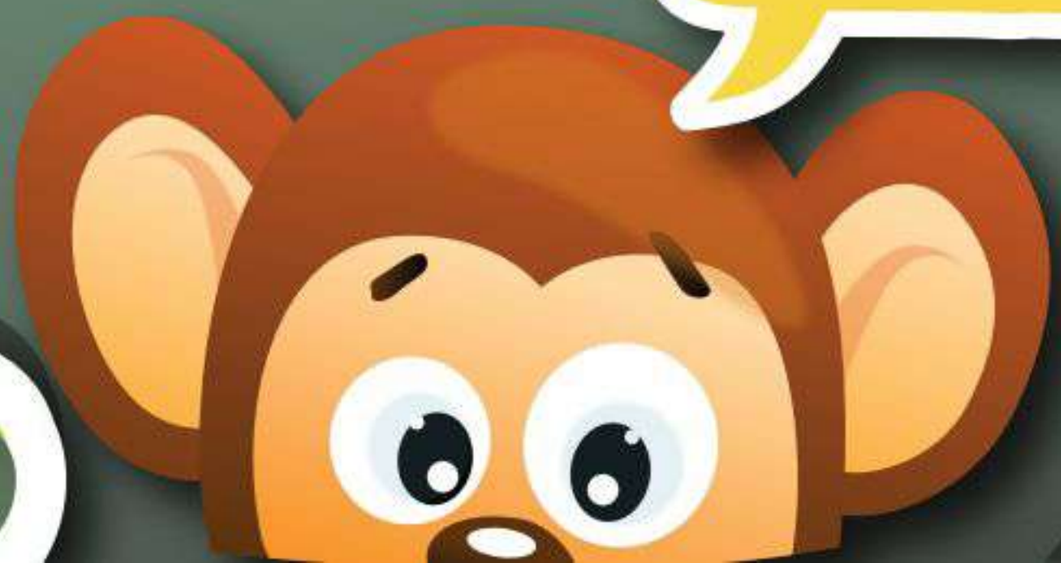

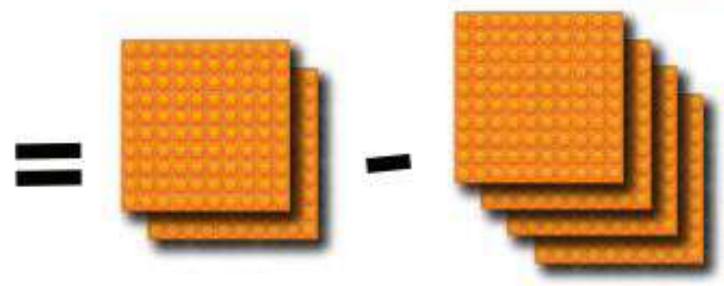

أستعمل حقائق الطرح
لأطرح المئات

٤٠٠ -

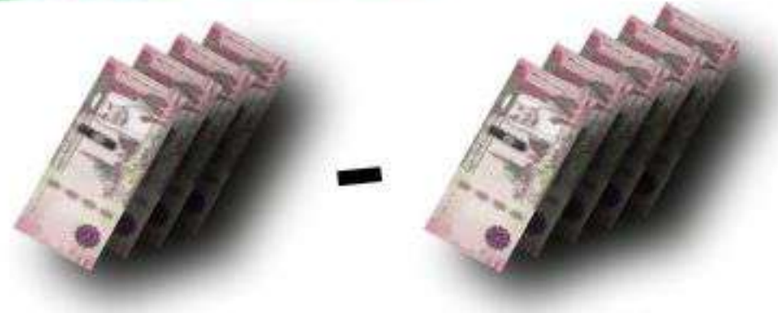

٢٠٠ = ...

٥٠٠ - ٤٠٠ = ...

٦٠٠ - ١٠٠ = ...

٤٠٠ - ٤٠٠ = ...

٧٠٠ - ٢٠٠ = ...

٥٠٠ - ٣٠٠ = ...

هيا نطرح المئات

الطرح بإعادة تجميع العشرات

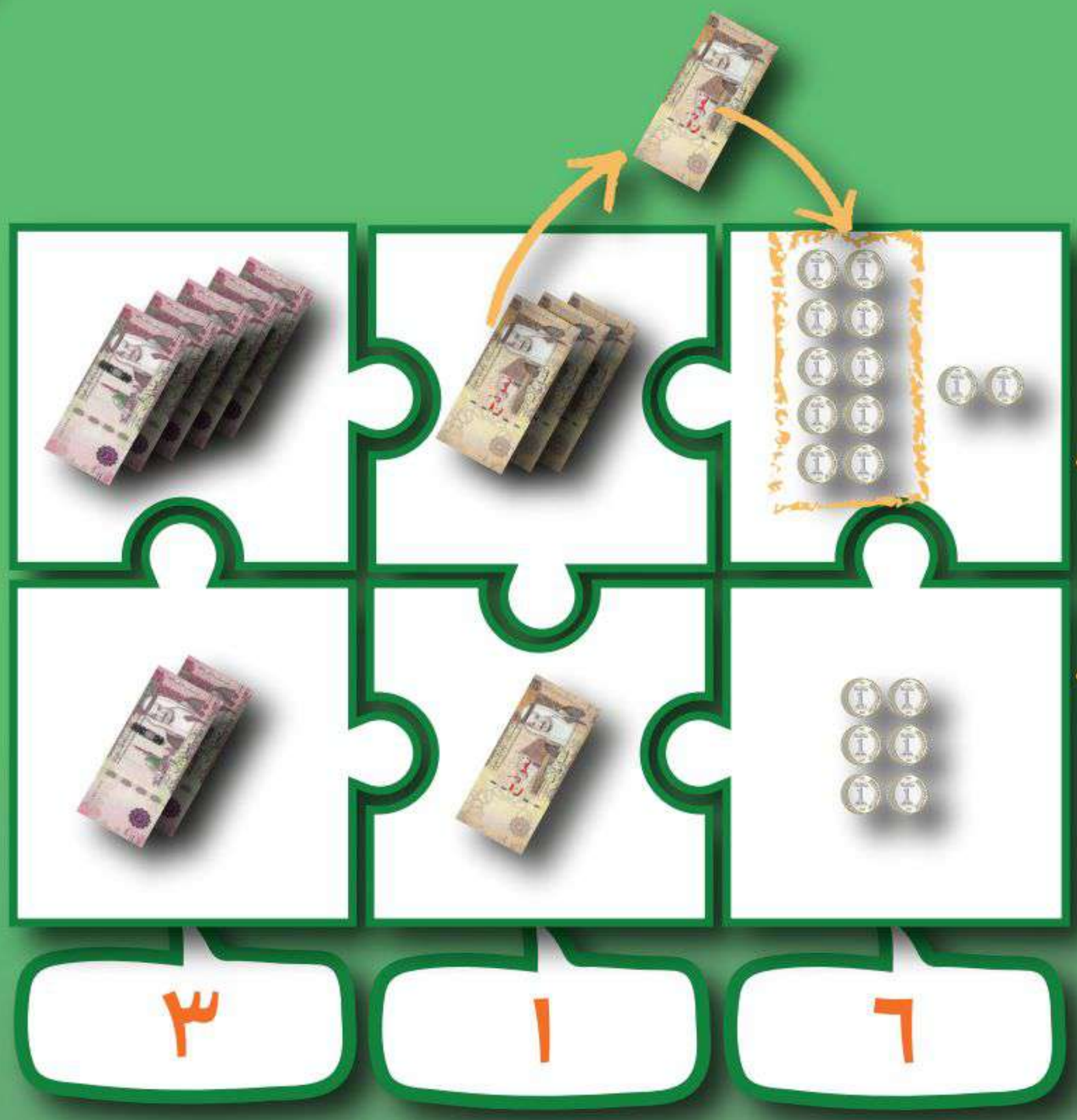

$$\begin{array}{r} ٥\cancel{٣}^{٢}\cancel{٤}^{١٢} \\ - \quad ٢١٦ \\ \hline ٣١٦ \end{array}$$

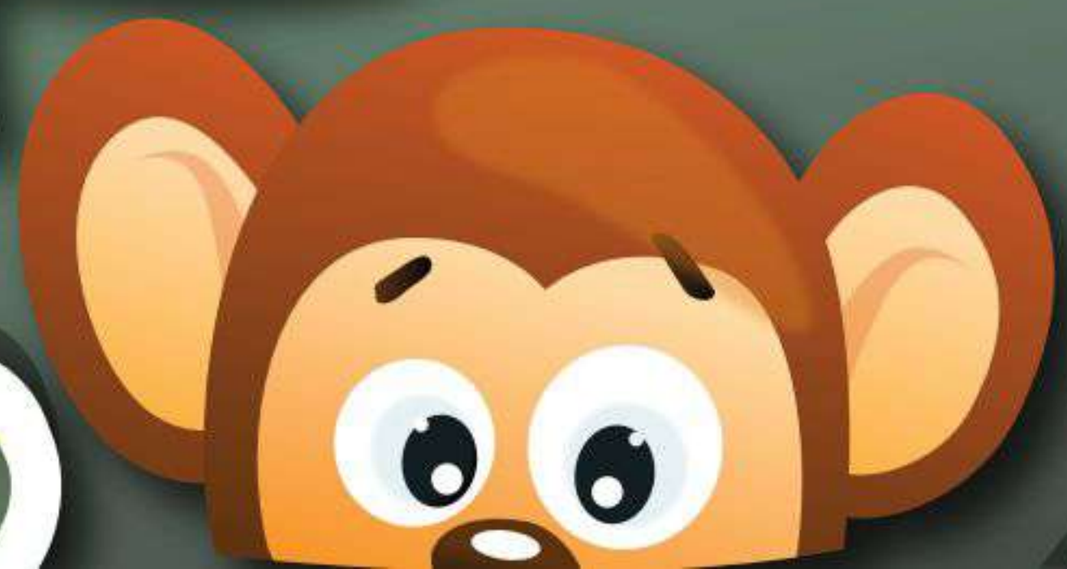

عندما يكون الآحاد في العدد الأول أقل من الآحاد في العدد الثاني فإني أعيد تجميع ١ عشرات في صورة ١٠ آحاد

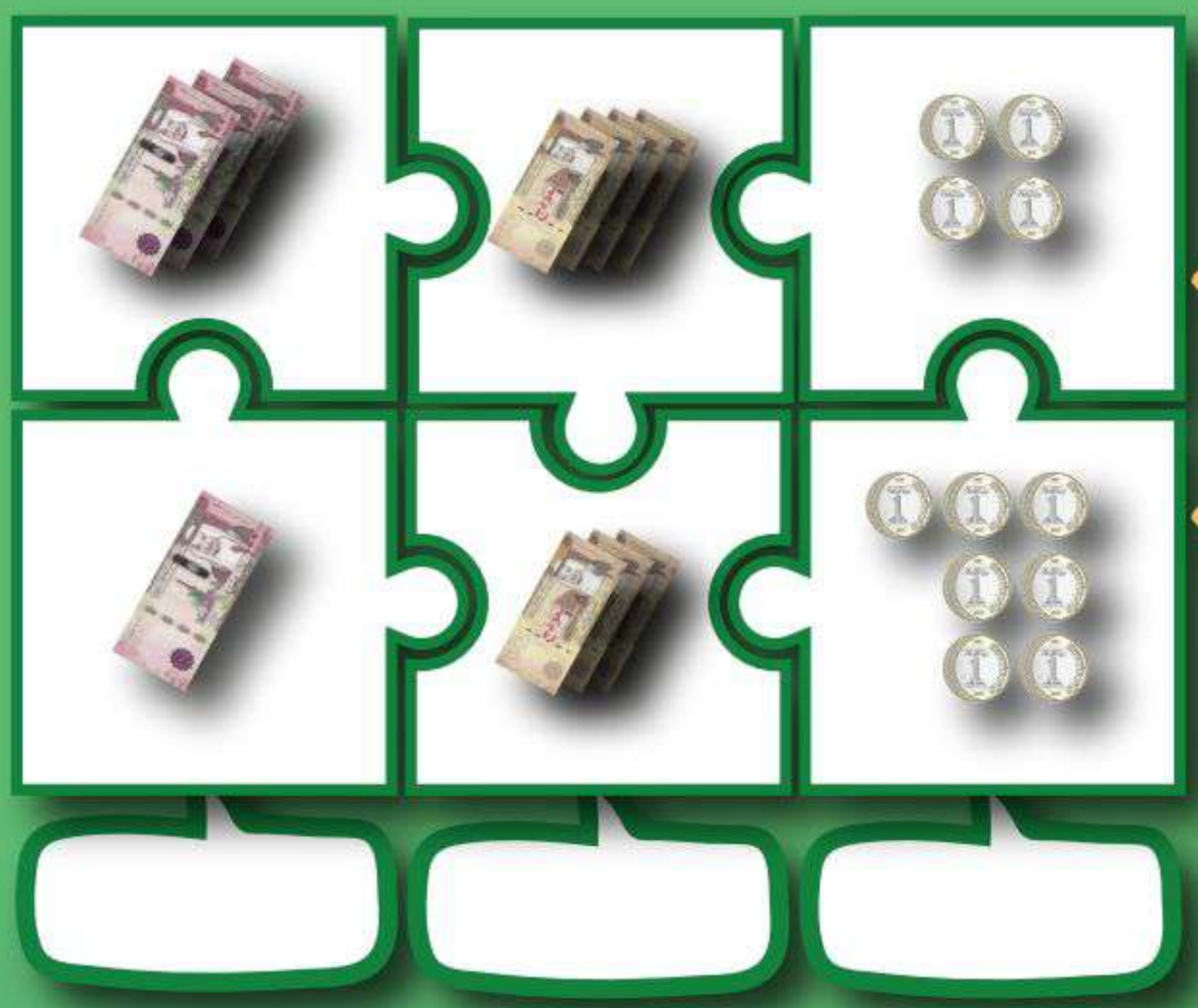

٣٤٤
-
١٣٧

٢٩٣
-
٢٥٤

٥٨٠
-
٢٣١

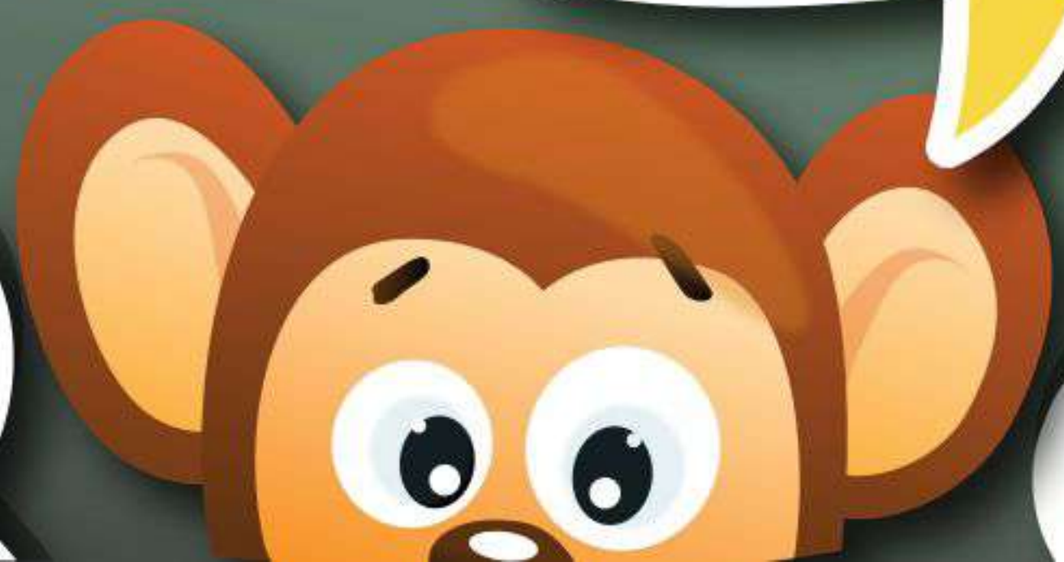

هيا نطرح بإعادة
تجميع العشرات

الطرح بإعادة تجميع المئات

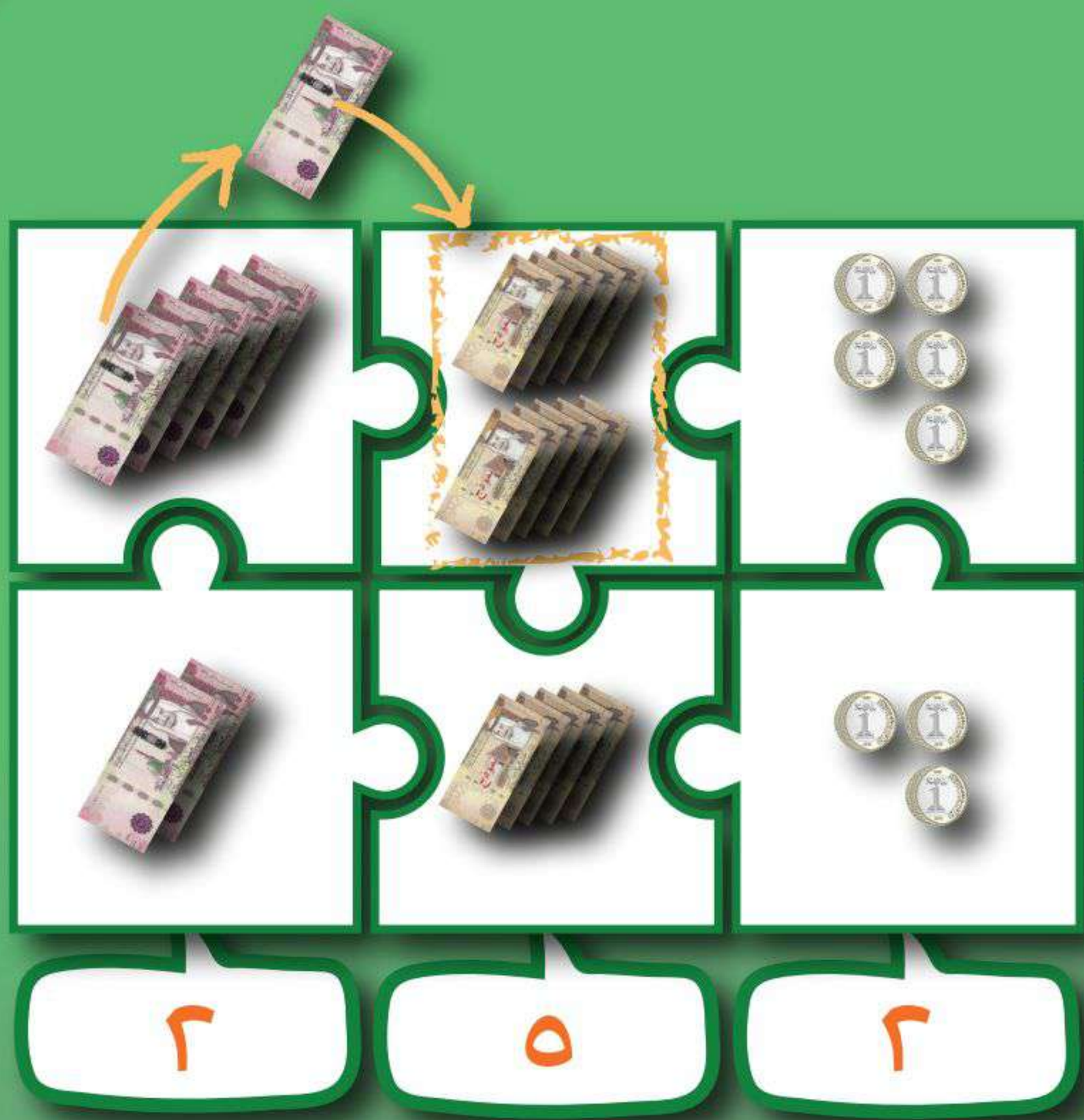

٤ ١٠
٥ ٠ ٥
− ٢٥٣
٢٥٢

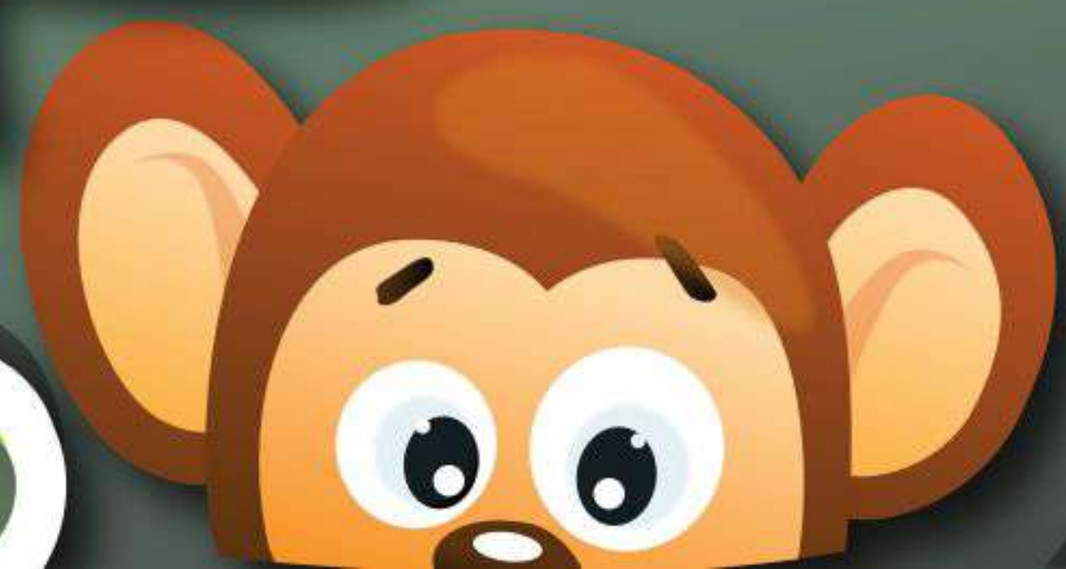

عندما يكون العشرات في العدد الأول
أقل من العشرات في العدد الثاني فإني
أعيد تجميع ١ مئات في صورة ١٠ عشرات

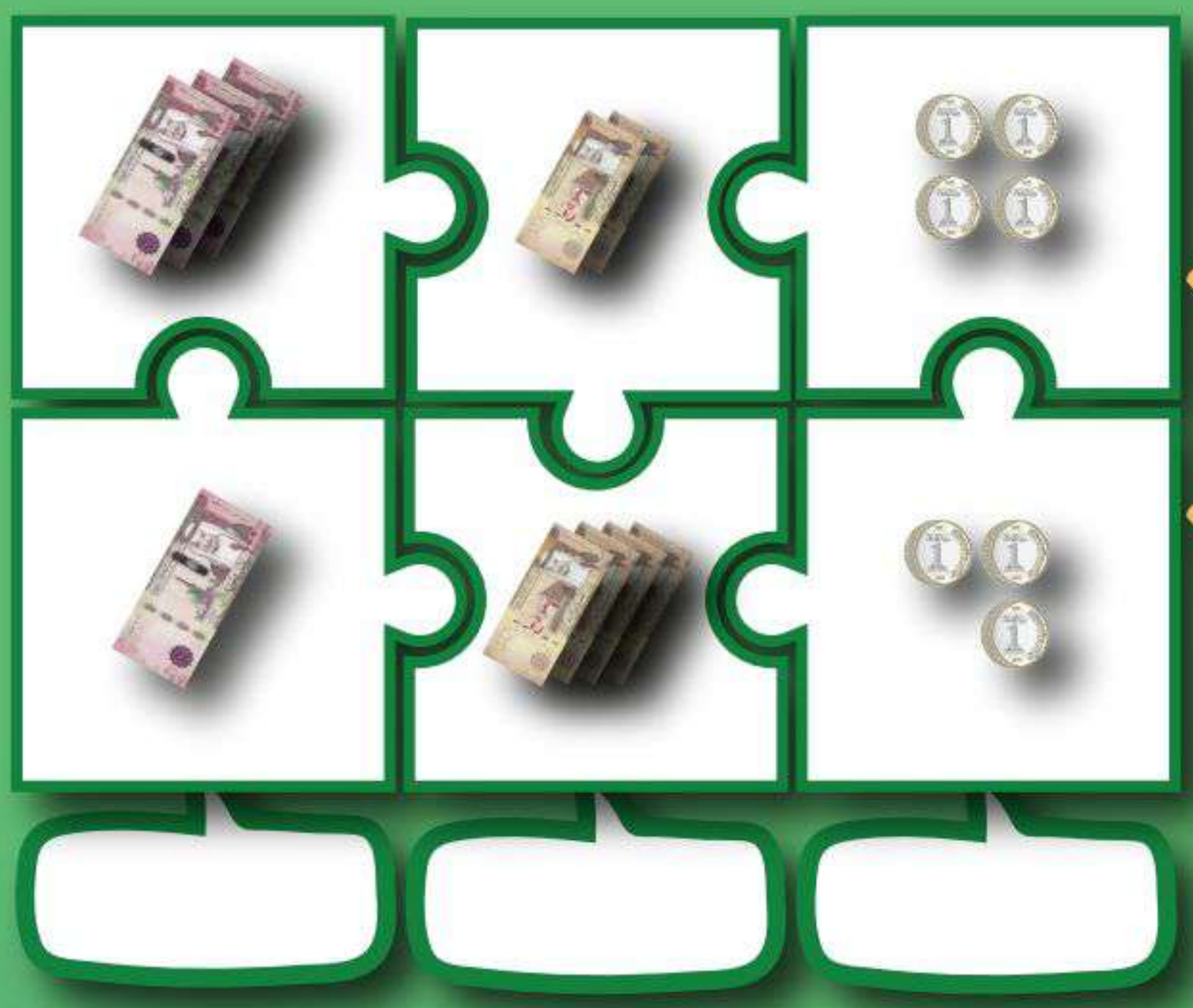

٣٢٤
-
١٤٣

٦٤٧
-
٣٨١

٢٥٩
-
١٧٦

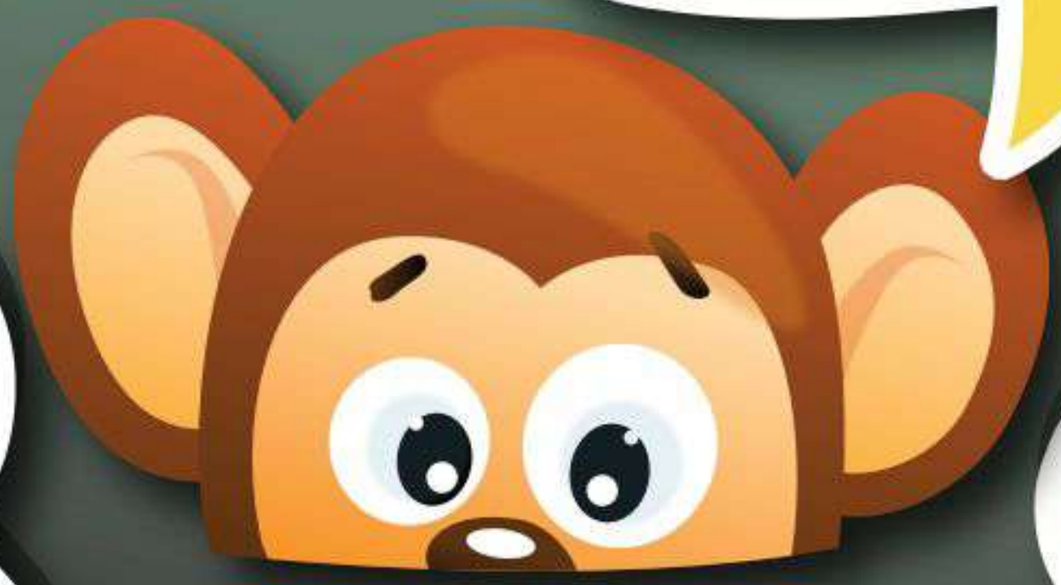

هيا نطرح بإعادة
تجميع المئات